د پوهنې وزارت

ریاضي

شپږم ټولګی

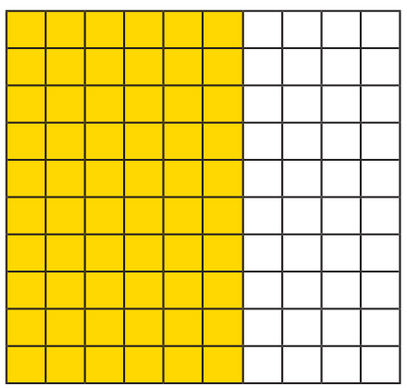

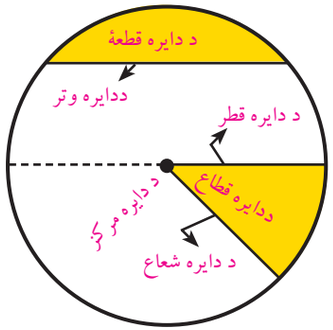

$$\frac{۳}{۵} = \frac{۶۰}{۱۰۰} = ۶۰٪$$

د چاپ کال: ۱۳۹۸ هـ. ش

ریاضي - شپږم ټولګی

۱۳۹۸

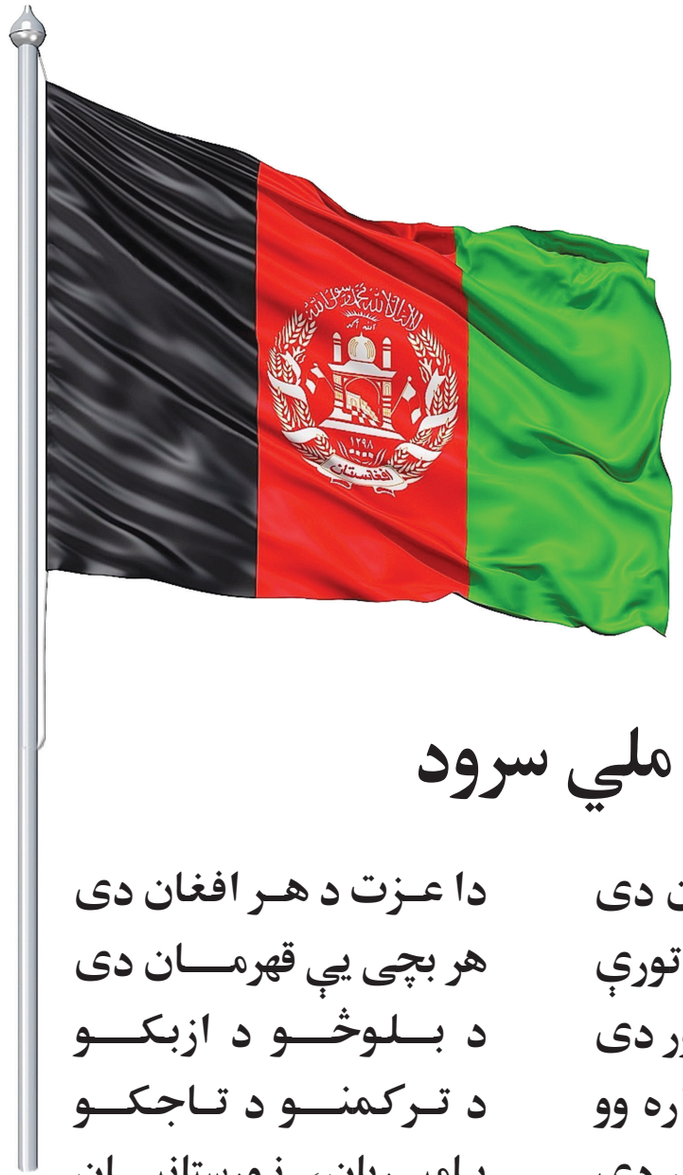

ملي سرود

دا وطن افغانستان دی
دا عزت د هر افغان دی
کور د سولې کور د تورې
هر بچی یې قهرمان دی
دا وطن د ټولو کور دی
د بلوڅو د ازبکو
د پښتون او هزاره وو
د ترکمنو د تاجکو
ورسره عرب، گوجر دي
پامیریان، نورستانیان
براهوي دي، قزلباش دي
هم ایماق، هم پشه یان
دا هېواد به تل ځلیږي
لکه لمر پر شنه آسمان
په سینه کې د آسیا به
لکه زړه وي جاویدان
نوم د حق مو دی رهبر
وایو الله اکبر وایو الله اکبر

بسم الله الرحمن الرحیم

د پوهنې وزارت

ریاضي

شپږم ټولګی

د چاپ کال: ۱۳۹۸ هـ. ش.

د کتاب ځانګړتیاوې

مضمون: ریاضي
مؤلفین: د تعلیمي نصاب د ریاضي دیپارتمنت د درسي کتابونو مؤلفین
اډیټ کوونکي: د پښتو ژبې د اډیټ دیپارتمنت غړي
ټولګی: شپږم
د متن ژبه: پښتو
انکشاف ورکوونکی: د تعلیمي نصاب د پراختیا او درسي کتابونو د تألیف لوی ریاست
خپروونکی: د پوهنې وزارت د اړیکو او عامه پوهاوي ریاست
د چاپ کال: ۱۳۹۸ هجري شمسي
د چاپ ځای: کابل
چاپخونه:
برېښنالیک پته: curriculum@moe.gov.af

د درسي کتابونو د چاپ، وېش او پلورلو حق د افغانستان اسلامي جمهوریت د پوهنې وزارت سره محفوظ دی. په بازار کې یې پلورل او پېرودل منع دي. له سرغړوونکو سره قانوني چلندکیږي.

د پوهنې د وزیر پیغام

اقرأ باسم ربک

د لوی او ښښونکي خدای ﷻ شکر په ځای کوو، چې موږ ته یې ژوند رابښلی، او د لوست او لیک له نعمت څخه یې برخمن کړي یو، او د الله تعالی پر وروستي پیغمبر محمد مصطفی ﷺ چې الهي لومړنی پیغام ورته (لوستل) و، درود وایو.

څرنګه چې ټولو ته ښکاره ده ۱۳۹۷ هجري لمریز کال د پوهنې د کال په نامه ونومول شو، له دې امله به د ګران هېواد ښوونیز نظام، د ژورو بدلونونو شاهد وي. ښوونکی، زده‌کوونکی، کتاب، ښوونځی، اداره او د والدینو شوراګانې د هېواد د پوهنیز نظام شپږګوني بنسټیز عناصر بلل کیږي، چې د هېواد د ښوونې او روزنې په پراختیا او پرمختیا کې مهم رول لري. په داسې مهم وخت کې د افغانستان د پوهنې وزارت د مشرتابه مقام، د هېواد په ښوونیز نظام کې د ودې او پراختیا په لور بنسټیزو بدلونونو ته ژمن دی.

له همدې امله د ښوونیز نصاب اصلاح او پراختیا، د پوهنې وزارت له مهمو لومړیتوبونو څخه دي. همدارنګه په ښوونځیو، مدرسو او ټولو دولتي او خصوصي ښوونیزو تأسیساتو کې، د درسي کتابونو محتوا، کیفیت او توزیع ته پاملرنه د پوهنې وزارت د چارو په سر کې ځای لري. موږ په دې باور یو، چې د باکیفیته درسي کتابونو له شتون پرته، د ښوونې او روزنې اساسي اهدافو ته رسېدلی نشو.

پورتنیو موخو ته د رسېدو او د اغېزناک ښوونیز نظام د رامنځته کولو لپاره، د راتلونکي نسل د روزونکو په توګه، د هېواد له ټولو زړه سواندو ښوونکو، استادانو او مسلکي مدیرانو څخه په درناوي هیله کوم، چې د هېواد بچیانو ته دې د درسي کتابونو په تدریس، او د محتوا په لېږدولو کې، هیڅ ډول هڅه او هاند ونه سپموي، او د یوه فعال او په دیني، ملي او انتقادي تفکر سمبال نسل په روزنه کې، زیار او کوښښ وکړي.

هره ورځ د ژمنې په نوي کولو او د مسؤولیت په درک سره، په دې نیت لوست پیل کړي، چې د نن ورځې ګران زده‌کوونکي به سبا د یوه پرمختللي افغانستان معماران، او د ټولنې متمدن او ګټور اوسېدونکي وي.

همدا راز له خوږو زده کوونکو څخه، چې د هېواد ارزښتناکه پانګه ده، غوښتنه لرم، څو له هر فرصت څخه ګټه پورته کړي، او د زده کړې په پروسه کې د ځیرکو او فعالو ګډونوالو په توګه، او ښوونکو ته په درناوي سره، له تدریس څخه ښه او اغېزناکه استفاده وکړي.

په پای کې د ښوونې او روزنې له ټولو پوهانو او د ښوونیز نصاب له مسلکي همکارانو څخه، چې د دې کتاب په لیکلو او چمتو کولو کې یې نه ستړې کېدونکې هلې ځلې کړې دي، مننه کوم، او د لوی خدای ﷻ له دربار څخه دوی ته په دې سپېڅلې او انسان جوړوونکې هڅې کې بریا غواړم.

د معیاري او پرمختللي ښوونیز نظام او د داسې ودان افغانستان په هیله چې وګړي یې خپلواک، پوه او سوکاله وي.

د پوهنې وزیر

دکتور محمد میرویس بلخي

فهرست

سرلیکونه	مخونه
رومي رقمونه	۱
لومړی څپرکی: د عددونو تجزیه په لومړنیو ضربي عواملو باندې	۳
د تقسیم قابلیتونه	۳
اولیه او غیر اولیه (مرکب) عددونه	۱۶
ضربي اجزاوې او تجزیه	۱۸
په اولیه عددونو باندې د یوه عدد دتجزیه	۲۳
طاقت او توان	۲۸
دویم څپرکی: عام او اعشاري کسرونه	۳۳
عام کسر	۳۳
د کسرونو هم مخرج کول	۳۵
د کسرونو پرتله کول	۳۹
د عام کسر جمع او تفریق	۴۲
د عام کسر ضرب او تقسیم	۴۶
کسرالکسر	۵۰
د کسرالکسر جمع او تفریق	۵۰
الف: د کسرالکسر جمع	۵۰
ب: د کسرالکسر تفریق	۵۴
د کسرالکسر ضرب او تقسیم	۵۷
الف: د کسرالکسر ضرب	۵۷

سرلیکونه	مخونه
ب: د کسرالکسر تقسیم	۶۱
اعشاري کسر	۶۵
د اعشاري کسرونو پرتله کول	۷۰
د اعشاري کسر جمع او تفریق	۷۳
د اعشاري کسر ضرب	۷۸
د اعشاري کسر ضرب یا اعشاري عددونو ضرب په ۱۰، ۱۰۰، ۱۰۰۰... عددونو کې	۸۲
د اعشاري کسر تقسیم.	۸۷
په ۱۰، ۱۰۰، ۱۰۰۰ او نور باندې د اعشاري کسر تقسیم	۹۱
په یو بل باندې د کسرونو بدلول	۹۶
د عام کسر بدلول په اعشاري کسر باندې	۹۶
د اعشاري کسر بدلول په عام کسر باندې	۱۰۲
اعشاري متوالي کسرونه	۱۰۴
د متوالی اعشاری کسرونو بدلول په عام کسر باندې	۱۰۷
دریم څپرکی:نسبت، تناسب او فیصد	۱۰۹
نسبت	۱۰۹
معکوس نسبتونه	۱۱۲
تناسب	۱۱۸
مستقیم او معکوس تناسب	۱۲۲
فیصد	۱۲۹
څلورم څپرکی: په متریک سیستم کې د اندازه کولو واحدونه (د اوږوالي واحد)	۱۳۷
د کتلې واحد	۱۴۲

سرلیکونه	مخونه
د وخت یا زمان واحد	۱۴۶
د سطحې واحد	۱۴۸
د حجم واحد	۱۵۰
د مایعاتو د مقیاس واحد	۱۵۲
پنځم څپرکی: هندسي مبحث	۱۵۵
د هندسي وسایل او سامان	۱۵۵
د خط وضیعت (حالت)	۱۶۰
موازي خطونه	۱۶۳
متقاطع خطونه	۱۶۵
مثلث	۱۶۶
د مستطیل مساحت	۱۶۸
د مربع مساحت	۱۷۰
د مثلث مساحت	۱۷۲
معین یا لوزي	۱۷۴
شبه معین	۱۷۷
ذوزنقه	۱۷۹
منحرف	۱۸۱
دایره	۱۸۳
د دایرې د محیط او قطر ترمنځ نسبت	۱۸۶
جسمونه	۱۹۱
منشور	۱۹۵

سرلیکونه	مخونه
هرم	۱۹۶
مخروط	۱۹۷
کره	۱۹۸
شپږم څپرکی:هندسي ترسیمونه، د پرکار پر واسطه د یوې زاویې نیمایي کول	۲۰۱
د نقالې په واسطې د یوې زاویې نیمایي کول	۲۰۲
د یو قطعه خط په یوه ټاکلي نقطه باندې د عمود خط رسمول	۲۰۴
د قطعه خط د له یوې باندنی نقطې څخه پر قطعه خط د یو عمود رسمول	۲۰۵
د یوه قطعه خط د عمودي ناصف رسمول	۲۰۶
له یوې راکړل شوي زاویې سره د یوې مساوي زاویې د رسمولو طریقه	۲۰۷
د موازي خطونو د رسمولو طریقه	۲۰۹
د هغه مثلث رسمول چې درې ضلعې یې معلومې وي	۲۱۱
د یوه مثلث رسمول چې دوه زاویې او یوه د منځ ضلعه یې معلومه وي	۲۱۳
د قایم الزاویه مثلث رسمول چې وتر او یوه قایمه ضلعه یې معلومه وي	۲۱۴
پوښتنې	۲۱۶

رومي رقمونه

- آیا له لاندې رقمونو سره بلدتیا لرئ؟
- د غه رقمونه په څه نوم یادیږي؟

I	II	III	IV	V	VI	VII	VIII
۱	۲	۳	۴	۵	٦	۷	۸
IX	X	XI	XII	XIII	XIV	XV	XVI
۹	۱۰	۱۱	۱۲	۱۳	۱۴	۱۵	۱٦
XVII	XVIII	XIX	XX				
۱۷	۱۸	۱۹	۲۰				

پخوانیو رومیانو د عددونو د لیکلو لپاره د رومي رقمونو څخه کار اخیسته چې د ځینو نښو څخه ترکیب شوي وو. تراوسه پورې د کتابونود څېرکیو او د ځینو ساعتو نو پرمخ د رومي رقمونو ښودلو او نورو موادو کې کارول کېږي.

د رومي عددونو شکلونه له یو څخه تر شلو پورې په پورته ډول لیکل کېږي.

د رومي رقمونو په لیکلو کې درې لاندې قوانین په نظر کې نیول کېږي:

۱- هررقم چې دبل رقم ښی خواته لیکل کېږي له هغه سره جمع کېږي.

مثال: ۵ + ۱ = ۶ = VI , ۱۰ + ۱ = ۱۱ = XI

۲- هر رقم چې د بل رقم کینې خواته لیکل کېږي له هغه څخه کمېږي.

مثال: ۵ − ۱ = ۴ =IV , ۱۰ − ۱ = ۹ = IX

۳- په رومي رقمونو کې د درې مشابه رقمونو څخه زیات څنګ په څنګ نه لیکل کېږي. مثال: ۲ =II , ۳ = III , ۲۰ = XX

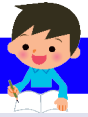

فعالیت

لاندي رومي عددونه ولولئ او د هر عدد مساوي ولیکئ؟

XII, XIV, XI, XVI, VIII

XVII, XX, IV, III, VII, X

I, II, XV, VI, XVIII

پوښتنه

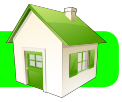

لاندې عددونه په رومي شکل ولیکئ.

۲ ، ۴ ، ۶ ، ۸ ، ۵ ، ۷ ، ۹ ، ۱۱ ، ۱۳ ، ۱۵ ، ۱۷ ، ۱۴ ، ۱۸ ، ۱۶ ، ۱۲

کورنۍ دنده:

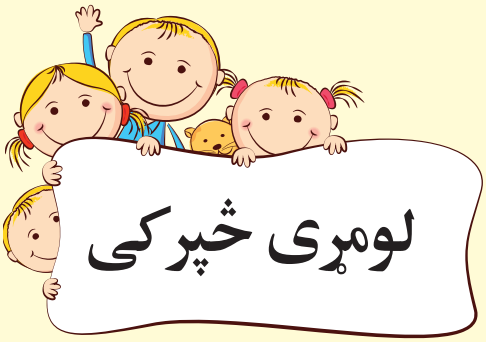

زده کوونکي دې درې یو رقمې عددونه او څلور دوه رقمي عددونه په رومي ارقامو ولیکي اوله ځانه سره دې راوړي.

په لومړنیو ضربي عواملو باندې د اعدادو تجزیه

د تقسیم قابلیتونه (وړتیاوې)

- د هغو یو رقمي عددونو نومونه واخلئ چې د هغو یویز رقم جفت وي.
- د هغو عددونو نومونه واخلئ چې د هغو یویز رقم صفر وي.

۱. پر (۲) د تقسیم قابلیتونه

هرعدد چې د مرتبو د یویز رقم یې صفر یا جفت وي پر (۲) باندې پوره د وېش قابلیت لري. لکه: ۲، ۴، ۶، ۸، ۱۰، ۱۶، ۲۰، ۴۶۰ جفت عددونه دي نو هر عدد چې د هغه د مرتبو د یویز په رقم کې پورته رقمونه یا صفر لیکل شوي وي هغه عددونه پر (۲) د تقسیم قابلیت لري یعنې پر (۲) باندې پوره وېشل کېږي.

نو ویلای شو چې: ۳۷۲، ۱۹۲، ۷۴، ۱۵۶، ۱۹۲۰، ۷۴۰، ۳۷۰ و ۱۰۷۸ عددونه پر (۲) د تقسیم قابلیت لري یعنې پر (۲) پوره وېشل کېږي.

۲. پر (۳) د تقسیم قابلیتونه

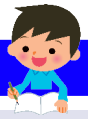

هر عدد چې د رقمونو مجموعه یې پر (۳) پوره تقسیم شي، خپله عدد هم پر (۳) پوره تقسیم (وېشل) کېږي یعنې: د مثال په توګه: ۱۵ پر ۳ د تقسیم قابلیت لري ځکه چې د ۱۵ عدد د رقمونو مجموعه عبارت ده له:

۶ = ۵ + ۱ څخه دا چې ٦ پر ۳ پوره وېشل کېږي نو ۱۵ هم پر ۳ پوره وېشل کېږي.

هم داسې ویلای شوچې ۳۵۱، ۱۳۵، ۷۲، ۶۴۵ او ۵۷۹ عددونه پر ۳ د تقسیم قابلیت لري، یعنې پوره وېشل کېږي ځکه د هر یوه عدد د ارقامو مجموعه پر ۳ پوره وېشل کېږي.

فعالیتونه

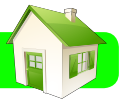

زده کوونکي دې پیدا کړي چې د ۱۲۳۴۲،۵۱۶،۷۲۴ عددونو څخه کوم یو یې پر ۳ د تقسیم قابلیت او کوم یو یې پر ۲ د تقسیم قابلیت لري؟

کورنۍ دنده:

هر زده کوونکی دې څلور، څلور عددونه چې پر ۲ او ۳ پوره د تقسیم وړ وي په خپلو کتابچو کې ولیکي.

۳. پر (۴) د تقسیم قابلیت

د هغو عددو نومونه واخلي چې:

- یویز او لسیز رقمونه یې صفر وي.
- یویز رقم یې ۲ او یا ٦ وي، او د لسیز رقم یې طاق وي.
- د یویز رقم یې ۴ او یا ۸ وي، او د لسیز رقم یې جفت وي.

الف: هرعدد چې د مرتبو دوه لومړي رقمونه (یویز او لسیز) یې صفر وي په (۴) د تقسیم قابلیت لري لکه: ۱۰۰، ۲۰۰، ۳۰۰، او داسې نور.

ب: هر عدد چې د یویز رقم یې ۲ یا ٦ اود لسیز رقم یې تاق وي پر(۴) دتقسیم قابلیت لري یعنې پر (۴) پوره وېشل کېږي.

لکه: ۱۱۲، ۱۹۲، ۲۱۲، ۵۶، ۱۳۶، ۱۷۶، ۲۴۱۶، ۹۷۶ او نور پر (۴) د تقسیم قابلیت لري.

ج: په همدې ترتیب که چیرې د یو عدد یویز رقم ۰،۴ یا ۸ وي او لسیز رقم یې جفت وي هم پر(۴) د وېش قابلیت لري. لکه: ۲۰، ۶۰، ۲۸۰، ۲۰۴، ۲۴۴، ۵۷۸۴، ۱۰۰۸، ۳۰۸ اونور.

۴. پر (۵) د تقسیم قابلیت

هر عدد چې د هغې د مرتبو د یویز رقم یې صفر یا (۵) وي، نوموړی عدد پر(۵) پوره د تقسیم قابلیت لري لکه: ۳۱۰، ۶۹۵، ۷۵ و ۲۰۰، پر(۵) د تقسیم قابلیت لري. ځکه چې د مرتبو د یویز په رقم کې یې صفر یا (۵) لیکلي دي.

فعالیتونه

- هریو زده کوونکی دې درې، درې عددونه ولیکي چې پر (۵) او (۴) د تقسیم قابلیت ولري؟
- دوه درې رقمي عددونه دې ولیکي چې د یویزو رقم یې (۵) او دوه څلور رقمي عددونه دې ولیکي چې د یویزو رقم یې صفر وي؟

کورنۍ دنده:

زده کوونکي دې (۴) عددونه ولیکي چې په ترتیب سره پر (۲) (۳) (۴) او (۵) د تقسیم وړتیا ولري.

پوښتنې

۱- درې عددونه ولیکئ چې پر (۵) د تقسیم قابلیت ونه لري.

۲- دوه عددونه ولیکئ چې پر (۳) د تقسیم قابلیت ونه لري.

۳- په لاندې عددونو کې هغه عددونه پیدا کړئ چې پر (۴) د وېش قابلیت ولري.

. ۱۰۲۲ ، ۵۰۸ ، ۶۰۴ ، ۹۱۲ ، ۷۰۶ ، ۳۲۴ ، ۴۰۱۴ ، ۳۹۶ ، ۸۲۲ ، ۶۳۴ ،

۸۲۲ ۶۳۴ ، ۳۷۶ ، ۴۱۶ ، ۶۱۸ ، ۳۰۴ ، ۸۰۴ .

۴- په لاندې عددونو کې د (*) نښې په ځای کوم رقمونه ولیکل شي، تر څو لاسته راغلی عدد پر (۴) پوره د تقسیم قابلیت ولري.

۲*۴۵ ، ۴۰*۵۱ ، *۱۸۳ ، ۲*۸۴ ، **۲ .

۵- څلور عددونه ولیکئ چې هم پر (۵) او هم پر (۲)پوره دتقسیم قابلیت ولري.

۶- په لاندې عددونو کې کوم یو پر (۲) ،(۵) ،(۳) او (۴) پوره د تقسیم قابلیت لري؟ هر یو بېل ،بېل په خپلو کتابچو کې ولیکئ.

الف: ۲۴ ، ۳۰ ، ۴۸ ، ۶۰ ، ۶۹ ، ۷۲ ، ۵۱ ، ۸۱ ، ۹۱ ، ۹۹ .

ب : ۱۲۰ ، ۴۲۰ ، ۲۷۳ ، ۱۱۸ ، ۱۱۱ ، ۱۰۹ ، ۳۲۱ ، ۴۱۶ .

ج : ۱۳۲۰ ، ۳۰۰۱ ، ۵۰۰۱ ، ۵۰۱۰ ، ۱۳۰۲ ، ۱۰۰۰ .

۷-

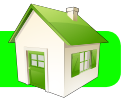

په لاندې خالي ځايونو کې داسې کلمې وليکئ چې مربوطه تعريف بشپړ شي.

الف: هغه عددونه چې د مرتبو د يويز رقم يې ( ) يا جفت وي، پر ۲ پوره د تقسيم قابليت لري .

ب: که چيرې د يو عدد د رقمونو( ) پر ۳ پوره تقسيم شي خپله عدد هم پر ۳ د تقسيم قابليت (وړتيا) لري.

ج: هغه عدد چې د مرتبو د يويز رقم يې ( ) يا (۵) وي، هغه عدد پر ( ) پوره د تقسيم قابليت لري.

کورنۍ دنده:

څلور داسې عددونه وليکئ چې په ۲ پوره د تقسيم وړوي.

۵. پر (۷) د تقسیم قابلیت

- د دوو عددونو نومونه واخلئ چې پر ۷ پوره د تقسیم وړ وي.

- که عددونه لوي او څو رقمي وي، څنګه پوهیدلی شو چې پر ۷ پوره د تقسیم وړ دي؟

هغه عددونه پر (۷)پوره د تقسیم قابلیت لري چې لاندې خاصیتونه (ځانګړتیاوې) ولري:

که چېرې د یو عدد د یویزو رقم لرې (حذف) شي او دا حذف شوی رقم دوه برابره شي بیا یې له پاتې عدد څخه تفریق کړو، که چیرې د تفریق حاصل یې صفر یا پر (۷) پوره د تقسیم قابلیت ولري، هغه عدد هم پر (۷) پوره د تقسیم قابلیت لري.

که چېرې د تفریق حاصل لوی عدد وي د تفریق همدا عملیه دویم ځل تکراروو تر هغه وخته پورې ادامه ورکوو چې یو کوچنی عدد لاسته راشي، که چیرې دغه عدد صفر یا داسې عدد وي چې پر(۷) پوره د تقسیم قابلیت ولري، هغه عدد هم پر (۷)پوره د تقسیم قابلیت لري.

مثلاً: ۲۰۳ پر ۷ پوره د وېشلو وړ دی، ځکه چې که ۳ حذف شي۲۰ باقي پاتې کېږي او که ۳ په ۲ کې ضرب کړو. ۶=۳×۲ لاسته راځي. نو ۱۴=۶-۲۰ کېږي. چې ۱۴ پر ۷ د وېشلو وړ دی. نو ۲۰۳ هم پر ۷ پوره د وېشلو وړ دی.

مثال: آیا د ۶۵۴۵ عدد پر (۷) د تقسیم قابلیت لري؟

د یویز رقم یعنې (۵) لرې (حذف) کړو او بیا یې دوه برابره کړو ۱۰ = ۲×۵ وروسته د ۶۵۴ څخه یې تفریق کړو یعنې:۶۴۴=۱۰- ۶۵۴ لاسته راځي. ۶۴۴ بیا هم یو لوی عدد دئ اوس ۴ لرې (حذف) او دوه برابره یې کړو. ۸=۲×۴ هغه د پاتې یعنې (۶۴) څخه تفریق کړو ۵۶= ۸ -۶۴ لیدل کېږي چې (۵۶) پر (۷) پوره وېشل کېږي نو ویلی شو چې د ۶۵۴۵ عدد هم پر (۷) پوره د تقسیم قابلیت (وړتیا) لري.

فعالیتونه

درې، درې رقمي عددونه ولیکئ او هغه عملیه پرې تطبیق کړئ تر څو ښکاره کړي چې پر (۷) پوره دتقسیم قابلیت لري.

دوه (۴) رقمي عددونه ولیکئ چې پر (۷) پوره د تقسیم قابلیت ولري.

کورنۍ دنده:

دوه داسې څلور رقمي عددونه ولیکئ چې پر(۷) پوره تقسیم شي.

٦. پر (۹) د تقسیم قابلیت

- څوک پر ۹ او ۱۰ باندې د تقسیم قابلیت ویلی شي؟

- په ۹ او ۱۰ د قابلیتونو د تعریف په منځ کې څه توپیر وینئ؟

هغه عددونه چې درقمونو مجموعه یې پر (۹) پوره ووېشل شي، هم هغه عدد پر (۹) پوره تقسیمیږي.

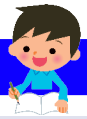

د مثال په توګه: د ۸۱۹۹ عدد په نظر کې نیسو.

لومړی: د راکړل شوي عدد رقمونه جمع کوو ۲۷ = ۹+۹+۱+۸ داچې د ۸۱۹۹ د عدد د رقمونو مجموعه یعنې ۲۷ پر ۹ پوره وېشل کېږي، نو خپله عدد هم پر (۹) پوره د تقسیم قابلیت لري.

فعالیتونه

- په لاندې عدد ونوکې هغه عددونه په نښه کړئ چې پر ۹ د تقسیم قابلیت ولري او کوم عددونه چې پر ۹د تقسیم قابلیت نه لري، جلا یې ولیکئ؟

۴۹۵ ، ۵۰۴ ، ۲۱۳ ، ۱۸۰۹ ، ۲۰۷ ، ۵۱۶ ، ۱۰۵ ، ۹۲۳ ، ۷۲۷ ، ۵۶۳ ، ۱۸۹۰۹ ، ۴۳۵ ، ۱۸۰۹ .

۷- پر (۱۰) د تقسیم قابلیت

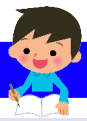

هر عدد چې د مرتبو د یویزو رقم یې صفر وي پر (۱۰) د تقسیم قابلیت لري.

مثال: څرنګه چې د ۲۱۰،۵۰۰، ۳۲۰، او ۲۰ عددونو دیویزو د مرتبو رقمونه صفر دي، نو هر یو د هغو پر ۱۰ پوره د تقسیم قابلیت لري.

فعالیتونه

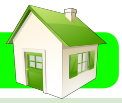

لاندې پوښتنو ته شفاهي (په خوله) ځوابونه وواياست (ټول زده کوونکي دې په کې ونډه واخلي).

۴۵ ÷ ۵ = ؟ ، ۴۵ ÷ ۹ = ؟ ، ۱۵ ÷ ۵ =؟ ، ۱۵ ÷ ۳ = ؟ ، ۷۰ ÷ ۱۰ = ؟

۹۹ ÷ ۹ = ؟ ، ۱۰۰ ÷ ۱۰ = ؟ ، ۶۳ ÷ ۹ = ؟ ، ۶۳ ÷ ۷ = ؟ ، ۱۶ ÷ ۴ = ؟

۹۹ ÷ ۳ = ؟ ، ۷۲ ÷ ۸ = ؟ ، ۵۶ ÷ ۸ = ؟ ، ۶۰ ÷ ۱۰ = ؟

۹۰ ÷ ۱۰ = ؟ ، ۷۲ ÷ ۹ = ؟ ، ۸۱ ÷ ۹ = ؟

کورنۍ دنده

درې داسې عددونه ولیکئ چې پر ۹ پوره دتقسیم وړوي.

۸- پر (۱۱) د تقسیم قابلیت

- څوک ویلی شي په کوم صورت کې یوه عدد پر ۱۱ پوره د ویشلو وړ دی؟
- څوک داسې عدد ښودلای شي چې پر ۱۱ پوره د ویشلو وړ وي؟

که چیرې د یو عدد د جفتو او تاقو مرتبو د رقمونو مجموعو توپیر (فرق) صفر یا پر (۱۱) پوره ووېشل شي، هغه عدد پر (۱۱) پوره د تقسیم قابلیت لري.

لومړی مثال:

په ۳۵۲، عدد کې د تاقو مرتبو د رقمونو مجموعه ۵= ۲+۳، او د جفتو رقمونو مجموعه هم (۵) او توپیر یې ۰=۵-۵ دی چې د تفریق حاصل یې صفر دی نو د ۳۵۲ عدد پر (۱۱) پوره د تقسیم قابلیت لري.

دویم مثال:

د (۸۹۲۹۵۸) عدد پر (۱۱) د تقسیم قابلیت لري او که نه؟

عدد د تاقو مرتبو د رقمونو مجموعه = ۸+۹+۹ =۲۶

عدد د جفتو مرتبو د رقمونو مجموعه = ۵+۲+۸ =۱۵

د تاقو او جفتو مرتبو د رقمونو د مجموعې توپیر ۱۱= ۱۵-۲۶ دی؟ څرنګه چې د تفریق حاصل یې(۱۱)دی نو د ۸۹۲۹۵۸ عدد هم پر(۱۱)پوره د تقسیم قابلیت لري.

فعالیتونه

یودرې رقمي عدد مثلاً: ٥١٦ په پرله پسې (تکراري) ډول داسې ولیکئ چې یو شپږ رقمي عدد حاصل شي. بیا هغه لومړی پر (٧) تقسیم کړئ، وګورئ چې پر (٧) پوره وېشل کیږي، یعنې پاتې یې صفر دی. دویم ځلې همدغه خارج قسمت پر(١١) تقسیم کړئ، بیا هم پر (١١) پوره وېشل کیږي یعنې پاتې صفر دی.

اوس د وروستي یا اخري خارج قسمت پر (١٣) تقسیم کړئ په دې صورت کې بیاهم لېدل کیږي چې پاتې صفر دی. وواياست چې خارج قسمت یې څودی؟ او همدا عملیه یا کار پر یو بل درې رقمي عدد باندې ازمایښت کړئ.

کورنۍ دنده:

د ٢٢١٩ ، ٤١٤ ، ٥٦٧ او ٥٦٤٣ عددونه په پام کې ونیسئ کوم یو یې پر ٧، کوم یو یې پر ٩، کوم یو یې پر ١٠ او کوم یو یې پر ١١ پوره د تقسیم قابلیت لري.

پوښتنې

۱- په لاندې عددونو کې د (*) نښې پرځای کوم رقم ولیکو څو نوموړي عددونه په ۹ پوره د تقسیم قابلیت ولري . ۳ * ۵ ، * ۷۱۴۲ * ، ۹۸ * ، ۷ * ۴۱ ، ۱۳*۶۵ ، ۳۲۱ * ، ۷۵ *۶ ، ۱۴* ، ۹*۳۵ ، ۸*۱۲ ، ۷*۱۰۶ ، ۳ *۲۱۹۶۶۳ ، ۸*۷۷ ، ۹*۷۹ ، ۵*۸۸ ، ۹*۱۱۱ .

۲- د لاندې عددونو څخه کوم یو پر (۷) او کوم یو پر ۱۱ پوره د تقسیم قابلیت لري او کوم یو د تقسیم قابلیت نه لري؟

۵۱۷۳ ، ۱۶۱۷ ، ۸۳۱ ، ۵۶۸۵ ، ۳۴۳ ، ۷۱۵۲۸۹۳ ، ۱۲۳۴۲۱ ، ۱۲۳۲۱ ، ۱۳۱۳ .

۳- په لاندې خالي ځایونو کې د اسې کلمې ولیکئ چې اړوند تعریفونه بشپړ شي.

الف: که چیرې د یو عدد ( ) رقم لېرې او د لېرې شوي رقم دوه برابره بیا د پاتې عدد څخه تفریق شي، که چیرې د تفریق حاصل یې پر ( ) پوره تقسیم شي، عدد هم پر (۷) د تقسیم قابلیت لري.

ب: هغه عدد چې د رقمونو ( ) یې پر ( ) د تقسیم قابلیت ولري هغه عدد هم پر (۹) د تقسیم قابلیت لري .

ج: هغه عدد چې د مرتبو ( ) رقم یې ( ) وي هغه عدد پر (۱۰) د تقسیم قابلیت لري.

د: که چیرې د یوه عدد ( ) او ( ) مرتبو رقمونو د مجموعو توپیر یې صفر وي هغه عدد پر (۱۱) پوره د تقسیم قابلیت لري.

۴- ایا لاندې عددونه پر (۷) د تقسیم قابلیت لري.

۲۲۴ ، ۶۷۲ ، ۲۳۸ ، ۹۴۵ ، ۴۵۵ ، ۹۱۳۵ ، ۴۲۷۰

۵- ایا لاندې عددونه پر (۱۱) د تقسیم قابلیت لري او کنه؟

۶۹۳ ، ۵۸۷۴ ، ۵۵۱۱ ، ۸۲۹۰۷ ، ۹۸۹۲۳ ، ۸۷۵۶ ، ۹۳۹۲۹

کورنۍ دنده:

زده‌کوونکي دې پاتې پوښتنې په کورکې حل او له ځان سره دې راوړي.

اولیه او غیر اولیه (مرکب) عددونه

- آیا د اولیه او مرکب عددونو په مفهوم پوهیږئ؟
- څوک یو اولیه او یو غیر اولیه عدد ښودلای شي؟

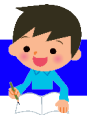

اریتوستنس Eratosthens چې د لرغوني یونان د ریاضي منجم او د جغرافیې له مشهورو پوهانو څخه و او تقریباً په ۲۷۳-۱۹۲ کلونو کې یعنې د عیسی(ع) له زیږیدو څخه یې مخکې ژوند کاوه، طبیعي عددونه یې په دوو فرعي سیټونو وېشلي وو. په یوه کې هغه عددونه دي چې بې له (یو) او خپل ځان په بل عدد باندې پوره نه وېشل کېږي چې داسې طبیعي عددونه د اولیه (ساده) عددونو په نامه یادېږي او دویم یې هغه طبیعي عددونه چې سر بیره د یو او خپل ځان څخه په بل عدد هم د تقسیم قابلیت ولري چې دغه عددونه یې د غیر او لیه یا د مرکب عددونو په نامه یاد کړل. له دې امله اریتوستنس اولیه عددونه په لاندې ډول تعریف کړي دي.

هغه عددونه چې بې له یو او خپل ځان په بل عدد باندې دتقسیم قابلیت و نه لري، داولیه عددونو په نوم یادېږي.

اریتوستنس د ۱ د عدد په برخه کې څه نه دي ویلي خو د تعریف په اساس د ۲،۳، ۵، ۷، ۱۱، ۱۳، ۱۷، ... هر یو عدد یې اولیه عدد دی. ځکه چې هر یو له دې عددونو څخه پرته له یو او خپل ځان څخه پربل عدد باندې د تقسیم قابلیت

نه لري، بناپر دې هريو دغو اوليه عددونه دي. په همدې ډول غير اوليه (مرکب) عددونه داسې تعريفولای شو.

هغه عددونه چې بې له يو او خپل ځان څخه سربېره پر بل عدد هم د تقسيم قابليت ولري د غير اوليه يا مرکب عددونو په نوم يادېږي.

د ۴، ۶، ۸، ۹، ۱۰، ۱۲، ۱۴، ۱۶، ۱۵، ۱۸، ۲۰، ۲۱، ۲۲ او... هر يو عدد غير اوليه يا مرکب عدد دی. پورته عددونه سربيره د يو او خپل ځان څخه په بل عدد هم د تقسيم قابليت لری. په جفتو عددونو کې ۲ يواځنی اوليه عدد دی له ۲ پر ته ټول جفت عددونه مرکب عددونه دي.

فعاليتونه

۱- درې دوه رقمي عددونه وليکئ چې هر يو يې اوليه عدد وي.

۲-

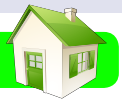

څلور عددونه چې دوه رقمي او غير اوليه (مرکب) عددونه وي، په خپلو کتابچو کې وليکئ.

کورنۍ دنده:

هرزده کوونکی دې (۴) دوه رقمي اوليه عددونه او درې غير او ليه دوه رقمي عددونه په خپلوکتابچو کې وليکي.

۱- طبيعي عددونه هغه عددونه دي چې د بشريت د لومړی پيدايښت څخه را په دې خوا انسانانو له هغو سره پيژند گلوي پيداکړې ده لکه ۱، ۲، ۳، ۴، ۵ او ....

ضربي اجزاوې او تجزيه

۱- ضربي اجزاوې:

- آيا د يوه عدد د ضربي اجزاوو په مفهوم پوهيږئ؟
- څوک داسې عدد ښودلای شي چې دري مساوي ضربي اجزاوې ولري؟

که چېرې يو عدد په بل عدد کې ضرب شي دې هر يوه ضرب شوي عدد ته د ضرب د حاصل، ضربي جزء وايي يعنې ضرب شوي عددونه د ضرب د حاصل، د ضربي اجزاوو په نوم يادېږي.

ا مثال: ۱۰ = ۲× ۵

په دې مثال کې ۲ او ۵ په يوازې ډول هر يوه ته د (۱۰) د عدد ضربي جزء وايي او ۲ ، ۵ دواړو عددونو ته د (۱۰) د عدد ضربي اجزاوې ويل کېږي.

۲ مثال: ۱۲= ۲×۲×۳

۳ مثال: ۲۰=۲×۲×۵

په پورته مثالونو کې د (۱۲) د عدد ضربي اجزاوې عبارت دي له: ۲، ۲، ۳، څخه او د (۲۰) د عدد ضربي اجزاوې عبارت دي له: ۲، ۲، ۵.

د ۱، ۲ او ۳ په مثالونو کې د ۱۰، ۱۲ او ۲۰ عددونه هر يو پرخپلو ضربي اجزاوو باندې پوره وېشل کېږي.

فعالیتونه

۱-د ۱۶ ، ۳۵ ، ۴۵ ، ۱۸ او۲۵ عددونو هر یوه ضربي اجزاوې پیدا کړئ.

۲-۴ داسي عددونه ولیکئ چې یوازې د ۳ او ۲ عددونه د هغو ضربي اجزاوې وي.

کورنۍ دنده:

زده کوونکي دې د ۲۸ ، ۳۲ ، ۱۴ عددونو ضربي اجزاوې پیدا او په خپلو کتابچو کې دې ولیکي.

۲ – تجزیه

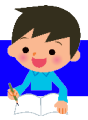

څوک کولی شي چې د ۱۳ عدد د دریو ضربي اجزاوو په شکل پرتختې ولیکي؟ هغه عملیه چې په هغه کې یوعدد د دوو یا زیاتو عددونو د ضرب د حاصل په ډول لیکل شوی وي تجزیه بلل کېږي د مثال په ډول: هریو د ۱۰، ۱۵، ۱۲ او ۲۰ عددونه په لاندې شکلونو لیکل کېږي.

۵ × ۲ = ۱۰

۵ × ۳ = ۱۵

۳ × ۲ × ۲ = ۱۲

۵ × ۲ × ۲ = ۲۰

همدارنګه پورته عددونه هریو په خپل ضربي او لیه اجزاوو تجزیه شوي دي.

فعالیتونه

الف) د۲۹ ، ۹ ، ۱۶ ، ۳۱ ، ۲۱ ، ۱۴ ، ۱۷ ، ۱۵ ، ۱۳ عددونه په خپلو کتابچو کې ولیکئ او د هغو عددونو څخه دایره تاوکړئ چې د دوو ضربي اجزاوو لرونکی وي.

ب) د هغو عددونو شاوخواته مربع وباسئ چې د دوه یا څو ضربي اجزاوو لرونکي وي.

پوښتنې

۱-هغه عدد ولیکئ چې (۱۷) پر هغو باندې پوره د تقسیم قابلیت ولري.

۲- هغه عددونه ولیکئ چې ۲۴ پر هغو پوره د تقسیم قابلیت ولري.

۳-آیا ۱۱ پر ۱۱ پوره د تقسیم قابلیت لري وواياست چې بل کوم عدد ورباندې پوره د تقسیم قابلیت لري.

۴-ایا کوم اولیه عدد پیداکولای شئ چې پر دریو عددونو پوره دتقسیم قابلیت ولري؟

۵- څلور داسې عددونه ولیکئ چې غیر له (۱) او خپل ځان پر بل عدد باندې هم پوره د تقسیم قابلیت ولري.

۶-

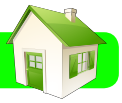

په لاندې عددونو کې اولیه (ساده)، غیر او لیه (مرکب) عددونه په جلا، جلا ډول جدول کړئ ۹۷۷،۸۶۳،۵۶۳،۹۰۴،۲۵۳،۱۲۱،۱۰۱.

کورنۍ دنده:

آیا د دوو اولیه عددونو د ضرب حاصل:

الف: یواولیه عددکېدای شي؟

ب: یو مرکب عددکېدای شي؟

۳ - په اولیه عددونو تجزیه

• آیا اولیه عددونه له دوو څخه زیات ضربي جزونه لري؟ ولې؟

• أیا کولی شو چې یو عدد په څو ډوله چې ضربي بیلې بیلې اجزاوې ولري تجزیه کړو؟

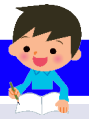

یو عدد په مختلفو شکلونو د هغه په ضربي اجزاو تجزیه کولای شو. مثلاً د ۳٦ عدد په نظر کې نیسو.

۱- ۳٦ = ۳٦ × ۱

۲- ۳٦ = ۱۲ × ۳

۳- ۳٦ = ٦ × ٦

۴- ۳٦ = ۱۸ × ۲

۵- ۳٦ = ۴ × ۹

٦- ۳٦ = ۹ × ۲ × ۲

۷- ۳٦ = ۳ × ۳ × ۲ × ۲

د ۱، ۲، ۳، ۴، ۵ او ٦ په طریقوکې گورو چې د ۳٦ په ضربي اجزاوو کې غیر اولیه (مرکب) عددونه دي خو د (۷) په طریقه کې د ۳٦ په ضربي اجزاوو کې کوم غیر اولیه (مرکب) عدد شامل نه دی ځکه ټول ضربي اجزاوې یې اولیه عددونه دي. نو (۷) طریقې ته په اولیه عددونو تجزیه وایي له دې امله د یوه عدد تجزیه د هغه په لومړنیو ضربي اجزاوو باندې تجزیه بلل کیږي.

فعالیتونه

۱.

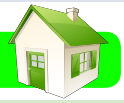

ټوله هغه دوه رقمي عددونه ولیکئ چې:

الف: ضربي اجزاوې یې دوه مساوې جز ولري.

ب: چې ضربي اجزاوې یې درې مساوې جز ولري.

ج: هغه عددپیداکړئ چې دهغه عدد ضربي اجزاوي ۱، ۳ او ۵ وي.

کورنۍ دنده:

د ۹، ۱۵ او ۲۱ عددونه د هغو په اولیه عددونو تجزیه او په خپلو کتابچو کې ولیکئ.

په اولیه عددونو باندې د یوه عدد د تجزیې طریقه

- په یو رقمي عددونو کې تر ټولو لوی اولیه عدد کوم دی؟
- څوک کولی شي چې د ټولو یو رقمي اولیه عددونو نومونه واخلي ؟

غواړو چې یو عدد پر اولیه عددونو باندې تجزیه کړو، لومړی عدد لیکو اوکینې خوا ته یې یو عمودي خط رسموو، بیا په ترتیب سره د تقسیم د قابلیتونو څخه په کاراخیستو د ۲ ، ۳، ۵، ۷، ۱۱... او نورو اولیه عددونو باندې تطبیق کوو. یعنې لومړی گورو چې راکړل شوی عدد د ټولو څخه په کوچني اولیه عدد یعنې: (۲) باندې پوره د تقسیم قابلیت لري او که نه؟

که چیرې پر (۲) پوره د تقسیم قابلیت ولري، نو د (۲) عدد د خط کینې خواته د عدد په استقامت لیکو. راکړل شوی عدد پر (۲) تقسیموو او د تقسیم حاصل یې د هغې لاندې لیکو، که چیرې خارج قسمت بیا هم پر (۲) پوره د تقسیم قابلیت ولري د تقسیم عملیې ته تر هغې پورې دوام ورکوو چې نور پر (۲) پوره د تقسیم قابلیت ونه لري. اوس حاصل شوی خارج قسمت په دویم اولیه عدد یعنې پر (۳) پوره د تقسیم قابلیت لري او که نه؟

د تقسیم د قابلیت په صورت کې د تقسیم عملیه لکه: د (۲) په ډول تر هغه وخته پورې دوام ورکوو چې نورپر (۳) پوره د تقسیم قابلیت ونه لري. په همدې ډول عملیې ته پر ۵،۷، ۱۱... او نورو اولیه عددونو باندې دوام ورکوو تر څو وروستی حاصل تقسیم د راکړل شوي عدد د ستون لاندې له یو سره مساوي شي. هغه عددونه چې د خط کینې خواته لیکل شوي دي، د راکړل شوي عدد اولیه ضربي اجزاوې دي.

لومړی مثال: غواړو د (۹۰) عدد د هغه په اولیه ضربي اجزاوو تجزیه کړو.

۹۰	۲
۴۵	۳
۱۵	۳
۵	۵
۱	

حل: د (۹۰) عدد پر لومړني اولیه عدد یعنې پر (۲) پوره د تقسیم قابلیت لري نو د(۲) عدد د خط کینې خواته د (۹۰) عدد په مقابل کې لیکو او د تقسیم عملیه سرته رسوو، خارج قسمت چې د (۴۵) عدد دی، د (۹۰) لاندې لیکو. د (۴۵) عدد بیا پر (۲) پوره د تقسیم قابلیت نه لري، خو په دویم اولیه عدد یعنې پر(۳) پوره د تقسیم قابلیت لري د تقسیم حاصل یې د (۱۵) عدد دی، د ۱۵ عدد بیا پر (۳) پوره د تقسیم قابلیت لري چې خارج قسمت یې ۵ دی. د (۵) عدد پر (۳) پوره د تقسیم قابلیت نه لري، اوس پر دریم اولیه عدد یعنې پر (۵) پوره د تقسیم قابلیت لري چې خارج قسمت یې د (۱) عدد شویدی او عملیه پای ته رسېږي.

په پایله کې د ۲، ۳، ۵، اولیه عددونه د (۹۰) د عدد ضربي اجزاوې دي یعنې:

$$۲ \times ۳ \times ۳ \times ۵ = ۹۰$$

دویم مثال: د ۵۰۴ عدد په اولیه عددونو سره تجزیه کوو:

۵۰۴	۲
۲۵۲	۲
۱۲۶	۲
۶۳	۳
۲۱	۳
۷	۷
۱	

۵۰۴ = ۲ × ۲× ۲ × ۳ × ۳ × ۷

دریم مثال: غواړو د۱۴۴ عدد په اولیه عددونو سره تجزیه کړو:

۱۴۴	۲
۷۲	۲
۳۶	۲
۱۸	۲
۹	۳
۳	۳
۱	

۱۴۴ = ۲ × ۲ × ۲ × ۲ × ۳ × ۳

څلورم مثال: د ۳۶۰ عدد په اولیه عددونو داسې تجزیه کولای شو:

۳۶۰	۲
۱۸۰	۲
۹۰	۲
۴۵	۳
۱۵	۳
۵	۵
۱	

۳۶۰ = ۲ × ۲ × ۲ × ۳ × ۳ × ۵

فعالیتونه

لاندې جدول په خپلو کتابچوکې نقل کړئ او د هر عدد ضربي اجزاوې په اولیه عددونو سره له ټولو کوچني څخه تر ټولو لوی ته ولیکي لکه: د ۴۵ عدد چې تجزیه شویدی.

عدد	په اولیه عددونو باندې تجزیه			
۴۵	۳	۳	۵	
۵۶				
۴۸				
۳۰				

پوښتنې:

۱. د ۱۲۶۰۰عدد په اولیه عددونو باندې تجزیه کړئ.

۲. د ۳۶۰۰ عدد په اولیه عددونو باندې تجزیه کړئ.

۳. د ۷۵ عدد په اولیه عددونو باندې تجزیه کړئ.

کورنۍ دنده:

د (۵۰۰۵) ، (۳۳۳۳۳)، (۱۸۲) عددونه په اولیه عددونو باندې تجزیه کړئ، د هغو لومړنی ضربي اجزاوې ولیکئ.

طاقت او توان

- څوک ویلي شي چې د جمعې لنډه طریقه چې مساوي اجزاوې ولري د څه په نوم یادیږي؟

– آیا کولی شو د ضرب یو حاصل چې ضربي مساوي اجزاوې ولري په لنډه بڼه ولیکو، څه ډول

لاندې مساواتونه په نظر کې ونیسئ.

۲ + ۲ + ۲ + ۲ + ۲ + ۲ = ۱۲

۳ + ۳ + ۳ + ۳ = ۱۲

۴+ ۴ + ۴ + ۴ = ۱۶

۵+ ۵ + ۵ + ۵ + ۵ + ۵ + ۵ = ۳۵

۳ × ۳ = ۹

۵× ۵ × ۵ × ۵ = ۶۲۵

۱۱ × ۱۱ × ۱۱ = ۱۳۳۱

ګرانو زده‌کوونکو! تاسې وواياست چې د پورتنیو مساواتو د ښودلو او لیکلو لپاره کومه لنډه طریقه شته؟

د مساوي عددونو د جمعې لنډه طریقه د ضرب څخه عبارت ده:

یعنې:

۲ × ۶ = ۲ + ۲ + ۲ + ۲ + ۲ + ۲

۳ × ۴ = ۳ + ۳ + ۳ + ۳

۴ × ۴ = ۴ + ۴ + ۴ + ۴

۵ × ۷ = ۵ + ۵ + ۵ + ۵ + ۵ + ۵ + ۵

تاسې ولیدل چې د جمعې مساوي اجزاوې د ضرب په شکل لنډ شول. ایا د ضرب حاصل د پیدا کولو لپاره چې د هغې ضربي عاملونه مساوي وي په بله کومه طریقه باندې لیکلای شو؟

په همدې ډول کولای شو ضربي افادې چې مساوي اجزاوي ولري، په ساده شکل سره ولیکو د مثال په توګه د ۳ × ۳ افاده د $۳^{۲}$ په شکل لیکو او هغه داسې لولو ۳ په توان د ۲. په همدې ترتیب سره $۵^{۴}$ = ۵ × ۵ × ۵ × ۵، ته ۵ په توان د۴ او $۱۱^{۳}$ = ۱۱ × ۱۱ × ۱۱ ته ۱۱ په توان د ۳ یعنې:

$۳^{۲}$ = ۹

$۵^{۴}$ = ۶۲۵

$۱۱^{۳}$ = ۱۳۳۱

په همدې ترتیب د مساوي عددونو د ضرب لپاره مو یوه لنډه طریقه لاسته راوړه چې په لاندې ډول یې تعریفوو.

د مساوي عددونو د ضرب حاصل ښودلو لنډې طریقې ته طاقت (Power) وايي

مثلاً ۳×۳ = $۳^{۲}$ د ۳ د عدد یو طاقت دی.

په همدې ډول ۵× ۵× ۵× ۵ = $۵^{۴}$ او ۱۱× ۱۱× ۱۱ =$۱۱^{۳}$ هم د(۵) او(۱۱) عددونو طاقتونه دي.

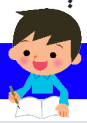

چې په^{۲}(۳) کې (۳) ته قاعده (**Base**) او د (۲) عدد ته توان ښودونکی یا توان (**Exponent**) وايي او خپله ^{۲}(۳) ته طاقت وايي، (۳) په طاقت یاتوان د (۲) په لنډ ډول (۳) په توان د (۲) یعنې توان ښود یا توان ښيي چې قاعده څوځلې په خپل نفس کې ضرب شوې ده مثلاً: ^{۸}(۵) ښيي چې (۵) اته ځلې په خپل نفس کې ضرب شوی دی یا :

$$۵^{۸} = ۵ \times ۵ \times ۵ \times ۵ \times ۵ \times ۵ \times ۵ \times ۵$$

په همدې ترتیب ^{۶}(۱۰) او ^{۴۵}(۱۵) ښيي چې (۱۰) شپږ ځلې او (۱۵) پنځه څلوېښت ځلې په خپل نفس کې ضرب شوي دي.

فعالیتونه

۱- $(۲)^{۱۰}$، $(۱۰)^{۲}$، $(۵)^{۷}$، $(۱٦)^{۳}$، $(۲۵)^{٦}$ ولولئ ، طاقت ښود، قاعده او طاقت په کې وښایاست.

۲- $(۸)^{۱۰}$ د ضرب په شکل ولیکئ.

۳- د $(۸)^{۳}$ وروستی پایله لاسته راوړئ.

٤-لاندې عددونه ولولئ او محاسبه یې کړئ.

? = $(۱۰)^{۳}$ ، ? = $(۱)^{۲}$ ، ? = $(۱۲)^{۲}$ ، ? = $(۴)^{۳}$

کورنۍ دنده:

زده کوونکي دي $(8)^5$ ، $(6)^7$ ، $(12)^4$ او $(25)^2$ طاقتونه د ضرب په شکل په خپلو کتابچو کې ولیکي.

پوښتنې

۱- ټول هغه اولیه عددونه ولیکئ چې دضرب حاصل یې ۱۸ وي.

۲-که چیرې د ۳ عدد یو ضربي جز او د (۷) عدد بل ضربي جز وي هغه عدد څو دی؟

۳- ایا داسې مستطیل به شتوالی ولري چې اضلاع او محیط یې اولیه عددونه وي؟

٤- له لاندې جملو څخه کومه یوه یې صحیح او کومه یوه یې غلطه ده. صحیح جمله د(✓) نښې په‌واسطه اوغلطه جمله د(×) د نښې په واسطه په خپلو کتابچو کې وښایاست.

الف: د ۲۹ عدد اولیه عدد دی.

ب: هر اولیه عدد له(۱) څخه لوی دی.

ج: که چیرې یو عدد جفت وي اولیه عدد نه دی.

د: هر عدد لږ تر لږه یو ضربي جز لري.

هـ: (۱)اولیه عدد نه دی.

و: 7^3 ښیي چې ۷ درې ځلې په خپل نفس کې ضرب شوی دی.

ز: 4^6 ښیي چې د ۴ عدد ۶ ځلې په خپل نفس کې ضرب شوی دی.

۵- که چېرې د یوې مربع د یوې ضلعې اوږدوالی ۳ سانتي متره وي د نوموړې مربع مساحت عبارت دی له: ۹ سانتي مربع = ۳× ۳. ایا د مربع مساحت د هغې د یوې ضلعې اوږدوالی د ۲ په توان ښودلای شو؟

۶- پوهېږوچې ۳ × ۳ × ۳ = $۳^{۳}$ ، ۵ × ۵ = $۵^{۲}$ او ۲ × ۲ × ۲ × ۲ = $۲^{۴}$ دي، نو وواياست چې: ? = $۵^{۱}$? = $۴^{۱}$ او ? = $۷^{۱}$ څو دی؟

د پورتنۍ پوښتنې په ځواب کې ویلای شو: هر عدد په توان د (۱) مساوي دی په خپله عدد سره.

۷- د طاقت په شکل ولیکئ؟

۴ × ۴ × ۴ × ۴ = ?

۲ × ۲ × ۲ × ۲ × ۲ × ۲ = ?

۱۳ × ۱۳ × ۱۳ × ۱۳ = ?

۲۲ × ۲۲ × ۲۲ × ۲۲ × ۲۲ = ?

۲۰۱ × ۲۰۱ × ۲۰۱ = ?

۱۰۰ × ۱۰۰ × ۱۰۰ = ?

۸-

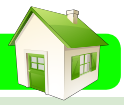

لاندې طاقتونه دضرب په شکل ولیکئ ؟

(۴۶۷۸)^{۵} = ?

(۱۱۲)^{۴} = ?

(۲۷)^{۴} = ?

(۱۰۲)^{۸} = ?

(۶۷)^{۵} = ?

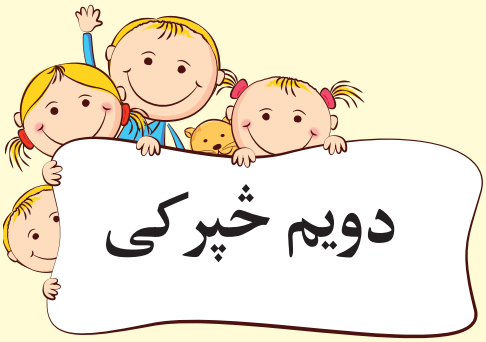

کورنۍ دنده:

د (۱۰۰)^{۵} عدد د ضرب حاصل او ۷ × ۷ × ۷ × ۷ × ۷ دطاقت به شکل ولیکئ.

دویم څپرکی

عام او اعشاري کسرونه

عام کسر

- عام کسر څه ډول کسر دی؟
- څوک کولی شي چې په یو کسر کې صورت، مخرج، او کسري خط د تختې پرمخ وښیي؟

ګرانو زده‌کوونکو! تاسې پوهېږئ که چیرې یو واحد په څو مساوي برخو ووېشل شي او له هغه څخه یوه یا څو برخې واخیستل شي، نو هغه عدد چې د هغه ښکارندوی دی عام کسر دی. هغه عدد چې وېشل شوې برخې ښیي، د عام کسر مخرج او هغه عدد چې اخیستل شوې برخې ښیي د کسر صورت بلل کېږي. د صورت او مخرج تر منځ یو خط دی چې د کسري خط په نامه یادېږي او صورت له مخرج څخه جلا کوي، لکه: $\frac{\text{صورت}}{\text{مخرج}}$ کسري خط

واقعي او غیر واقعي کسرونه: هغه کسر چې صورت یې له مخرجه کوچنی وي، واقعي کسر دی. او هغه کسر چې صورت یې له مخرجه لوی او یا ورسره مساوي وي د غیر واقعي کسر په نامه یادیږي.

مخلوط عدد: دیوه کسر او صحیح عدد مجموعې ته مخلوط عدد کسر وایي، لکه:

$$۱۵\frac{۲۶}{۳۷}$$

د مخلوط عدد بدلول په غیر واقعي کسر باندې: د یوه مخلوط عدد د بدلولو لپاره په غیر واقعي کسر باندې صحیح عدد په مخرج کې ضربوو او له صورت سره یې جمع کوو او حاصل یې پر مخرج لیکو. مثلاً:

$$۲\frac{۵}{۷} = \frac{۲×۷+۵}{۷} = \frac{۱۴+۵}{۷} = \frac{۱۹}{۷}$$

د غیرواقعي کسر بدلول په مخلوط عدد باندې: څرنګه چې د یوه غیر واقعي کسر صورت د کسر له مخرج څخه زیات وي صورت پر مخرج ووېشئ. خارج قسمت یې صحیح عدد پاتې یې د کسر صورت او مقسوم علیه د کسر مخرج دی، د مثال په ډول:

$$\frac{۲۷}{۴} = ?$$

$$\begin{array}{r|l} ۲۷ & ۴ \\ \hline -۲۴ & ۶ \\ \hline ۳ & \end{array} \Rightarrow ۶\frac{۳}{۴}$$

فعالیتونه

د $\frac{۱۲}{۵}$ او $\frac{۳۱}{۳}$ غیر واقعي کسرونه په مخلوط عددونو باندې بدل کړئ.

د $۱۰\frac{۱}{۲}$ او $۳\frac{۲}{۵}$ مخلوط عددونه په غیر واقعي کسرونو باندې واړه وي.

کورنۍ دنده:

لاندې مخلوط عددونه په غیر واقعي کسرونو باندې واړه وي.

$۶\frac{۷}{۸}$ ، $۶\frac{۸}{۴}$ ، $۱۲\frac{۷}{۸}$

د کسرونو هم مخرج کول

که چیرې د یوه کسر صورت او مخرج په یوه عدد کې ضرب او یا په یوه عدد ووېشل شي، د کسر په قیمت کې کوم بدلون نه راځي. یا معادل کسر یې په لاس راځي له دې امله کولی شو د کسر صورت او مخرج کوچنی یا لوی کړو یا په بل عبارت: کولای شو کسرونه اختصار کړو او یا هغه معادل کړو. که چېرې دوه یا څو کسرونه مساوي مخرجونه ولري هغه کسرونه هم مخرج کسرونه بلل کېږي.

د کسرونو د هم مخرج کولو طریقه

د دوو یا څو کسرونو هم مخرج کولو لپاره دهرکسر صورت او مخرج د نوروکسرونو په مخرجونو کې ضربوو وروسته د صورت د ضرب حاصل د کسرونو د مخرجونو د ضرب پر حاصل لیکو.

د مثال په ډول: د $\frac{۲}{۳}$ او $\frac{۴}{۵}$ هم مخرجه کوو $\frac{۲}{۳} = \frac{۲}{۳} \times \frac{۵}{۵} = \frac{۱۰}{۱۵}$

او $\frac{۴}{۵} = \frac{۴}{۵} \times \frac{۳}{۳} = \frac{۱۲}{۱۵}$، سره، څرنګه چې د $\frac{۱۰}{۱۵}$ ا و $\frac{۱۲}{۱۵}$ دواړه کسرونه

مساوي مخرجونه لري نو ویلای شو چې نوموړي کسرونه هم مخرج شول په همدې

ډول غواړو د $\frac{۳}{۷}$، $\frac{۲}{۵}$، او $\frac{۵}{۶}$ کسرونو هم مخرج کسرونه په لاس راوړو.

$$\frac{۳}{۷} = \frac{۳ \times ۶ \times ۵}{۷ \times ۶ \times ۵} = \frac{۹۰}{۲۱۰}$$

$$\frac{۲}{۵} = \frac{۲ \times ۷ \times ۶}{۵ \times ۷ \times ۶} = \frac{۸۴}{۲۱۰}$$

$$\frac{۵}{۶} = \frac{۵ \times ۵ \times ۷}{۶ \times ۵ \times ۷} = \frac{۱۷۵}{۲۱۰}$$

په پایله کې د $\frac{۹۰}{۲۱۰}$، $\frac{۸۴}{۲۱۰}$، او $\frac{۱۷۵}{۲۱۰}$ کسرونه په ریاضي کې هم مخرج کسرونه بلل کېږي.

کورنۍ دنده:

لاندې کسرونه هم مخرج کړئ.

۱) – $\frac{۱}{۲}$ او $\frac{۳}{۵}$

۲) $\frac{۳}{۴}$ ، $\frac{۵}{۶}$ او $\frac{۲}{۳}$

د کسرونو اختصار «د یو کسر ساده شکل»

- څوک د اختصار د کلمې مفهوم وایلای شي؟

که چېرې د یوه کسر صورت او مخرج په عین عدد باندې پوره د تقسیم وړ وي. نو د کسر صورت او مخرج هر یو په هم هغه عدد باندې وېشو. کوم نوی کسر چې لاس ته راځي په حقیقت کې د لومړي کسر سره مساوي دی. خو په ظاهر کې کوچنی په نظر راځي. یا هغه معادل کسر دی دا یو حقیقت دی که چېرې د یوه کسر صورت او مخرج په یوه عدد کې پرته له صفر څخه ضرب او یا په یوه عدد باندې ووېشل شي، د کسر په قیمت کې بدلون نه راځي.

$$\frac{۵}{۷} = \frac{۵ \times ۶}{۷ \times ۶} = \frac{۳۰}{۴۲}$$

په دې مثال کې د کسر صورت او مخرج، دواړه په ٦ کې ضرب شوي دي چې د $\frac{۳۰}{۴۲}$ کسر لاس ته راغلی دی چې په حقیقت کې د $\frac{۵}{۷}$ د کسر معادل دی یعنې: $\frac{۳۰}{۴۲} = \frac{۵}{۷}$ ده. د $\frac{۳۰}{۴۲}$ د کسر په اختصار کې لیدل کېږي چې د کسر صورت او مخرج هر یو یې په (٦) باندې پوره د تقسیم وړ دی. نو په دواړو عددونو باندې یو نری خط چې د حذف کولو نښه ده کاږو. د ۳۰ او ۴۲ عددونو خارج قسمت چې په ترتیب سره ۵ او ۷ دي پورته او ښکته یې لیکو یعنې:

$$\frac{\overset{۵}{\cancel{۳۰}}}{\underset{۷}{\cancel{۴۲}}} = \frac{۵}{۷}$$

ځینې وخت دا عملیه څو واري تکراریږي.

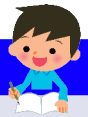

د مثال په ډول: غواړو د $\frac{۴۲۰}{۵۴۰}$ کسر اختصار کړو لومړی د صورت صفر د مخرج صفر سره له منځه وړو (صورت او مخرج پر ۱۰ ویشو).

$$\frac{۴۲\cancel{۰}}{۵۴\cancel{۰}}$$

اوس د اختصار عملیه په أسانۍ سره سرته رسولی شو.

$$\frac{۴۲\cancel{۰}}{۵۴\cancel{۰}} = \frac{\cancel{۴۲}^{\,۷}}{\cancel{۵۴}_{\,\cancel{۲۷}\,۹}} = \frac{۷}{۹}$$

له څو ځلې پرله پسې اختصار څخه وروسته: $\frac{۷}{۹} = \frac{۲۱}{۲۷} = \frac{۴۲}{۵۴} = \frac{۴۲۰}{۵۴۰}$ کېږي.

فعالیتونه

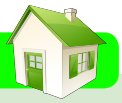

لاندې کسرونه اختصارکړئ؟

$\frac{۷۰۸}{۹۴۲}$ ، $\frac{۳۱۵}{۶۷۲}$ ، $\frac{۱۲۱}{۲۵۳}$ ، $\frac{۱۰۲}{۴۵۳}$ ، $\frac{۴۲}{۶۳}$ ، $\frac{۷۰}{۸۵}$

کورنۍ دنده:

زده کوونکي دې په کور کې د لوست د پاتې فعالیتونو درې پوښتنې په کور کې په خپلو کتابچو کې حل کړي.

د کسرونو پرتله کول

له دوو کسري عددونو $\frac{۲}{۳}$ ۹ او $\frac{۳}{۴}$ ۹ څخه کوم یو لوی او کوم یو کوچنی دی؟

د څو کسرونو د لوی والي او کوچني والي د پرتله کولو لپاره د کسرونو درې ځانګړي حالتونه په نظر کې ونیسئ.

۱- که چیرې مخرجونه مساوي او صورتونه مختلف وي، د هر کسر صورت چې لوی وي هم هغه کسر لوی دی. مثلاً: د $\frac{۷}{۸}$ او $\frac{۵}{۸}$ کسرونو کې $\frac{۷}{۸}$ لوی دی، ځکه چې ۵ < ۷ څخه دی.

۲-که چیرې صورتونه مساوي او مخرجونه مختلف وي، هغه کسرلوی دی چې مخرج یې کوچنی وي مثلاً: په $\frac{۱۲}{۹}$ او $\frac{۱۲}{۷}$ کسرونو کې $\frac{۱۲}{۷}$ لوی دی له $\frac{۱۲}{۹}$ څخه یا $\frac{۱۲}{۹}$ کوچنی دی له $\frac{۱۲}{۷}$ څخه.

۳- که چیرې صورتونه او مخرجونه مختلف وي، لومړی یې هم مخرج کوو وروسته له هغه د لومړي او دویم حالت په ډول یې پرتله کوو.

مثلاً $\frac{۵}{۷}$ او $\frac{۲}{۳}$ کسرونه پرتله کړئ.

څرنګه چې صورتونه او مخرجونه مختلف دي، نو کسرونه په لاندې ډول هم مخرج کوو.

او د لومړي حالت په شان یې پرتله کوو:

$$\frac{۲}{۳} = \frac{۷\times۲}{۷\times۳} = \frac{۱۴}{۲۱}$$

$$\frac{۵}{۷} = \frac{۳\times۵}{۳\times۷} = \frac{۱۵}{۲۱}$$

$$\frac{۱۵}{۲۱} > \frac{۱۴}{۲۱}$$

$$\frac{۵}{۷} > \frac{۲}{۳}$$

نو ویلی شو:

یاددښت

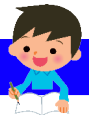

هرکسر ښايي چې له لاندې دريو حالتونو څخه يو حالت ولري!

۱- که چېرې د کسر صورت له مخرج څخه کوچنی وي، نوموړی کسر له (۱) څخه کوچنی دی. لکه د $\frac{۹}{۱۱}$ کسر چې له يو څخه کوچنی دی او واقعي کسر بلل کېږي.

۲-که چيرې د يوه کسر صورت له مخرج څخه لوی وي، لکه: د $\frac{۵}{۳} = ۱\frac{۲}{۳}$ غير واقعي کسر دی، چې له (۱) څخه لوی دی.

۳- که چيرې د کسر صورت او مخرج سره مساوي وي، هغه کسر مساوي له يوه واحد سره دی. لکه: $\frac{۸}{۸} = ۱$

فعالیتونه

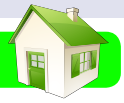

لاندې کسرونه يو له بل سره پرتله کړئ.

۱ – $\frac{۵}{۷}$ او $\frac{۴}{۵}$ ۲– $\frac{۱۳}{۵}$ او $۲\frac{۳}{۵}$

کورنۍ دنده:

لاندې کسرونه يو له بل سره پرتله کړئ.

$\frac{۱۳}{۵}$ او $\frac{۱۳}{۷}$ ، $\frac{۲۰}{۱۹}$ او $\frac{۲۲}{۱۹}$ ، $\frac{۱۱۷}{۱۷}$ او $\frac{۸۲}{۸۲}$

پوښتنې

۱- دیوې افغانۍ $\frac{۱}{۴}$ (څلورمه) برخه څو پوله کیږي ؟

۲- یوه ثانیه دیوه ساعت څوومه برخه ده ؟

۳- یو (۱) سانتي متر دیو کیلومتر څوومه برخه ده ؟

۴- په لاندې کسرونو کې کوم یو یې لوی او کوم یو یې کوچنی دی؟

$\frac{۱}{۲}$ او $\frac{۳}{۴}$ ، $\frac{۱۱}{۲۵}$ او $\frac{۷}{۱۱}$ ، $\frac{۷}{۹}$ او $\frac{۷}{۱۱}$ ، $\frac{۵}{۸}$ او $\frac{۷}{۸}$

۵- د تجنیس کولو څخه وروسته لاندې کسرونه پرتله کړئ.

$\frac{۲}{۳}$ او $\frac{۴}{۷}$ ، $\frac{۳}{۷}$ او $\frac{۵}{۶}$ ، $\frac{۳}{۴}$ او $\frac{۱}{۲}$

$\frac{۵}{۶}$ ، $\frac{۳}{۵}$ او $\frac{۴}{۷}$ ، $\frac{۱}{۸}$ ، $\frac{۹}{۱۰}$ او $\frac{۴}{۵}$

٦- لاندې تش ځایونه په مناسبو عددونو سره ډک کړئ، تر څو دواړه کسرونه مساوي شي.

$\frac{۲}{۳} = \frac{۴}{\square}$ ، $\frac{۷}{۱۱} = \frac{\square}{۴۴}$ ، $\frac{۳}{۵} = \frac{۱۰۵}{\square}$ ، $\frac{۵}{۷} = \frac{\square}{۷۰۰}$

۷- لاندې غیر واقعي کسرونه په مخلوط عددونو واړوئ.

$\frac{۷}{۲}$ ، $\frac{۲۴}{۵}$ ، $\frac{۹۵}{۱۵}$ ، $\frac{۶۴۲}{۱۱}$ ، $\frac{۳۴۵}{۴}$ ، $\frac{۱۰۷}{۸}$ ، $\frac{۱۷۰}{۹}$ ، $\frac{۸۹۸}{۱۲}$

کورنۍ دنده:

$\frac{۷}{۹}$ ۴ ، $\frac{۵}{۷}$ ۳ مخلوط عددونه او همدارنګه د $\frac{۳}{۷}$ ۴ او $\frac{۱}{۲}$ ۵ مخلوط عددونه په غیر واقعي کسرونو بدل کړئ او بیایې سره پرتله کړئ

د عام کسر جمع او تفریق

- کوم کسرونو ته مختلف المخرج کسرونه وايي؟
- مختلف المخرج کسرونه څه ډول جمع او تفریق کولی شو؟

د عام کسر په جمع او تفریق کې لومړی کسرونه هم مخرج بیا صورتونه جمع او یا تفریق کوو او پریو مخرج یې لیکو. د مثال په ډول:

$$\frac{۳}{۴}+\frac{۲}{۳}+\frac{۱}{۵}=\frac{۳\times ۵\times ۳}{۴\times ۵\times ۳}+\frac{۲\times ۵\times ۴}{۳\times ۵\times ۴}+\frac{۱\times ۳\times ۴}{۵\times ۳\times ۴}$$

$$=\frac{۴۵}{۶۰}+\frac{۴۰}{۶۰}+\frac{۱۲}{۶۰}=\frac{۹۷}{۶۰}$$

$$\frac{۷}{۸}-\frac{۴}{۵}=\frac{۵\times ۷}{۵\times ۸}-\frac{۸\times ۴}{۸\times ۵}=\frac{۳۵}{۴۰}-\frac{۳۲}{۴۰}=\frac{۳}{۴۰}$$

د مخلوط عددونو په جمع او تفریق کې کولای شو چې صحیح عددونه او کسري عددونه بېل بېل جمع یا تفریق کړو. مثال:

۱-

$$۲\frac{۳}{۵}+۵\frac{۷}{۸}+۶\frac{۵}{۹}=(۲+۵+۶)+\frac{۳}{۵}+\frac{۷}{۸}+\frac{۵}{۹}$$

$$=۱۳+\frac{۳}{۵}+\frac{۷}{۸}+\frac{۵}{۹}=۱۳+\frac{۲۱۶+۳۱۵+۲۰۰}{۳۶۰}$$

$$=۱۳+\frac{۷۳۱}{۳۶۰}=۱۳+۲\frac{۱۱}{۳۶۰}=۱۵\frac{۱۱}{۳۶۰}$$

۲- $۴\frac{۱۷}{۱۱۷} = \frac{۱۰۸ - ۹۱}{۱۱۷} + ۴ = (\frac{۱۲}{۱۳} - \frac{۷}{۹}) + (۹-۵) = ۵\frac{۷}{۹} - ۹\frac{۱۲}{۱۳}$

۳- $۲\frac{۵}{۹} = ۲ + \frac{۵}{۹} = ۲ + \frac{۵}{۹} + (۶-۴) = ۴- ۶\frac{۵}{۹}$

که چیرې د دوو کسرونو په تفریق کې د مفروق واقعي کسر د مفروق منه څخه لوی وي، په دې صورت کې یو واحد له صحیح عدد څخه پور واخلئ او یا کسر غیر واجب کړئ. که چیرې مفروق صحیح عدد وي (۱) واحد د کسر په ډول لکه: $۰ = \frac{۵}{۵} = \frac{۳}{۳} = \frac{۸}{۸} = ۱$ په کسر سره یې بدل او بیا یې تفریق کړئ.

لومړی مثال

$$۹\frac{۳}{۸} - ۴\frac{۵}{۶} = ۸ + (\frac{۸}{۸} + \frac{۳}{۸}) - ۴\frac{۵}{۶} = ۸\frac{۱۱}{۸} - ۴\frac{۵}{۶}$$

څرنګه چې په پورته مثال کې د مفروق منه د کسر مخرج ۸ دی له دې امله $۱ = \frac{۸}{۸}$ په پام کې نیسو

$$۸ - ۴ + (\frac{۱۱}{۸} - \frac{۵}{۶}) = ۴ + \frac{۶ \times ۱۱ - ۸ \times ۵}{۴۸} = ۴ + (\frac{۶۶-۴۰}{۴۸}) = ۴\frac{۲۶}{۴۸}$$

۱- ۱- **یاددښت**: په $۹\frac{۵}{۴} - ۴\frac{۵}{۶}$ مثال کې د (۹) عدد په $۸ + \frac{۸}{۸}$ باندې بدل شوی چې $\frac{۸}{۸}$ د واحد (۱) په حیث د $\frac{۳}{۸}$ کسر سره جمع شي.

له اختصار کولو وروسته لرو چې:

$$۴\frac{۱۳}{۲۴} = ۴\frac{\overset{۱۳}{\cancel{۲۶}}}{\underset{۲۴}{\cancel{۴۸}}} =$$

دویم مثال

$$۴\frac{۸}{۵۳} = ۷\frac{۴۵}{۵۳} - ۱۱\frac{۵۳}{۵۳} = -۷\frac{۴۵}{۵۳} + ۱۱\frac{۵۳}{۵۳} = ۱۲ - ۷\frac{۴۵}{۵۳}$$

فعالیتونه

جمع او تفریق یې کړئ.

$$۴\frac{۱}{۴} + ۲\frac{۱}{۲} = ?$$

$$۳\frac{۷}{۸} - ۱\frac{۳}{۸} = ?$$

$$\frac{۸}{۹} + ۱۰\frac{۵}{۶} + ۳ = ?$$

کورنۍ دنده:

لاندې پوښتنې په خپلو کتابچو کې حل کړئ.

$$\frac{۷}{۵} + \frac{۱}{۲} + ۴ = ?$$

$$\frac{۸}{۹} - \frac{۳}{۷} = ?$$

لاندې پوښتنه په خپلو کورنو کې حل او له ځانه سره یې راوړئ.

$$\frac{۹}{۱۲} + ۲\frac{۳}{۸} + ۲\frac{۱}{۵} = ?$$

پوښتنې

۱. یوه سړي د خپلو پیسو په $\frac{۳}{۸}$ برخه سودا واخېسته معلوم کړئ دهغه دپیسودکسر څوومه برخه پاتې ده .

۲. ددوو ښارونو تر منځ واټن ۱۶ کیلومتره دی یو بایسکیل چلوونکي په لومړي ساعت کې $۲\frac{۳}{۴}$ برخه او په دویم ساعت کې $۱\frac{۲}{۸}$ کیلومتره واټن وهلی ده څومره واټن لاره ورته پاتې ده؟

۳. یوه بزګر په لومړۍ ورځ د خپلې ځمکې نیمایي برخه، په دویمه ورځ څلورمه برخه یوه کړې ده، معلوم کړئ چې د پټې څوومه برخه یوه شوې او څوومه برخه یې پاتې ده؟

د عام کسر ضرب او تقسیم

د کسر ضرب

• په مخلوط عددونو کې د ضرب او تقسیم عملیې څرنګه سرته رسوو؟

د یوه کسر ضربول له بل کسر سره چې صحیح عدد ولري لومړی کسرونه په غیر واقعي کسرونو بدلوو او بیا د ضرب عملیه سر ته ورسوئ په داسې حال کې چې صورت په صورت او مخرج په مخرج کې ضربیږي.که چیرې د یوه کسر صورت او مخرج د بل کسر له صورت او مخرج سره اختصاریدلای شي اختصار یې کړئ، بیا د صورتونو د ضرب حاصل د مخرجونو د ضرب په حاصل باندې ولیکئ.

مثلاً:

لومړی مثال

$$۳\frac{۵}{۶} \times ۲\frac{۱۰}{۱۳} = \frac{۲۳}{\cancel{۶}_{۱}} \times \frac{\cancel{۳۶}^{۶}}{۱۳} = \frac{۲۳\times۶}{۱\times۱۳} = \frac{۱۳۸}{۱۳} = ۱۰\frac{۸}{۱۳}$$

دویم مثال

$$۲\times۲۵\frac{۷}{۳۵} = \frac{\cancel{۲۵}^{۵}}{۱} \times \frac{\cancel{۷۷}^{۱۱}}{\cancel{۳۵}_{\cancel{۵}_{۱}}} = \frac{۵\times۱۱}{۱\times۱} = ۵\times۱۱ = ۵۵$$

د عام کسر تقسیم

د یوه عام کسر تقسیم پربل کسر باندې لومړی کسرونه غیر واجب کوو، بیا مقسوم لیکو او د هغه څخه وروسته د تقسیم علامه په ضرب بدله او مقسوم علیه معکوسوو بیا د ضرب د عملیې په توګه صورت په صورت کې او مخرج په مخرج کې ضربوو.

لومړی مثال

$$\frac{۷}{۸} \div \frac{۱}{۴} = \frac{۷}{\cancel{۸}_{۲}} \times \frac{\cancel{۴}^{۱}}{۱} = \frac{۷\times۱}{۲\times۱} = \frac{۷}{۲} = ۳\frac{۱}{۲}$$

دویم مثال

$$۲\frac{۳}{۵} \div ۶\frac{۷}{۸} = \frac{۱۳}{۵} \div \frac{۵۵}{۸} = \frac{۱۳}{۵} \times \frac{۸}{۵۵} = \frac{۸\times۱۳}{۵۵\times۵} = \frac{۱۰۴}{۲۷۵}$$

دریم مثال درې پیپونه په نظر کې نیسو په لومړی پیپ کې ۴۵۰ لیتره او به په دویم پیپ کې دلومړي پیپ $\frac{۷}{۹}$ په اندازه او دریم پیپ د دویم پیپ د $\frac{۵}{۷}$ په اندازه او به لري د دویم او دریمو پیپونو د اوبو مجموعه معلومه کړئ. حل:

د دویم پیپ د اوبو مقدار $= ۴۵۰ \times \frac{۷}{۹} = \frac{۴۵۰ \times ۷}{۹} = ۵۰ \times ۷ =$ ۳۵۰ لیتره

د دریم پیپ د اوبو مقدار $= ۳۵۰ \times \frac{۵}{۷} = \frac{۳۵۰ \times ۵}{۷} = ۵۰ \times ۵ =$ ۲۵۰ لیتره

د دویم او دریم پیپونو د اوبو مجموعه = ۳۵۰ لیتره + ۲۵۰ لیتره = ۶۰۰ لیتره

فعالیتونه

د لاندې عملیو دضرب او تقسیم حاصل پیدا کړئ.

$$۳۰ \times ۳\frac{۲۶}{۲۹} \times ۲\frac{۹}{۱۰} = ?$$

$$۱\frac{۱}{۲} \times ۲\frac{۲}{۳} \times \frac{۴}{۵} = ?$$

$$۴\frac{۱}{۲} \times ۱۵ = ?$$

$$۸\frac{۱}{۲} \div ۲\frac{۱}{۴} = ?$$

$$۱\frac{۱۲}{۱۳} \div ۲\frac{۵}{۶} = ?$$

$$۴۹ \div ۲\frac{۱}{۳} = ?$$

کورنۍ دنده:

لاندې پوښتنې په خپلو کتابچو کې حل کړئ.

$$۱\frac{۳}{۴} \times ۶\frac{۲}{۷} \times ۷\frac{۳}{۵} = ?$$

$$۳\frac{۸}{۹} \div ۷\frac{۲}{۵} = ?$$

پوښتنې:

۱- دیوه ټوکر $\frac{۳}{۵}$ بر خه ۲۷۰۰ افغانۍ کېږي دټول ټوکر قیمت پیدا کړئ.

۲- یوه سړی د یو متر ټوکر $\frac{۳}{۵}$ برخه راونیوله که د یو متر قیمت ۸۲ افغانۍ وي د رانیول شوي ټوکر قیمت معلوم کړئ.

۳- د $۲\frac{۱}{۲}$ متر ټوکر قیمت $۹۵۴\frac{۳}{۸}$ افغانۍ دی. دیو متر ټوکر قیمت معلوم کړئ.

۴- د یوه پیپ $\frac{۵}{۸}$ برخه داوبو څخه ډکه ده، د پیپ دډکولو لپاره ۴۸ سطله نورې اوبه په کار دي، په ټول پیپ کې به څو سطله اوبه ځایېږي؟

۵- د احمد د قدمونو اوږدوالی $۴\frac{۱}{۲}$ دیسي متره دی، که د دوی د کور له دروازې څخه تر جومات پورې $۲۱۴۵\frac{۱}{۶}$ دیسي متره واټن وي احمد له جومات څخه تر کور ه پورې څو قدمه اخلي؟

۶- د یو کیلوګرام انارو قیمت $۱۷\frac{۳}{۵}$ افغانۍ دی، په $۲۶۵\frac{۳}{۷}$ افغانیو څو کیلوګرامه انار اخیستلای شو؟

۷-

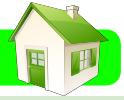

د چای د یوه صندوق کتله ۳۳۰۰۰ ګرامه ده، د صندوق $\frac{۳}{۵}$ برخه څو کیلو ګرام کتله لري؟

کورنۍ دنده:

یوه سړي د یوه جریب ځمکې $\frac{۴}{۵}$ برخه په ۱۲۵۰۰ افغانۍ راونیوله د یوه جریب ځمکې بیه معلومه کړی؟

مرکب کسر (کسر الکسر)

تاسو په تیر ټولګي کې د کسرالکسر په مفهوم پوه شوي یاست، اوس غواړو چې د د نوموړي کسر خلورګونې عملیې په ترتیب سره سرته ورسوو.

د کسر الکسر جمع او تفریق

کسرالکسر څه ډول کسرته ویل کیږي؟

آیا د کسرالکسر جمع د عام کسر دجمعې په څیرده ؟

الف: د کسر الکسر جمع:

لاندې مثالونو ته پاملرنه وکړئ.

لومړی مثال: د $\frac{\frac{۳}{۴}}{\frac{۲}{۳}}$ کسر الکسر د $\frac{\frac{۱}{۲}}{\frac{۱}{۳}}$ کسر الکسر سره په لاندې ډول جمع کوو.

حل په لومړی طریقه:

لومړی هر یو کسر الکسر په ساده کسر بدلوو.

$$\frac{\frac{۳}{۴}}{\frac{۲}{۳}} + \frac{\frac{۱}{۲}}{\frac{۱}{۳}} = ?$$

$$\frac{\frac{۳}{۴}}{\frac{۲}{۳}} = \frac{۳}{۴} \div \frac{۲}{۳} = \frac{۳}{۴} \times \frac{۳}{۲} = \frac{۹}{۸}$$

$$\frac{\frac{۱}{۲}}{\frac{۱}{۳}} = \frac{۱}{۲} \div \frac{۱}{۳} = \frac{۱}{۲} \times \frac{۳}{۱} = \frac{۳}{۲}$$

وروسته لاسته راغلي کسرونه جمع کوو.

$$\frac{۹}{۸} + \frac{۳}{۲} = \frac{۱ \times ۹ + ۴ \times ۳}{۸} = \frac{۹ + ۱۲}{۸} = \frac{۲۱}{۸} = ۲\frac{۵}{۸}$$

$$\frac{\frac{۳}{۴}}{\frac{۲}{۳}} + \frac{\frac{۱}{۲}}{\frac{۱}{۳}} = ۲\frac{۵}{۸}$$

یایې په لاندې توګه جمع کولای شو:

حل په دویمه طریقه:

$$\frac{\frac{۳}{۴}}{\frac{۲}{۳}} + \frac{\frac{۱}{۲}}{\frac{۱}{۳}} = \frac{۳}{۴} \div \frac{۲}{۳} + \frac{۱}{۲} \div \frac{۱}{۳}$$

$$= \frac{۳}{۴} \times \frac{۳}{۲} + \frac{۱}{۲} \times \frac{۳}{۱}$$

$$\frac{\frac{۳}{۴}}{\frac{۲}{۳}} + \frac{\frac{۱}{۲}}{\frac{۱}{۳}} = \frac{۹}{۸} + \frac{۳}{۲} = \frac{۱ \times ۹ + ۴ \times ۳}{۸} = \frac{۹ + ۱۲}{۸} = \frac{۲۱}{۸} = ۲\frac{۵}{۸}$$

دویم مثال: د $\frac{\frac{۱}{۲}}{\frac{۳}{۴}}$ کسر الکسر له $\frac{\frac{۱}{۴}}{\frac{۱}{۳}}$ کسر الکسر سره جمع کړئ.

حل:

$$\frac{\frac{۱}{۲}}{\frac{۳}{۴}} + \frac{\frac{۱}{۴}}{\frac{۱}{۳}} = ?$$

$$\frac{\frac{۱}{۲}}{\frac{۳}{۴}} + \frac{\frac{۱}{۴}}{\frac{۱}{۳}} = \frac{۱}{۲} \div \frac{۳}{۴} + \frac{۱}{۴} \div \frac{۱}{۳}$$

$$= \frac{۱}{\cancel{۲}_{۱}} \times \frac{\cancel{۴}^{۲}}{۳} + \frac{۱}{۴} \times \frac{۳}{۱} = \frac{۱\times۲}{۱\times۳} + \frac{۱\times۳}{۴\times۱} = \frac{۲}{۳} + \frac{۳}{۴} = \frac{۲\times۴+۳\times۳}{۱۲} = \frac{۸+۹}{۱۲} = \frac{۱۷}{۱۲}$$

$$\frac{\frac{۱}{۲}}{\frac{۳}{۴}} + \frac{\frac{۱}{۴}}{\frac{۱}{۳}} = ۱\frac{۵}{۱۲}$$

د پورته مثالونو د حل څخه کولای شو، ووایو:

د کسر الکسر په جمع کې لومړی هر یو کسر الکسر په ساده کسر بدلوو وروسته د عام کسر د جمعې په څېرې جمع کوو.

فعالیتونه

لاندې د کسر الکسر پوښتنې جمع کړئ.

۱- $\dfrac{\frac{۲}{۶}}{\frac{۳}{۱۵}} + \dfrac{\frac{۴}{۵}}{\frac{۱}{۵}} = ?$

۲- $\dfrac{\frac{۳}{۶}}{\frac{۷}{۱۴}} + \dfrac{\frac{۲}{۳}}{\frac{۵}{۱}} = ?$

کورنۍ دنده:

لاندې کسر الکسرونه جمع کړئ.

۱- $\dfrac{\frac{۲}{۳}}{\frac{۳}{۴}} + \dfrac{\frac{۵}{۶}}{\frac{۶}{۸}} = ?$

۲- $\dfrac{۴}{\frac{۳}{۴}} + \dfrac{۳}{\frac{۱}{۲}} = ?$

پوښتنې

لاندې کسر الکسرونه جمع کړئ.

$$\frac{\frac{۴}{۵}}{\frac{۸}{۱۰}} + \frac{\frac{۳}{۶}}{\frac{۴}{۸}} = ?$$ ،

$$\frac{\frac{۲}{۴}}{\frac{۳}{۴}} + \frac{\frac{۱}{۲}}{\frac{۱}{۴}} = ?$$ ،

$$\frac{\frac{۱}{۲}}{\frac{۳}{۱}} + \frac{\frac{۲}{۳}}{۲} = ?$$

$$\frac{\frac{۳}{۲}}{\frac{۱}{۵}} + \frac{\frac{۲}{۴}}{\frac{۴}{۸}} = ?$$ ،

$$\frac{\frac{۷}{۲۱}}{\frac{۲}{۳}} + \frac{\frac{۶}{۸}}{\frac{۲}{۳}} = ?$$ ،

$$\frac{\frac{۹}{۱۲}}{\frac{۱۸}{۲۴}} + \frac{\frac{۲}{۶}}{\frac{۱}{۲}} = ?$$

$$\frac{\frac{۳}{۶}}{\frac{۷}{۱۴}} + \frac{\frac{۲}{۳}}{\frac{۵}{۱۰}} = ?$$ ،

$$\frac{\frac{۱۱}{۲۲}}{\frac{۱۰}{۱۵}} + \frac{\frac{۱۰}{۲۵}}{\frac{۵}{۱۰}} = ?$$ ،

$$\frac{\frac{۲۰}{۳۰}}{\frac{۵۰}{۱۰۰}} + \frac{\frac{۱۵}{۳۰}}{\frac{۵}{۱۰}} = ?$$

ب) د کسرالکسر تفریق

- آیا د کسرالکسر تفریق د عام کسر د تفریق په څیر ده ؟

لومړی مثال: د $\frac{\frac{۴}{۵}}{\frac{۱}{۲}}$ کسر الکسر د $\frac{\frac{۳}{۴}}{\frac{۱}{۳}}$ له کسر الکسر څخه تفریق کړئ.

$$\frac{\frac{۳}{۴}}{\frac{۱}{۳}} - \frac{\frac{۴}{۵}}{\frac{۱}{۲}} = ?$$

حل په لومړۍ طریقه:

لومړی هر یو کسرالکسر ساده کوو.

$$\frac{\frac{۳}{۴}}{\frac{۱}{۳}} = \frac{۳}{۴} \div \frac{۱}{۳} = \frac{۳}{۴} \times \frac{۳}{۱} = \frac{۹}{۴}$$

$$\frac{\frac{۴}{۵}}{\frac{۱}{۲}} = \frac{۴}{۵} \div \frac{۱}{۲} = \frac{۴}{۵} \times \frac{۲}{۱} = \frac{۸}{۵}$$

وروسته د مفروق لاسته راغلی کسر د مفروق منه څخه تفریق کوو.

$$\frac{\frac{۳}{۴}}{\frac{۱}{۳}} - \frac{\frac{۴}{۵}}{\frac{۱}{۲}} = \frac{۹}{۴} - \frac{۸}{۵} = \frac{۵ \times ۹ - ۴ \times ۸}{۲۰} = \frac{۴۵ - ۳۲}{۲۰} = \frac{۱۳}{۲۰}$$

دویمه طریقه

$$\frac{\frac{۳}{۴}}{\frac{۱}{۳}} - \frac{\frac{۴}{۵}}{\frac{۱}{۲}} = \frac{۳}{۴} \div \frac{۱}{۳} - \frac{۴}{۵} \div \frac{۱}{۲} = \frac{۳}{۴} \times \frac{۳}{۱} - \frac{۴}{۵} \times \frac{۲}{۱}$$

$$= \frac{۹}{۴} - \frac{۸}{۵} = \frac{۵ \times ۹ - ۴ \times ۸}{۲۰} = \frac{۴۵ - ۳۲}{۲۰} = \frac{۱۳}{۲۰}$$

دویم مثال: د $\frac{\frac{۲}{۴}}{\frac{۳}{۴}}$ کسر الکسر د $\frac{\frac{۵}{۶}}{\frac{۶}{۹}}$ له کسر الکسر څخه په لاندې ډول تفریق کېږي.

حل:

$$\frac{\frac{۵}{۶}}{\frac{۶}{۹}} - \frac{\frac{۲}{۴}}{\frac{۳}{۴}} = \frac{۵}{۶} \div \frac{۶}{۹} - \frac{۲}{۴} \div \frac{۳}{۴} = \frac{۵}{\cancel{۶}_{۲}} \times \frac{\cancel{۹}^{۱}}{\cancel{۶}_{۲}} - \frac{۲}{\cancel{۴}_{۱}} \times \frac{\cancel{۴}^{۱}}{۳}$$

$$\frac{۵}{۴} - \frac{۲}{۳} = \frac{۳ \times ۵ - ۴ \times ۲}{۱۲} = \frac{۱۵ - ۸}{۱۲} = \frac{۷}{۱۲}$$

د پورته مثالونو د حل څخه کولای شو چې ووایو:

د کسر الکسر په تفریق کې د جمعې په شان، لومړی هر یو کسر الکسر ساده کوو بیا د عام کسر د تفریق د عملیې په ډول تفریق کوو.

فعالیتونه

د پورته مثالونو څخه په کاراخستنې لاندې کسر الکسرونه تفریق کړئ.

$$\frac{\frac{۷}{۹}}{\frac{۲}{۶}} - \frac{\frac{۷}{۸}}{\frac{۱}{۳}} = ?$$

$$\frac{\frac{۱}{۲}}{\frac{۷}{۲۱}} - \frac{\frac{۸}{۱۲}}{\frac{۱}{۴}} = ?$$

کورنۍ دنده:

لاندې کسر الکسرونه تفریق کړئ.

$$\frac{\frac{۴}{۳}}{\frac{۱}{۲}} - \frac{\frac{۱۳}{۳}}{\frac{۴}{۳}} = ?$$

$$\frac{\frac{۳}{۴}}{\frac{۱}{۴}} - \frac{\frac{۷}{۲}}{\frac{۳}{۲}} = ?$$

پوښتنې

د لاندې کسرالکسرونود تفریق حاصل پیدا کړئ.

$$\frac{\frac{۹}{۱۰}}{\frac{۴}{۵}} - \frac{\frac{۴}{۶}}{\frac{۸}{۱۲}} = ?$$

$$\frac{\frac{۲۰}{۳۰}}{\frac{۵۰}{۱۰۰}} - \frac{\frac{۱۵}{۳۰}}{\frac{۵}{۱۰}} = ?$$

$$\frac{\frac{۵}{۶}}{\frac{۳}{۹}} - \frac{\frac{۱۱}{۳۳}}{\frac{۲}{۳}} = ?$$

$$\frac{\frac{۳}{۲}}{\frac{۱}{۵}} - \frac{\frac{۲}{۴}}{\frac{۴}{۸}} = ?$$

$$\frac{\frac{۲}{۳}}{\frac{۵}{۱۰}} - \frac{\frac{۱}{۳}}{\frac{۵}{۱۰}} = ?$$

د کسر الکسر (مرکبو کسرونو) ضرب او تقسیم

الف: د کسر الکسر ضرب:

• څوک ویلای شي چې د کسر الکسر ضرب دعام کسر دضرب سره څه توپیر لري ؟ لاندې مثالونو ته پاملرنه وکړئ.

لومړی مثال: د $\frac{\frac{۱}{۲}}{\frac{۱}{۳}}$ کسر الکسر د $\frac{\frac{۳}{۴}}{\frac{۲}{۳}}$ کسر الکسر سره په لاندې ډول ضربوو.

لومړی د کسر الکسر د هر یوه اجزاوې په ساده کسر بدلوو.

$$\frac{\frac{۱}{۲}}{\frac{۱}{۳}} \times \frac{\frac{۳}{۴}}{\frac{۲}{۳}} = \quad ?$$

$$\frac{\frac{۱}{۲}}{\frac{۱}{۳}} = \frac{۱}{۲} \div \frac{۱}{۳} = \frac{۱}{۲} \times \frac{۳}{۱} = \frac{۳}{۲}$$

$$\frac{\frac{۳}{۴}}{\frac{۲}{۳}} = \frac{۳}{۴} \div \frac{۲}{۳} = \frac{۳}{۴} \times \frac{۳}{۲} = \frac{۹}{۸}$$

وروسته لاسته راغلي کسرونه د ($\frac{۳}{۲}$ ، $\frac{۹}{۸}$) د عامو کسرونو د ضرب په څېر ضربوو.

$$\frac{\frac{۱}{۲}}{\frac{۱}{۳}} \times \frac{\frac{۳}{۴}}{\frac{۲}{۳}} = \frac{۳}{۲} \times \frac{۹}{۸} = \frac{۳ \times ۹}{۲ \times ۸} = \frac{۲۷}{۱۶} = ۱\frac{۱۱}{۱۶}$$

دویمه طریقه

$$\frac{\frac{۱}{۲}}{\frac{۱}{۳}} \times \frac{\frac{۳}{۴}}{\frac{۲}{۳}} = \left(\frac{۱}{۲} \div \frac{۱}{۳}\right) \times \left(\frac{۳}{۴} \div \frac{۲}{۳}\right) = \left(\frac{۱}{۲} \times \frac{۳}{۱}\right) \times \left(\frac{۳}{۴} \times \frac{۳}{۲}\right)$$

$$= \frac{۳}{۲} \times \frac{۹}{۸} = \frac{۲۷}{۱۶} = ۱\frac{۱۱}{۱۶}$$

دویم مثال: د $\frac{\frac{۴}{۵}}{\frac{۱}{۲}}$ کسر الکسر د $\frac{\frac{۲}{۷}}{\frac{۱}{۶}}$ له کسرالکسرسره په لاندې ډول ضربوو.

حل:

$$\frac{\frac{۴}{۵}}{\frac{۱}{۲}} \times \frac{\frac{۲}{۷}}{\frac{۱}{۶}} = ?$$

$$\frac{\frac{۴}{۵}}{\frac{۱}{۲}} = \frac{۴}{۵} \div \frac{۱}{۲} = \frac{۴}{۵} \times \frac{۲}{۱} = \frac{۸}{۵}$$

$$\frac{\frac{۲}{۷}}{\frac{۱}{۶}} = \frac{۲}{۷} \div \frac{۱}{۶} = \frac{۲}{۷} \times \frac{۶}{۱} = \frac{۱۲}{۷}$$

$$\frac{\frac{۴}{۵}}{\frac{۱}{۲}} \times \frac{\frac{۲}{۷}}{\frac{۱}{۶}} = \frac{۸}{۵} \times \frac{۱۲}{۷} = \frac{۹۶}{۳۵} = ۲\frac{۲۶}{۳۵}$$

د پورته مثالونو د حل څخه کولای شو ووایو:

د کسر الکسر په ضرب کې لومړی هر کسرالکسر په ساده کسر بدلوو،

وروسته د کسر د ضرب د عملیې په ډول عملیه سر ته رسوو.

فعالیتونه

د حل شویو مثالونو په کار اخیستنې سره لاندې کسرالکسرونه ضرب کړئ.

۱- $\frac{\frac{۳}{۴}}{\frac{۱}{۴}} \times \frac{\frac{۵}{۸}}{\frac{۱}{۳}} = ?$

۲- $\frac{\frac{۶}{۸}}{\frac{۲}{۴}} \times \frac{\frac{۱}{۶}}{\frac{۵}{۹}} = ?$

کورنۍ دنده:

لاندې کسر الکسرونه یوله بل سره ضرب کړئ.

۱- $\frac{\frac{۶}{۷}}{\frac{۹}{۱۲}} \times \frac{\frac{۹}{۱۰}}{\frac{۱۲}{۱۴}} = ?$ ،

۲- $\frac{\frac{۱۹}{۲}}{\frac{۷}{۴}} \times \frac{\frac{۱۲}{۵}}{\frac{۳}{۴}} = ?$

پوښتنې

لاندې کسر الکسرونه یوله بل سره ضرب کړئ.

$$\frac{\frac{۲}{۳}}{\frac{۴}{۷}} \times \frac{۸}{\frac{۳}{۱۰}} = ?$$

$$\frac{۳}{\frac{۱}{۴}} \times \frac{\frac{۱}{۷}}{۳} = ?$$

$$\frac{\frac{۲}{۹}}{\frac{۴}{۳}} \times \frac{\frac{۴}{۵}}{\frac{۸}{۹}} = ?$$

$$\frac{\frac{۱}{۲}}{۳} \times \frac{۴}{\frac{۳}{۴}} = ?$$

$$\frac{\frac{۱}{۲}}{\frac{۱}{۴}} \times \frac{\frac{۵}{۱۲}}{\frac{۲}{۴}} = ?$$

$$\frac{۷}{\frac{۱}{۶}} \times \frac{\frac{۱۰}{۱۱}}{\frac{۵}{۷}} = ?$$

ب: د کسر الکسر تقسیم:

• آیا د کسرالکسر تقسیم د عام کسر د تقسیم سره څه توپیر لري؟
لاندې مثالونوته پاملرنه وکړئ.

لومړی مثال: د $\frac{\frac{۱}{۴}}{\frac{۳}{۴}}$ **کسر الکسر پر** $\frac{\frac{۱}{۸}}{\frac{۱}{۶}}$ **کسر الکسر باندې په لاندې ډول وېشو:**

حل: په لومړی طریقه: لومړی هر یو کسرالکسر د هغوی په ساده کسرونو سره بدلوو.

$$\frac{\frac{۱}{۴}}{\frac{۳}{۴}} \div \frac{\frac{۱}{۸}}{\frac{۱}{۶}} = ?$$

$$\frac{\frac{۱}{۴}}{\frac{۳}{۴}} = \frac{۱}{۴} \div \frac{۳}{۴} = \frac{۱}{\cancel{۴}_{۱}} \times \frac{\cancel{۴}^{۱}}{۳} = \frac{۱}{۳}$$

$$\frac{\frac{۱}{۸}}{\frac{۱}{۶}} = \frac{۱}{۸} \div \frac{۱}{۶} = \frac{۱}{\cancel{۸}_{۴}} \times \frac{\cancel{۶}^{۳}}{۱} = \frac{۳}{۴}$$

وروسته د $\frac{۱}{۳}$ **کسر پر** $\frac{۳}{۴}$ **کسر باندې وېشو.**

$$\frac{\frac{۱}{۴}}{\frac{۳}{۴}} \div \frac{\frac{۱}{۸}}{\frac{۱}{۶}} = \frac{۱}{۳} \div \frac{۳}{۴} = \frac{۱}{۳} \times \frac{۴}{۳} = \frac{۴}{۹}$$

حل: دویمه طریقه

$$\frac{\frac{۱}{۴}}{\frac{۳}{۴}} \div \frac{\frac{۱}{۸}}{\frac{۱}{۶}} = \left(\frac{۱}{۴} \div \frac{۳}{۴}\right) \div \left(\frac{۱}{۸} \div \frac{۱}{۶}\right)$$

$$\frac{\frac{۱}{۴}}{\frac{۳}{۴}} \div \frac{\frac{۱}{۸}}{\frac{۱}{۶}} = \left(\frac{۱}{\cancel{۴}_{۱}} \times \frac{\cancel{۴}^{۱}}{۳}\right) \div \left(\frac{۱}{\cancel{۸}_{۴}} \times \frac{\cancel{۶}^{۳}}{۱}\right) = \frac{۱}{۳} \div \frac{۳}{۴} = \frac{۱}{۳} \times \frac{۴}{۳} = \frac{۴}{۹}$$

دویم مثال: د $\frac{\frac{۲۵}{۴}}{\frac{۵}{۲}}$ **کسر الکسر پر** $\frac{\frac{۱}{۲}}{\frac{۷}{۲}}$ **کسرالکسر باندې وېشو:**

$$\frac{\frac{۲۵}{۴}}{\frac{۵}{۲}} \div \frac{\frac{۱}{۲}}{\frac{۷}{۲}} = ?$$

حل:

$$\frac{\frac{۲۵}{۴}}{\frac{۵}{۲}} = \frac{۲۵}{۴} \div \frac{۵}{۲} = \frac{\cancel{۲۵}^{۵}}{\cancel{۴}_{۲}} \times \frac{\cancel{۲}^{۱}}{\cancel{۵}_{۱}} = \frac{۵}{۲}$$

$$\frac{\frac{۱}{۲}}{\frac{۷}{۲}} = \frac{۱}{۲} \div \frac{۷}{۲} = \frac{۱}{\cancel{۲}_{۱}} \times \frac{\cancel{۲}^{۱}}{۷} = \frac{۱}{۷}$$

اوس د $\frac{۵}{۲}$ **لاسته راغلی کسر پر** $\frac{۱}{۷}$ **لاسته راغلي کسر باندې وېشو.**

$$\frac{\frac{۲۵}{۴}}{\frac{۵}{۲}} \div \frac{\frac{۱}{۲}}{\frac{۷}{۲}} = \frac{۵}{۲} \div \frac{۱}{۷} = \frac{۵}{۲} \times \frac{۷}{۱} = \frac{۳۵}{۲} = ۱۷\frac{۱}{۲}$$

پورته مثالونو ته په پام سره کولای شو ووایو چې:
د کسرالکسر په تقسیم کې لومړی هر یو کسرالکسر ساده کوو.
وروسته د عام کسر د تقسیم له عملیې څخه کار اخلو.

فعالیتونه

لاندې د کسر الکسر پوښتنې د پورته مثالونو د حل څخه په کاراخستنې سره حل کړئ.

$$\frac{\frac{۱۱}{۳}}{\frac{۵}{۴}} \div \frac{\frac{۳}{۴}}{\frac{۱}{۳}} = ?$$

$$\frac{\frac{۲۷}{۴}}{\frac{۱۷}{۸}} \div \frac{\frac{۵}{۲}}{\frac{۴}{۳}} = ?$$

کورنۍ دنده:

لاندې د کسر الکسر پوښتنې تقسیم کړئ.

$$\frac{\frac{۳۹}{۴}}{\frac{۲۱}{۴}} \div \frac{\frac{۴}{۳}}{\frac{۵}{۷}} = ?$$

$$\frac{\frac{۲۱}{۵}}{\frac{۷}{۳}} \div \frac{\frac{۱۱}{۶}}{\frac{۳}{۸}} = ?$$

پوښتنې

لاندې کسرالکسرونه تقسیم کړئ.

۱) $\dfrac{\frac{۲۵}{۴}}{\frac{۵}{۶}} \div \dfrac{۵}{\frac{۱}{۴}} = ?$

۲) $\dfrac{\frac{۳۷}{۴}}{\frac{۱۱}{۴}} \div \dfrac{\frac{۲۳}{۶}}{\frac{۵}{۳}} = ?$

۳) $\dfrac{\frac{۵۶}{۵}}{\frac{۶}{۵}} \div \dfrac{۴}{\frac{۱}{۲}} = ?$

۴) $\dfrac{\frac{۱۳}{۳}}{\frac{۵}{۷}} \div \dfrac{\frac{۹}{۳}}{\frac{۳}{۴}} = ?$

۵) $\dfrac{۹}{\frac{۳}{۸}} \div \dfrac{\frac{۳}{۱}}{\frac{۳}{۴}} = ?$

۶) $\dfrac{\frac{۸}{۳}}{\frac{۱}{۳}} \div \dfrac{\frac{۳}{۴}}{\frac{۱}{۲}} = ?$

۷) $\dfrac{۸}{\frac{۴}{۶}} \div \dfrac{\frac{۱۹}{۳}}{\frac{۴}{۳}} = ?$

۸) $\dfrac{\frac{۲۳}{۴}}{\frac{۹}{۴}} \div \dfrac{\frac{۷}{۳}}{\frac{۳}{۴}} = ?$

اعشاري کسر

- هغه عام کسرونه چې مخرجونه یې ۱۰ ، ۱۰۰ ، ۱۰۰۰ . . . وي په بل ډول لیکلای شو؟

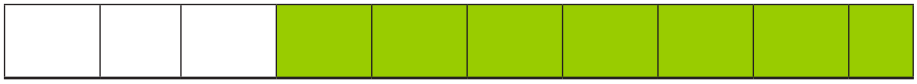

هغه عام کسر، چې په مخرج کې یې ۱۰،۱۰۰، ۱۰۰۰، یعنې یو او څو صفرونه وي د اعشاري کسر په نوم یادېږي د مثال په ډول: که چیرې یو شی په لسو مساوي برخو ووېشل شي، یوه یا څو برخې یې واخیستل شي. هغه د اعشاري کسر په‌واسطه په اسانۍ سره ښودلای شو. لکه په لاندې شکل کې، یوه فیته په لسو مساوي برخو وېشل شوې ده چې له هغې جملې څخه درې برخې یې سپینې او اووه (۷) برخې یې تورې شو ي دي.

۱	۲	۳	۴	۵	۶	۷	۸	۹	۱۰
۱۰	۱۰	۱۰	۱۰	۱۰	۱۰	۱۰	۱۰	۱۰	۱۰

په پورته شکل کې $\frac{۳}{۱۰}$ د ټولې فیتې سپینه برخه او $\frac{۷}{۱۰}$ د ټولې فیتې تورې شوې برخې تشکیلوي په حقیقت کې $\frac{۳}{۱۰}$ د ټولې فیتې د لسو برخو څخه درې برخې تشکیلوي. همدارنګه $\frac{۷}{۱۰}$ د ټولې فیتې اووه لسمه ښیي $\frac{۳}{۱۰}$ د عام کسر په اعشاري کسرپه لاندې ډول سره لیکل کېږي.

۰,۳ = $\frac{۳}{۱۰}$ او دارنګه لوستل کېږي چې: «صفر صحیح اعشاریه درې یا صفر صحیح اعشاریه درې لسمه» په همدې ډول $\frac{۷}{۱۰}$ عام کسر په اعشاري شکل سره داسې لیکي:

۰,۷ = $\frac{۷}{۱۰}$ داسې لوستل کېږي ((صفر صحیح اووه لسمه یا صفر صحیح اعشاریه اووه لسمه یا اعشاریه اووه لسمه)) د کسر د لوستلو او ښودلو له طریقې څخه معلومېږي چې د اعشاري کسر په لیکلو او ښودلو کې مخرج یې نه لیکل کېږي د مخرج د لیکلو په ځای د اعشاري، نښې یا ممیزه «,» څخه کار اخلي. هغه مرتبې چې د «,» نښې کینې خواته واقع دي په ترتیب سره عبارت دي له: یو یز، لسیز، سلیز، زریز او داسې نور. په همدې ډول هغه مرتبې چې داعشاریي علامې «,» ښی خواته واقع دي عبارت دي له : لسم، سلم، زرم، لس زرم او داسې نورو څخه چې په لاندې جدول ښودل شوې دي.

سل ملیونیم	لس ملیونیم	ملیونیم	سل زرم	لس زرم	زرم	سلم	لسم	اعشاریي علامه	یویزو	لسیزو	سلیزو	زریزو	لس زریزو	سل زریزو	ملیونو	لس ملیون	سل ملیون

د ۱۲,۰۵ اعشاري کسر دارنګه لوستل کېږي« ۱۲ صحیح اعشاریه صفر لسم ۵ سلم ۲ زرم » یا « ۱۲ اعشاریه ۲۵ زرم » یا په لنډ ډول « ۱۲ اعشاریه صفر پنځه دوه »

څرنګه چې مخکې موولیدل چې: د ۰,۳ = $\frac{۳}{۱۰}$ کیږي.

$$\frac{۳}{۱۰} = \frac{۳۰}{۱۰۰} = \frac{۳۰۰}{۱۰۰۰} = ۰,۳ = ۰,۳۰ = ۰,۳۰۰$$

د دې څخه معلومېږي هغه نسبت چې ۳ د ۱۰ سره لري عین نسبت ۳۰ د ۱۰۰ سره او ۳۰۰ د ۱۰۰۰ سره لري. نو په دې صورت کې اعشاري کسرونه مساوي او عین عدد ښیي او مساوي دي یعنې د ۰,۳۰۰ = ۰,۳۰ = ۰,۳ رابطه تل صحیح ده. دغه رابطه موږ ته دا حقیقت ښکاره کوي چې هر شمېر صفر ونه چې د یو اعشاري عدد ښي خواته زیات شي، د هغې په قیمت کې توپیر نه راځي تاسو وواياست که چیرې د یوتام(صحیح) عدد کینې خواته یو یا څو صفرونه زیات شي د هغه په قیمت کې کوم بدلون راځي؟ آیا د ۱۰، ۰۱۰ و ۰۰۱۰ عددونه یو له بله سره توپیر لري؟ او همدا شان د ۹ او ۰۰ ۹ په برخه کې څه فکر کوئ؟

فعالیتونه

- لاندې اعشاري کسرونه ولولئ

۱۴,۰۱ ، ۲,۰۰۰۲ ، ۵۰,۱ ، ۵۲,۲۱ ، ۲۲۴,۰۶ ، ۱۴۲,۱۸۹ ،

۰,۰۰۰۳۴ ۲۵ ,۶۳۴ .

کورنۍ دنده

لاندې عام کسرونه په اعشاري کسر بدل کړئ.

$\frac{۲۵}{۱۰۰}$ ، $\frac{۱۶۸}{۱۰۰۰}$ ، $\frac{۲۵۱}{۱۰۰۰۰}$ ، $\frac{۸}{۱۰}$

پوښتنې

۱- په لاندې مساواتو کې کوم یو صحیح او کوم یو یې صحیح نه دی.

۵,۲=۵,۲۰ ، ۱۲,۱ = ۱۲,۱۰ ، ۰,۱۲ = ۱۲ ، ۱۷ =۱,۷۰ ، ۴,۲ = ۴,۲۰

۴,۲ = ۴,۰۲ ، ۸,۹۹ = ۸,۹۰ ، ۱۶ = ۱۶,۰ ، ۰,۰۵ = ۰,۵۰

۲ – لاندې تش ځایونه په مناسبو کلمو سره ډک کړئ.

الف: هغه کسرونه چې ..... ۱۰ ، ۱۰۰ او ۰۰۰ او .....یعنې یو او څو .....وي د اعشاري ..... په نوم یادېږي.

ب: که چیرې د یوه اعشاري عدد .... خواته یو یا څو صفرونه زیات شي د هغې په قیمت کې کوم..... نه راځي.

ج: کـه چیـرې د یـو تـام یـا صحیـح عـدد ... خواتـه یـو یـا څـو صفرونـه زیـات شـي د هغـې پـه قیمـت کـې کـوم ..... نـه راځـي.

۳ -

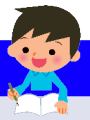

لاندې عام کسرونه په اعشاري کسرونو بدل کړئ؟

، ، ، ، ،

، ، ، ، ،

فعالیتونه

په اعشاري کسر یې ولیکئ؟

دوه میلیونم،۴ صحیح ۸ سلم، ۱٦۷ زرم، ۲۱ سل زرم، ۴۱۷۹ لس زرم، ۴ صحیح ۲ ملیاردم، ۴۵۰ صحیح ۱ لس زرم.

کورنۍ دنده:

لانـدې اعشـاري کسـرونه دعـام کسـر پـه بڼـه چـې مخرجونـه یـې ۱۰,۱ ۰۰,۱۰۰۰ او ۰۰۰ نـور وي ولیکـئ؟

۰,۱۲۵ ، ۱,۰۰۰۲ ، ۶۵,۵ ، ۱۲,۱۲ ، ۰,۱۵ ، ۰,۰۰۰۵

۱۲,۰ ۱۲۵ ، ۰,۱۰۰۳ ، ۴,۵۰۱

د اعشاري کسرونو پرتله کول

- څوک کولی شي د اعشاري کسر یوه نمونه پرتختې ولیکي؟
- څوک کولی شي د اعشاري عددونو یو مثال پر تختې ولیکي؟
- څوک کولی شي د ۰,۰۰۱۲ او ۱۲ ترمنځ توپیر وښیي؟

د دوو یا څو اعشاري کسرونو د پرتله کولو لپاره لومړی د اعشاریه رقمونو شمېر (تعداد) د اعشاري رقم ښي خواته د صفرونو په زیاتولو سره مساوي کوو بیاد اعشارې علامې څخه وروسته یعنې لسم رقم د هر عدد چې لوی وي هغه عدد لوی دی.

لومړی مثال: د ۰,۷۵ او ۰,۹ کسرونه په دې ډول پرتله کوو:

لومړی مثال: د ۰,۷۵ او ۰,۹ کسرونه په دې ډول پرتله کوو:

حل: د ۰,۷۵ په کسرکې د اعشارې علامې ښي خواته دوه رقمه او د ۰,۹ کسر ښی خواته یو رقم دی. نود ۰,۹ کسر ښي خواته یو صفر زیاتوو څو د دې کسر ښي خوا هم دوه رقمي شي. یعنې: ۰,۹۰ = ۰,۹ ، اوس د ۰,۷۵ او ۰,۹۰ کسرونه یو له بل سره پرتله کوو دا چې ۷۵ < ۹۰ دي نو ۷۵ .۰ < ۰,۹۰ په پایله کې: ۷۵ ,۰ < ۰,۹

دویم مثال: د ۰,۵۲۱ ، ۰,۸۹ او ۰,۷ کسرونه یو له بل سره پرتله کړئ.

حل: د ۰,۵۲۱ عدد اعشارې علامې ښي خواته درې رقمه، ۰,۸۹ عدد

دوه رقمه او ۰,۷ یو رقم دي. د ۰,۸۹ عدد ښي خواته یو صفر او ۰,۷ ته دوه صفرونه لیکو څو د درې واړو عددونو د اعشاریې علامې ښي خواته درې رقمه شي اوس ۰,۵۲۱، ۰,۸۹۰ او ۰,۷۰۰ سره پرتله کوو. لیدل کېږي چې د ۸۹۰ عدد ۷۰۰ څخه لوی او ۷۰۰ د ۵۲۱ څخه لوی دی یعنې:

۰,۸۹ > ۰,۷ > ۰,۵۲۱ په پایله کې ۰,۸۹۰ > ۰,۷۰۰ > ۰,۵۲۱ دی نو: ۸۹۰ > ۷۰۰ > ۵۲۱

د اعشاري عددونو پرتله کول

- دوه یا څو اعشاري عددونه په دوه حالتونو کې پرتله کیږي:

لومړی حالت: که چېرې د دوو یا څو اعشاري عددونو صحیح عددونه مختلف وي په دې صورت کې هغه اعشاري عدد چې د تر ټولو لوی صحیح عددولري، لوی دی. د مثال په ډول: د ۶,۴ او ۷,۵ او ۹,۲ عددونو کې لیدل کېږي چې د صحیح عددونو د جملې څخه ۹ عدد لوی دی د ۷ څخه او ۷ له عدد لوی دی له ٦ له عدد څخه نو لیکلای شو چې د ۹,۲ > ۷,۵ > ٦,۴ دی.

په همدې تر تیب نور عددونه هم پرتله کولای شو:

دویم حالت: که چېرې د دوو یا څو اعشاري عددونو صحیح رقمونه سره مساوي وي په دې صورت کې د اعشاریې علامې ښي خواته کوم عد د چې لوی وي، هغه تر ټولو لوی عدد دی د مثال په ډول: ۱۲,۷۳ او ۱۲,۷ او ۱۲,۵ عددونه سره پرتله کړئ؟

حل: څرنګه چې په دې عددونو کې صحیح رقمونه عین عدد او مساوي (۱۲) دي او د اعشاریې ښي خواته رقمونه یعنې:

۰,۷ = ۰,۷ او ۰,۵۰ = ۰,۵ اوس د ۰,۷۳ ، ۰,۷۰ او ۰,۵۰ په کسرونو کې لیدل کېږي چې د ۵۰ < ۷۰ < ۷۳ څخه نو ۰,۷۳>۰,۷۰>۰,۵۰ په پایله کې لیکلای شو چې:

۱۲,۷۳>۱۲,۷>۱۲,۵

فعالیتونه

په لاندې کسرونوکې کوم یو کسر لوی دی؟

۱۳,۷ او که ۱۳,۶۲۵ ، ۸۴,۵۳۷ او که ۸۴,۹ ، ۱۶۷,۷۸ او که ۱۵۰,۸۹۷

کورنۍ دنده

لاندې اعشاري کسرونه د < ، > علامو (نښو) په کارولو سره په خپلو کتابچو کې پرتله کړئ.

۵,۹۱ او ۵,۸۹ ، ۱۴,۳ او ۱۲,۳

۰,۳۲۶ او ۰,۴ ، ۰,۷۶۸ او ۰,۷۸

د اعشاري کسر جمع او تفریق

- په جمع او تفریق کې دوه اعشاری عددونه څه ډول لیکو؟
دغه کار د اعشاري کسرونو په جمع او تفریق کې څه ګټه لري؟

د اعشاري کسرد جمعې او تفریق عملیې د سرته رسولو لپاره لومړي عددونه یودبل لاندې داسې ولیکئ چې د اعشاریې علامې یو تر بل لاندې او همدارنګه د عیني مرتبې رقمونه یو تر بل لاندې په یوه ستون کې واقع شي وروسته د هغوی لاندې خط وباسئ په پای کې د جمعې او تفریق عملیه لکه د صحیح عددونو په ډول سرته ورسوئ. یوازې کله چې د اعشاري علامې ته رسیږئ هغه تر خپل ستون لاندې لیکو.

لومړي مثال

۳۲,۱۷۵
+ ۲۶۵,۳۲۰
۲۹۷,۴۹۵

دویم مثال

۷۴,۰۱۸۰
+ ۵۱,۱۸۵۴
۱۲۵,۲۰۳۴

یاددښت: ددې لپاره چې یو اعشاري عدد دبل اعشاري عدد څخه تفریق کړو لکه د جمعې عملیه لازمه ده چې لاندې ګامونه په پام کې ونیسو:

۱- د دواړو اعشاري عددونو یا کسرونو د اعشاري رقمونو شمېر د صفرونو په زیاتولو سره مساوي کوو.

۲- مفروق د مفروق منه لاندې داسې لیکو، چې د اعشاریې علامې یو تر بل لاندې په عیني ستون کې راشي.

۳- د تفریق عملیه د طبیعي عددونو د تفریق په ډول سرته رسوو.

۴- د اعشاري علامه د تفریق په حاصل کې د مفروق او مفروق منه د اعشاري علامو لاندې په عیني ستون کې لیکو.

لومړی مثال غواړو د ۶۵,۲۴۸ عدد څخه د ۱۲,۱ عدد تفریق کړو.

څرنګه چې ۱۲,۱=۱۲,۱۰۰ دی نو.

```
  ۶۵,۲۴۸
- ۱۲,۱۰۰
---------
  ۵۳,۱۴۸
```

دویم مثال غواړو د ۴۲۵,۱۸ څخه د ۷۱,۴۲۷ عدد تفریق کړو

څرنګه چې ۴۲۵,۱۸۰ = ۴۲۵,۱۸ دی نو

```
  ۴۲۵,۱۸۰
-۷۱,۴۲۷
---------
  ۳۵۳,۷۵۳
```

دریم مثال

```
  ۶۲,۰۰۰۰
-۵۱,
---------
  ۱۰,۰۷۶۵
```

فعالیتونه

لاندې اعشاري عددونه یا کسري عددونه جمع او تفریق کړئ ؟

۴۲۵,۳۴۹	۸۹۴,۱۷۰
۱۳۰,۰۷	۲۷, ۰۰
+ ۲۱,۵۶۳	+ ۹۹,۸۰
۴۸,۰۷۹	۸۱۹,۷
− ۶,۷۲	− ۲۶,۹۰۵

کورنۍ دنده

لاندې پوښتنې حل کړئ.

۴۵۹,۲۵	۸۵,۴۸۵۲
− ۲,۷۴۱	+ ۶۰,۹۴

پوښتنې

۱- یوه سړي یو شی په ۹۷٦,٥ افغانیو پیرودلی او هغه یې په ۱۰۰۱,۰۵ افغانیو خرڅ کړ گټه یا تاوان یې معلوم کړی.

۲- یو مسافر په لومړۍ ورځ ۲ ,۰ ۲۱ کیلو متره، په دویمه ورځ ۱ ۲۰, ۳۵ کیلومتره، په دریمه ورځ ۱۵,۲۱ کیلومتره او څلورمه ورځ ۹ ۲۵ , ۸ کیلومتره فاصله وهلې ده، د ۴ ورځو سفر واټن معلوم کړئ؟

۳- یو دکاندار یوه پایه راډیو په ۸۵۶۱,۵ افغانیو را نیولې او هغه یې په ۷۵ , ۱۹۱ افغانیو گټه سره خرڅ کړ، د خرڅولو قیمت یې پیدا کړئ؟

٤- یوه سړي یوشی په ۲۸۱,۲۵ افغانیو رانیولی او هغه یې په ۲۳,۴ افغانیو تاوان سره خرڅ کړ. د خرڅولو قیمت یې معلوم کړئ؟

٥- فرید ۷۵, ۱۵۸۹۵ افغانۍ درلودې، له هغې جملې څخه یې ۴۸۹۵,۵ افغانۍ دخوراکي شیانو د لگښت، ۳۸۱۲,۷۵ افغانۍ دجامو د لگښت، ۲۹۶,۹ افغانۍ یې دکور د کرایې او ۷۶۵,۲۵ افغانۍ یې د بریښنا دلگښت لپاره ورکړې د نوموړې سره څو افغانۍ پاتې دي؟

٦- یو صندوق ۷ , ۵ کیلوگرامه، دویم صندوق د لومړی صندوق څخه ۴, ۲ کیلو گرامه زیات او دریم صندوق ددواړوصندوقونو د مجموعې څخه ۰,۷۵ کیلوگرامه لږ وزن لري. د درې واړو صندوقونو وزن معلوم کړئ؟

۷- دریو کسانو ۱۵۰۰۰ افغانۍ گټه کړیده لومړي کس ۵, ۳۷۹۲ افغانۍ او دویم ۷, ۱۰۵۱ افغانۍ واخیستې، د دریم لپاره څو افغانۍ پاتې دي؟

۸- یوه تاجر په خپل صندوق کې ۵, ۱۲۹۸ افغانۍ درلودې لومړی ځل

یې ۲۵, ۸۱۱ افغانۍ دویم ځل یې ۷۵, ۱۱۵ افغانۍ د کورنۍو ضرورتونو په اخیستلو مصرف کړی خو لومړی ځل ۷۵۰ افغانۍ دویم ځل ۱۷۱,۵ افغانۍ شیان خرڅ کړي اوس به څومره پیسې ورسره وي؟

۹- یوه سړي ۲۴۵۰ افغانۍ درلودې یوه کرتۍ یې په ۷۵ ,۳۵۰ افغانۍ، یوه جوړه بوټ یې په۵ ,۳۵۰ افغانۍ او یوه خولۍ په ۱۱۵,۲۵ افغانۍ را ونیول. د سړي د پاتې پېسو اندازه معلومه کړئ.

۱۰- یو مسافر باید ۵, ۱۹۸ کیلو متره مسافه ووهي. په لومړۍ ورځ یې ۵, ۲۸ کیلو متره لاره وهلې ده، څو کیلومتره نور سفر ورته پاتې دی؟

۱۱- یوه سړي یوه راډیو په ۸۲۵۰,۵ افغانیو خرڅه کړې او۷۵,۷۵ ۱۰ افغانۍ یې تاوان کړی دی، د رانیولو قیمت یې معلوم کړئ.

کورنۍ دنده

(۱۰) او (۱۱) پوښتنې په خپلو کتابچو کې حل کړئ.

د اعشاري کسر ضرب

- څوک ویلی شي چې ضرب د کومې عملیې لنډه لاره ده؟
- آیا کولی شو اعشاری کسر لکه طبیعي عددونه سره ضرب کړو؟

د یوه اعشاري عدد او صحیح عدد د ضربولو لپاره لاندې مثالونه په پام کې نیسو .

لومړی مثال: غواړو د ۲,۵ او ۳ د ضرب حاصل په لاس راوړو.

حل: موږ پو هیږو چې: ۲,۵ = ۲ $\frac{۵}{۱۰}$ دی اوس د

۲,۵×۳ افادې په ځای ۲×۳ $\frac{۵}{۱۰}$ سره ضرب او لیکلای شو چې:

$$۲×۳=۲×۳\frac{۵}{۱۰}=\frac{۳}{۱}\times\frac{۲۵}{۱۰}=\frac{۳\times۲۵}{۱\times۱۰}=\frac{۷۵}{۱۰}=۷,۵$$

په پایله کې ۷,۵ = ۲,۵ × ۳ کیږي.

د دې لپاره چې د ۲,۵ او ۳ د ضرب د حاصل څخه مطلوب ځواب ترلاسه کړو چې له ۳ ځلې ۲,۵ څخه عبارت دی یعنې: ۷,۵ حاصل کړو، د ۲,۵ د اعشاریه علامې څخه تیرېږو او۲۵ په ۳ کې ضربوو د ضرب حاصل (۷۵) لاسته راځي، د ښي څخه کینې خواته یعنې د (۵) رقم د اعشاریې د علامې په واسطه جلا کوو چې په پایله کې ۷,۵ لاسته راځي.

دویم مثال د ۰,۳ × ۰,۷ = ? افادې دضرب حاصل پیدا کوو؟

حل: پوهیږو چې: $۰,۳=\frac{۳}{۱۰}$ او $۰,۷=\frac{۷}{۱۰}$ له دې ځایه لیکلای شو چې:

$$۰,۳ \times ۰,۷ = \frac{۳}{۱۰} \times \frac{۷}{۱۰} = \frac{۲۱}{۱۰۰} = ۰,۲۱$$

په پایله کې: ۰,۳ × ۰,۷ = ۰,۲۱ حاصلیږي. د دې اعشاري عددونو د ضرب لپاره د دواړو ضربي اجزاوو څخه د اعشاریې علامې یعنې د ۰,۳ او ۰,۷ څخه صرف نظر کوو، د ۳ او ۷ عددونو ضرب او د ضرب حاصل یعنې ۲۱ له ښي خوا څخه کیڼې خواته د اعشاري رقمونو په شمېر جلا کوو. په پایله کې د ۰,۲۱ عدد لاسته راځي چې مطلوب ځواب دی. د پورته دوو مثالونو څخه لاندې قاعده څرګندولای شو. د اعشاري عددونو د ضرب د عملیې لپاره لومړی د ضربي اجزاوو د اعشاریې له علامو څخه تېریږو او هغوی د دوو صحیح عددونو په شان ضربوو، وروسته د ضرب د حاصل څخه د ضربي اجزاوو د اعشاري رقمونو د مجموعې په تعداد د ضرب حاصل له ښي خواڅخه کیڼې خواته د اعشاریې علامې په واسطه جلا کوو. کوم عدد چې لاسته راځي د اعشاري کسرونو د ضرب له حاصل څخه عبارت دی.

یاددښت: که چېرې د ضرب د حاصل رقمونه د اعشاري رقمونو مجموعه پوره نه کړي، د ضرب د حاصل د رقمونو کیڼې خواته د اعشاري رقمونو د مجموعو د پوره کولو لپاره صفر ونه لیکو.

دریم مثال ؟ = ۰,۰۰۷ × ۰,۰۲ ، حل: ۰,۰۰۰۱۴ = ۰,۰۰۷ × ۰,۰۲

په پورتني مثال کې د اعشاري عددونو د ضربي عواملو د اعشاري علامو څخه مو صرف نظر وکړ چې وروسته د ۷× ۲ د ضرب حاصل ۱۴ کېږي، د اعشاريې علامې ښی خواته يعنې د ۱۴ عدد کينې خواته مو درې صفرونه وليکل،تر څو ضربي اجزاوې چې د اعشاري رقمونو مجموعه يې (۵) کېږي پوره شي.

څلورم مثال ؟ = ۰,۱ × ۰,۱ ، ۰,۰۱ = ۰,۱ × ۰,۱

پنځم مثال:

۰,۲۴۵ او ۰,۰۳ اعشاري کسرونه يوله بل سره ضربوو؟

په پورته پوښتنه کې لومړی ۲۴۵ د ۳ له رقم سره ضربوو، ګورو چې د ضرب حاصل ۳ رقمي دی، په داسې حال کې چې د اعشاري رقمونو د ضربي اجزاوومجموعه (۵) ده. بيا نو د ضرب د حاصل کينې خواته دوه صفرونه زياتوو، ترڅو د ضربي اجزاوو د اعشاري رقمونه بشپړ شي اوبيا د اعشاريې علامه ليکو.

۲۴۵	۰,۲۴۵
× ۳	× ۰,۰۳
۷۳۵	۰,۰۰۷۳۵

فعالیتونه

د ۱۸۳۶= ۱۲ × ۱۵۳ د ضرب د حاصل په کارولو سره دلاندې اعشاري کسرونو د ضرب حاصل دضرب د عملیې له سرته رسولو پرته لاسته راوړئ؟

۱,۲	۱,۵۳	۰,۱۵۳	۱۵,۳	۰,۱۵۳
× ۱۵,۳	× ۱۲	× ۰,۱۲	× ۰,۱۲	× ۱۲

کورنۍ دنده

لاندې پوښتنې په خپلو کتابچو کې حل او له ځان سره یې راوړئ.

۰,۰۱۴	۰,۰۰۱
× ۰ ,۶	× ۰,۰۹

د اعشاري کسر یااعشاري عددونو ضرب په ۱۰، ۱۰۰، ۱۰۰۰، ۰۰۰ عددونو کې

● څوک په لنډ ډول د (۴ , ۳ × ۱۰) ضرب حاصل لاس ته راوړلای شي؟
د دې لپاره چې د اعشاري کسرونو ضرب په ۱۰ ، ۱۰۰ ، ۱۰۰۰ عددونو کې سرته ورسوو، د اعشاريې علامه د صفرونو په شمېر ښي خواته لېږدوو.

لومړی مثال

۷۸,۵۶ × ۱۰ = ۷۸۵,۶

```
 ۷۸,۵۶
  ×۱۰
 ------
 ۰۰۰۰
+۷۸۵۶
 ------
 ۷۸۵,۶۰
```

څرنګه چې د ضرب لومړی جز دوه اعشاري رقمونه لري، نو له ښي خوا څخه دوه عشاري رقمه جلا کوو.

۷۸۵,۶ = ۷۸۵,۶۰ دی. یا ۷۸,۵۶ × ۱۰ = ۷۸۵,۶

ځکه چې:

$$۷۸,۵۶ \times ۱۰ = \frac{۷۸۵۶}{۱۰۰} \times ۱۰$$

$$= \frac{۷۸۵۶}{۱۰} = ۷۸۵,۶$$

په پورته مثال کې د صفر په نظر کې نیولو پرته د ۷۸۵۶ عدد په (۱) کې ضربوو، د ضربي اجزاوو د صفرونو په شمېر د اعشاريې نښه ښي خواته

لیږدوو. چې د ضرب عملیه په آسانه توګه سرته ورسیږي.

$$\begin{array}{r} ۷۸۵۶ \\ \times \quad ۱ \\ \hline ۷۸۵۶ \end{array}$$

څرنګه چې د ضرب په دویم جز کې یو صفر موجود دی، نو د اعشاري نښه یو رقم ښی خواته لیږدوو.

$$\begin{array}{r} ۷۸,۵۶ \\ \times \quad ۱ \\ \hline ۷۸۵,۶ \end{array}$$

دویم مثال

۶۷۹,۲۳۴۱ × ۱۰۰ =?

څرنګه چې د ضرب دویم جز دوه صفرونه لري نو اعشاري علامه دوه رقمه ښي خواته لیږدوو یعني: ۶۷۹,۲۳۴۱ × ۱۰۰ = ۶۷۹۲۳,۴۱

ځکه چې:

$$۶۷۹,۲۳۴۱\times۱۰۰=\frac{۶۷۹۲۳۴۱}{۱۰۰\cancel{۰۰}}\times۱\cancel{۰۰}=\frac{۶۷۹۲۳۴۱}{۱۰۰}=۶۷۹۲۳,۴۱$$

دریم مثال

۴,۰۷۱ × ۱۰۰۰ = ۴۰۷۱

ځکه چې:

$$۴,۰۷۱\times۱۰۰۰=\frac{۴۰۷۱}{۱\cancel{۰۰۰}}\times۱\cancel{۰۰۰}=۴۰۷۱$$

که چېرې د اعشاري رقمونو شمېر د صفر لرونکو ضربي عواملو څخه لږ وي، په دې صورت کې د ضرب حاصل ښې خواته یوشمېر صفرونه لیکو چې د هغې کمبود پوره شي. د لاندې مثالونو په شان:

۵,۳ × ۱۰۰ = ۵۳۰

۵,۳×۱۰۰ $\frac{۵۳}{۱\cancel{۰}}$ ×۱۰$\cancel{۰}$=۵۳×۱۰=۵۳۰

یا:

۰,۰۱۲×۱۰$\cancel{۰}\cancel{۰}\cancel{۰}$= $\frac{۲}{۱\cancel{۰}\cancel{۰}\cancel{۰}}$ ×۱۰$\cancel{۰}\cancel{۰}\cancel{۰}$=۲×۱۰=۱۲۰

په همدې ډول

۷۱,۶۵×۱۰۰۰۰۰= $\frac{۷۱۶۵}{۱\cancel{۰}\cancel{۰}}$ ×۱۰۰۰$\cancel{۰}\cancel{۰}$=۷۱۶۵۰۰۰

فعالیتونه

۱. ۳,۴۵۲ متره په دیسي متر ، سانتي متر او ملي متر تبدیل کړئ؟

۲. په لاندې تشو ځایونو کې مناسب عددونه ولیکئ.

۳۵۰ = ☐ × ۳,۵ ، ۱۲۲ = ☐ × ۱۲,۲ ، ۱ = ۱۰۰۰ × ☐

۱۴ = ۱۰۰ × ☐ ، ۹۵۰ = ۹۵ × ☐ ، ۴,۸ = ☐ × ۰,۴۸

☐ = ۱۰۰ × ۴,۰۰۱ ، ۶,۳۱ × ۱۰۰ = ☐

کورنۍ دنده

۶,۷۸۶۲ متره په سانتي متر، ملي متر تبدیل کړئ؟

پوښتنې

۱. ضرب يې کړئ.

۰,۷۸ × ۲۸ ، ۹,۰۵۴ × ۱۵,۸ ، ۷,۶۲ × ۱۴۲

۰,۹۸ × ۲,۷ ، ۱۹,۷۰۰۲ × ۹۸۹ ، ۱,۲۵۴۳ × ۱۱,۲۵

۷۷,۰۰۹۸ × ۷۸ ، ۲,۰۰۷ × ۸,۹۲

۲ . يوه سړي ۵, ۱۸ متره ټوکر متر په ۴۵, ۱۲ افغانۍ او ۱۵,۲۵ متره ټوکر متر په ۷ ,۲۱ افغانۍ راو نيول او ۵, ۱۲۵ افغانۍ يې ورکړي، څو افغانۍ پوره وړی دی؟

۳- د اوسپنې د يوې ميلې اوږدوالی د تودوخې په هره درجه کې ۰,۰۰۰۰۱۲۶متره زياتيږي. د تودوخې په ۷۵,۷ درجوکې د ميلې اوږدوالی څومره زياتيږي؟

۴- که چېرې د يوه سړي دقدمونو اوږ والی ۴۵, ۰ متره وي د ۱۴۸۵ قدمونو وهلې شوي مسافې اوږدوالی پيدا کړئ؟

۵- يو کارګر په هر کال کې ۳۱۲ ورځې کارکوي او هره ورځ ۴۰,۴۵ افغانۍ اجوره اخلي، که چېرې هره مياشت ۵, ۱۴۵ افغانۍ خرڅ ولري کلنۍ سپما يې معلومه کړئ؟

۶- په يوه پاليز کې ۸۹۵ دانې خټکي دي. يو سوداګر دا ټول خټکي په ۲۰۰۰ افغانۍ اخلي، خو د پاليز خاوند هغه يوځای نه خرڅوي، په خپله

هـر ختکـی پـه ۲,۵ افغانـۍ خرڅـوي، ګټـه یـا تـاوان یـې معلـوم کـړئ؟

۷- بشـیر ۴۲۳,۴۸۵ کیلـو ګرامـه وریجـې راونیولـې. کـه چېـرې د یـوه ګـرام وریجـو بیـه ۱۸,۲۵ افغانـۍ وي، دوریجـو مجموعـي قیمـت پیـدا کـړئ؟

۸- یـوه ښوال د خپـل بـڼ څخـه ۹۳۶,۷ کیلـو ګرامـه بـادام حاصـل تـر لاسـه کـړ. کـه چېـرې د یـو کیلـو ګـرام بادامـو بیـه ۴,۴۵۱ افغانـۍ وي، دبـاغ حاصـل څـو افغانـۍ کیـږي؟

۹- د یـوه کـور دبرېښـنا دلیـن لپـاره ۲۳۸,۸ متـره سـیم پـه کاردی. کـه چېـرې د یـو دیسـي متـر سـیم قیمـت ۳,۶ افغانـۍ وي دټـول سـیم قیمـت پیداکـړئ؟

۱۰- یـوه دکانـدار ۱۲۰۰ دانـې هګـۍ دانـه پـه ۲,۷۵ افغانـۍ رانیولـې ،کـه چیرې دوکانـدار هـره هګـۍ پـه ۳,۵ افغانـۍ وپلـوري، د ټولـو هګیـو ګټـه معلـوم کـړئ؟

۱۱- د احمـد دکـور او ښـوونځي تـر منـځ مسـافه ۸۱۵ قدمونـه دي کـه چېـرې د احمـد هـر قـدم پـه متوسـط ډول ۰,۵۵ متـره وي، د هغـه د ښـوونځي او کـور تـر منـځ واټـن پـه متـر سـره حسـاب کـړئ؟

د اعشاري کسر تقسیم

- څوک ویلای شي چې د اعشاري کسر تقسیم د صحیح عددونو له تقسیم سره څه توپیر لري؟

په یوبل باندې د اعشاري کسرونو په تقسیم کې کوښښ کوو چې مقسوم علیه په صحیح عدد بدل شي. د اعشاري کسر د مقسوم علیه د تام کولو لپاره دلاندې قاعدې څخه کار اخلو. که چېرې مقسوم علیه یو رقم د اعشاریې ولري، نو مقسوم او مقسوم علیه په ۱۰ کې ضربوو. «موږ پوهېږو که د یوه کسر صورت او مخرج (پرته له صفر) په عین عدد کې ضرب یا تقسیم کړو، د کسر په قیمت کې بدلون نه راځي» نو د دې یا د معادلو کسرونو څخه په لاندې ډول کار اخلو،که چېرې مقسوم علیه دوه رقمه اعشاریه ولري د کسر مقسوم او مقسوم علیه په (۱۰۰) کې او که درې رقمه اعشاریه ولري په (۱۰۰۰) کې په همدې ډول دوام ورکوو او وروسته د تقسیم عملیه سرته رسوو.

لومړی مثال په لاندې مثال کې صورت او مخرج په ۱۰ کې ضربوو چې مقسوم علیه (۰,۳) په صحیح عدد بدل شي.

$$۴۵۳ \div ۰,۳ = \frac{۴۵۳}{۰,۳} = \frac{۴۳۵ \times ۱۰}{۰,۳ \times ۱۰} = \frac{\overset{۱۵۱۰}{\cancel{۴۵۳۰}}}{\underset{۱}{\cancel{۳}}} = ۱۵۱۰$$

دویم مثال

$$۱۰,۹۲۵۷ \div ۲,۳۷ = \frac{۱۰,۹۲۵۷}{۲,۳۷} = \frac{۱۰,۹۲۵۷ \times ۱۰۰}{۲,۳۷ \times ۱۰۰} = \frac{۱۰۹۲,۵۷}{۲۳۷}$$

اوس د تقسیم عملیه په معمولي توګه سرته رسوو:

۱۰۹۲,۵۷	۲۳۷
− ۹۴۸	۴
۱۴۴	

څرنګه چې اوس د اعشاري علامې ته رسېږو نو په خارج قسمت کې د (,) نښه لیکو او د ۵ رقم راښکته کوو، بیا د تقسیم عملیه سرته رسوو.

۱۰۹۲,۵۷	۲۳۷
- ۹۴۸	۴,۶۱
۱۴۴۵	
-۱۴۲۲	
۲۳۷	
- ۲۳۷	
۰ ۰ ۰	

دریم مثال غواړو د ۱۵۳۸,۶ ÷ ۰,۱۵۷ عملیه سرته ورسوو

لومړی پورتنۍ پوښتنه په لاندې توګه لیکو.

$$\frac{۱۵۳۸,۶}{۰,۱۵۷}$$

اوس د کسر صورت او مخرج په (۱۰۰۰) کې ضربوو چې مقسوم علیه (۰,۱۵۷) په یو صحیح عدد باندې واړول شي.

$$\frac{۱۵۳۸,۶ \times ۱۰۰۰}{۰,۱۵۷ \times ۱۰۰۰} = \frac{۱۵۳۸۶۰۰}{۱۵۷}$$

اوس په معمولي توګه د تقسیم عملیه سرته رسوو.

۱۵۳۸۶۰۰	۱۵۷
- ۱۴۱۳	۹۸۰۰
۱۲۵۶	
-۱۲۵۶	
۰ ۰	

د اعشاري کسر تقسیم په صحیح عدد باندې

لومړی مثال غواړو د ۱۶۹,۶۲۵ ÷ ۲۵ =? تقسیم عملیه سرته ورسوو.

لومړی د اعشاریې د نښې د کیڼې خوا رقمونه په مقسوم علیه (۲۵) باندې وېشو.

۱۶۹,۶۲۵	۲۵
− ۱۵۰	۶
۱۹	

څرنګه چې اوس د تفریق کولو وروسته د ۱۹ عدد پاتې کېږي او په مقسوم کې بل کوم صحیح عدد نشته، نو د اعشاریې نښه (,) د خارج قسمت (۶) ښي خواته لیکو او د مقسوم بل رقم یعنې ٦ د ۱۹ د عدد ښي خواته را ښکته کوو چې ۱۹٦ کېږي او د تقسیم عملیې ته ادامه ورکوو.

۱۶۹, ۶۲۵	۲۵
− ۱۵۰	۶,۷۸۵
۱۹۶	
−۱۷۵	
۲۱۲	
− ۲۰۰	
۱۲۵	
−۱۲۵	
۰۰۰	

دویم مثال

غواړو د ۴ ÷ ۱۹,۵ خارج قسمت پیداکړو.

حل: پوهیږو چې د یو اعشاري رقم یا د اعشاري عدد آخري ښی خواته د صفر شته والی او نشتوالی د هغه په قیمت کې بدلون نه راولي، نو دتقسیم عملیه دارنګه پای ته رسوو. د وروستي رقم (۵) ترښکته کولو وروسته د تقسیم او تفریق د عملیو د سرته رسولو وروسته د باقیمانده (۳) مخې ته صفرلیکو او د تقسیم عملیې ته تر هغه وخته پورې دوام ورکوو چې وروستی باقیمانده یې صفر شي.

۱۹,۵	۴
−۱۶	۴,۸۷۵
۳۵	
−۳۲	
۳۰	
−۲۸	
۲۰	
−۲۰	
۰۰	

فعالیتونه

د لاندې پوښتنو خارج قسمت په ډله ییز ډول پیدا کړئ.

۴,۶۵ ÷ ۰,۵ = ? ۱۴۲,۳۶ ÷ ۱۴۵ = ? ۶۲۵ ÷ ۱۵ = ? ۷۷۷ ÷ ۸۴ = ?

۹۰,۲۲۵ ÷ ۱۶,۵ = ? ۱۲,۰۸ ÷ ۰,۰۶ = ? ۰,۰۰۰۱ ÷ ۴ = ? ۲,۶۵ ÷ ۱,۱ = ?

۴۰ ÷ ۰,۰۶ = ?

کورنۍ دنده

لاندې د تقسیم پوښتنې په خپلو کتابچو کې حل او رایې ورئ.

۷,۲۵ ÷ ۲۸,۵۶۷ او ۹,۷ ÷ ۴۲,۳۷۸

په ۱۰، ۱۰۰، ۱۰۰۰، ۱۰۰۰۰ او نورو باندې د اعشاري عددونو تقسیم:

- څوک کولای شي چې د ۱۰÷۱۶,۳ عملیه په لنډ ډول سرته ورسوئ؟

لومړی مثال د ۱۲,۳ اعشاري عدد پر ۱۰ تقسیم کړئ

۱۲,۳	۱۰
−۱۰	۱,۲۳
۲۳	
− ۲۰	
۳۰	
− ۳۰	
۰۰	

د تقسیم د عملیې له سرته رسولو وروسته په دې ځای کې لیدل کېږي چې په ۱,۲۳ خارج قسمت کې د اعشاریې علامه یو رقم کیښې خواته لېږدول شوې ده یعنې: ۱۲,۳ ÷ ۱۰ = ۱,۲۳

دویم مثال د ۲۳۵,۴ اعشاري عدد پر ۱۰۰ تقسیم کړئ؟

د تقسیم د عملیې په پایله کې بیا هم لیدل کېږي چې د اعشاریې علامه(نښه) د مقسوم علیه (۱۰۰) دصفر ونویه تعداد یعنې دوه رقمه کیښې خواته لېږدول شوې ده یعنې:

۲۳۵,۴ ÷ ۱۰۰ = ۲,۳۵۴

۲۳۵,۴	۱۰۰
−۲۰۰	۲,۳۵۴
۳۵۴	
− ۳۰۰	
۵۴۰	
− ۵۰۰	
۴۰۰	
− ۴۰۰	
۰۰۰	

دریم مثال د ۱۴۲,۵ اعشاري عدد په ۱۰۰۰ باندې ووېشئ؟

لیدل کېږي چې د اعشاریې نښه د مقسوم علیه (۱۰۰۰) د صفرونو په اندازه یعنې درې رقم کیڼې خواته لېږدول شوې ده یعنې:

۱۴۲,۵÷ ۱۰۰۰ = ۰,۱۴۲۵

۱۴۲,۵	۱۰۰۰
−۱۰۰۰	۰,۱۴۲۵
۴۲۵۰	
− ۴۰۰۰	
۲۵۰۰	
− ۲۰۰۰	
۵۰۰۰	
− ۵۰۰۰	
۰۰۰	

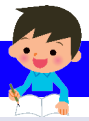

د پورتنیو مثالونو له حل څخه نتیجه اخیستل کېږي، که چېرې یو کسري اعشاري عدد پر ۱۰، ۱۰۰ ، ۱۰۰۰ او نورو باندې ووېشل شي په ډېره ساده او آسانه طریقه یې وېشو. دضرب د عملیې معکوس یعنې په اعشاري کسر یا عدد کې د اعشارې نښه د مقسوم علیه د صفرونو په شمېر د مقسوم کینې خواته لیږدوو، که چېرې د مقسوم د صحیح رقمونو شمېر د مقسوم علیه د صفرونو څخه لږوي، په دې صورت کې د مقسوم صحیح عدد کینې خواته په هغه شمېر صفرونه زیاتوو چې د مقسوم کینې خواته د صحیح او صفرونو د رقمونو شمېر د مقسوم علیه د صفرونو د شمېر سره مساوي شي او بیا د اعشارې نښه لیکو مثلاً:

د مثال په دول: ۴,۵۲ ÷ ۱۰۰۰ = ۰,۰۰۴۵۲

فعالیتونه

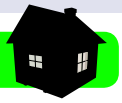

د تقسیم لاندې پوښتنې حل کړئ او د هغوی د ځوابونو پیدا کولو لپاره له کومې قاعدې څخه کار اخلئ؟ بیان یې کړئ!

۱۴,۷ ÷ ۱۰۰ = ? ۴,۲۳ ÷ ۱۰ = ? ۳,۲۴۵ ÷ ۱۰۰ = ? ۴,۲ ÷ ۱۰ = ?

۱۴,۲۱ ÷ ۱۰۰۰ = ? ۲,۲۳۲ ÷ ۱۰ = ? ۰,۲۱ ÷ ۱۰۰ = ? ۵,۰۰۵۱ ÷ ۱۰۰۰ = ?

کورنۍ دنده

زده کوونکي دې هر یو لاندې پوښتنه په کور کې حل او بیا دې له ځان سره ټولګي ته راوړي.

۱- ۲۵۶,۲ ÷ ۱۰۰ = ? ۲- ۳۵۸,۱۲ ÷ ۱۰۰۰ = ?

پوښتنې:

۱. که چېرې د یو کیلوګرام کچالو بیه ۲۸,۵ افغانۍ وي، په ۴۲۷۵ افغانیو څو کیلوګرامه کچالو اخیستلی شو؟

۲. یوه سړي په ۱۸۹,۷ افغانیو ۳,۷ کیلوګرامه ګیلاس اخیستي او هغه یې یو کیلوګرام په ۵۲,۲۵ افغانیو خرڅ کړل. دهغه ګټه حساب کړئ ؟

۳. یو لاروی په منځنۍ اندازه په هر ساعت کې ۵,۵ کیلو متره لاروهي د کابل او جلال آباد تر منځ واټن ۱۴۸,۵ کیلو متره ده. نوموړی لاروی به په څو ساعتو کې دغه لار ووهي؟

۴. یوه سړي یو توپ ټوکر متر په ۱۲,۵ افغانیو رانیولی، یو متر یې په ۲۵, ۱۴ افغانیو خرڅ کړ او ۲۹,۲۵ افغانۍ یې ګټه وکړه، د ټوکر د توپ اوږدوالی معلوم کړئ.

۵. یوه سړي یوه جوړه بوټ او ۲۷,۱۲۵ متر ټوکر په ۱۲۶۰ افغانۍ راونیول که دبوټانو بیه ۲۷۰,۵ افغانۍ وي، د یوه متر ټوکر بیه څوده ؟

۶. یوه موټر په ۴۸ ساعتونو کې ۲۶۶۴ کیلو متره لاروهلې ده. د موټر چټکتیا په یوه ثانیه کې څو متر ه ده؟

۷. یوه سوداګر ۹۲۷,۵ افغانۍ پر ۴۹ فقیرانو تقسیم کړیدي. ۳۱ تنو ته ۱۷,۲۵ افغانۍ ورسیدې معلوم کړئ چې پاتې هر کس ته څو افغانۍ رسیږي؟

۸. د بحر په هر لیتر اوبو کې ۰,۰۱۶ کیلوګرامه مالګه وجود لري، د څو لیتره اوبو څخه ۲۳۰ کیلوګرامه مالګه لاسته راشي؟

۹. یوه سړي ۸۴۰ کیلوګرامه غنم له یوه قند خرڅونکی سره په ۳۱۴

کیلوگرامه قند بدل کړ. که د یو کیلوگرام قند بیه ۸ افغانۍ او د یو گرام قند قیمت ۱۹ افغانۍ وي نو کوم یو باید بل ته څو افغانۍ ورکړي؟

۱۰. که چېرې د(۱۰) منه غنمو بیه په مجموعي توگه ۷۵۲,۵ افغانۍ وي د یو من غنمو بیه یې پیدا کړئ.

۱۱. یوه هټیوال (۱۰۰) متره سیم په ۹۷۷,۵ افغانیو رانیولی دی. د یو متر سیم بیه معلوم کړئ.

۱۲. د رحمان بابا لیسې د (۱۰۰۰) تنه زده کوونکو د یونیفورم لپاره (۷۵۲۵) متره ټوکر اخیستل شوی دی. هر زده کوونکي ته به څو متره ټوکر ورسیږي؟

۱۳. د لاندې افادو څخه کومه یوه صحیح او کومه یوه غلطه ده؟

۱۲ ÷ ۱۰ = ۱۲۰	،	۱,۲ ÷ ۱۰ = ۰,۱۲
۴,۱ ÷ ۱۰۰ = ۰,۰۴۱	،	۴,۱ ÷ ۱۰۰ = ۴۱
۲ ÷ ۰,۰۰۱ = ۰,۰۰۲	،	۲ × ۱۰۰۰ = ۲۰۰۰
۶ × ۰,۰۰۱ = ۰,۰۰۶	،	۶ × ۰,۰۰۱ = ۶۰
۰,۵ × ۱۰ = ۵	،	۰,۵ ÷ ۱۰۰ = ۰,۰۰۵

کورنۍ دنده

۱۱ او ۱۲ پوښتنې د کورنۍ دندې په توگه په خپلو کتابچو کې حل او له ځانه سره یې راوړئ .

د کسرونو بدلول په یو بل باندې

د عام کسر بدلول په اعشاري کسر:

- څوک کولای شي د عام او اعشاري کسرونو یوه یوه بیلګه د تختې پرمخ ولیکي؟
- څوک کولای شي یو عام کسر په اعشاري کسر واړوي؟

د عام کسر بدلول په اعشاري کسر باندې د کسر صورت په مخرج باندې وېشو، په داسې حال کې چې لومړی د اعشاریې نښه یا ممیزه په خارج قسمت کې لیکو او د مقسوم ښي خواته یو صفر یا زیاتوو، بیا د تقسیم عملیه سرته رسوو.

لومړی مثال: $\frac{۴}{۵} \rightarrow$ ۴ ÷ ۵ = ?

۴۰	۵
−۴۰	۰,۸
۰	

نو لروچې: ۰,۸ = $\frac{۴}{۵}$

دویم مثال د $\frac{۱۲}{۲۵}$ عام کسر په اعشاري کسر داسې بدلوو.

$\frac{۱۲}{۲۵}$ = ۱۲ ÷ ۲۵ = یا ۱۲,۰۰ ÷ ۲۵ = ?

نو: $\frac{۱۲}{۲۵} = ۰,۴۸$

دریم مثال:

د $\frac{۲۸}{۵۰}$ عام کسر په اعشاري کسر داسې بدلوو!

$\frac{۲۸}{۵۰} = ۲۸ \div ۵۰$ یا $۲۸,۰۰ \div ۵۰ = ?$

۲۸,۰۰	۵۰
−۰	۰,۵۶
۲۸۰	
− ۲۵۰	
۳۰۰	
− ۳۰۰	
۰۰۰	

نو $\frac{۲۸}{۵۰} = ۰,۵۶$ کیږي.

که چېرې عام کسر په مخلوط ډول یعنې صحیح او کسري برخې ولري، په دې حالت کې په لاندې دووطریقو هغه په اعشاري کسر بدلوو.

لومړی طریقه

دعام کسر صحیح عدد د اعشاري عدد صحیح عدد هم دی.

یعنې: $۱\frac{۲}{۵} = ۱,۴$

په دې صورت کې د عام کسر صحیح عدد د اعشاري کسر صحیح عدد دی او یوازې واقعي کسر یا په خپله کسري برخه یې په اعشاري کسر بدلوو.

لومړی مثال

$\frac{۲}{۵}$ ۹ په اعشاري کسر بدلوو.

حل

په دې کسر کې یوازې د $\frac{۲}{۵}$ کسر په اعشاري کسر بدلوو او له هغه وروسته د ۹ صحیح عدد د اعشاري کسر د صحیح عدد په توګه ټاکو.

$$\frac{۲}{۵} = \frac{۲ \times ۲}{۵ \times ۲} = \frac{۴}{۱۰} = ۰,۴$$

یا

$$\begin{array}{r|l} ۲۰ & ۵ \\ \hline -۲۰ & ۰,۴ \\ \hline ۰ & \end{array}$$

په پایله کې: ۹,۴ = $\frac{۲}{۵}$ ۹ کېږي.

دویم مثال: د $\frac{۷}{۵۰}$ ۹۲ عام کسر په اعشاري کسر بدلوو.

حل: د $\frac{۷}{۵۰}$ ۹۲ په عام کسر کې یوازې $\frac{۷}{۵۰}$ کسري عدد په اعشاري کسر بدلوو او له هغه وروسته د ۹۲ عدد د صحیح عدد په توګه ټاکو.

$$\frac{۷}{۵۰} = \frac{۷ \times ۲}{۵۰ \times ۲} = \frac{۱۴}{۱۰۰} = ۰,۱۴$$

اوس د ۹۲ عدد د (۰,۱۴) لاسته راغلی اعشاري کسرد صحیح عدد په توګه لیکو، په پایله کې د ۹۲,۱۴ اعشاري کسر په لاس راځي.

یعنې ۹۲,۱۴ = $\frac{۷}{۵۰}$ ۹۲ کېږي.

دویمه طریقه:

په دې طریقه کې مخلوط عدد په غیر واقعي کسر بدلوو، بیا صورت په مخرج باندې وېشو چې اعشاري کسر په لاس راشي.

لومړی مثال د $\frac{۵}{۱۰}$ ۴ عام کسر په اعشاري کسر بدلوو.

حل $\frac{۵}{۱۰}$ ۴ په غیر واقعي کسر بدلوو:

$$۴\frac{۵}{۱۰} = \frac{(۴ \times ۱۰) + ۵}{۱۰} = \frac{۴۵}{۱۰}$$

اوس د $\frac{۴۵}{۱۰}$ کسر په اعشاري کسر بدلوويعنې صورت پرمخرج وېشو.

$$۴\frac{۵}{۱۰} = \frac{۴۵}{۱۰} = ۵,۴$$

دويم مثال

د $۶\frac{۱}{۴}$ عام کسر لاندې ډول په اعشاري کسر بدلوو:

حل

$$۶\frac{۱}{۴} = \frac{(۶ \times ۴) + ۱}{۴} = \frac{۲۵}{۴}$$

اوس د $\frac{۲۵}{۴}$ کسر په اعشاري کسر بدلوو، يعنې صورت پر مخرج باندې وېشو:

۲۵	۴
−۲۴	۶,۲۵
۱۰	
−۸	
۲۰	
−۲۰	
۰۰	

په پايله کې ۶,۲۵ = $۶\frac{۱}{۴}$ کېږي.

فعاليتونه

۱- لاندې عام کسرونه په اعشاري کسرونو بدل کړئ؟

$۸\frac{۲}{۱۰}$ ، $۱۹\frac{۲۴}{۱۰۰}$ ، $۶\frac{۳۵}{۵۰}$ ، $۶\frac{۷}{۸}$ ، $۴\frac{۵}{۲۲۵}$ ،

، ، ، ،

، ، ، ،

، ، ، ،

،

د عشاري کسر بدلول په عام کسر باندې

د اعشاري کسر بدلول په عام کسر باندې د اعشاريې د نښې د ښي خوا عددونه د عام کسر په صورت او په مخرج کې د مميزې (د اعشاري علامه) پر ځای (۱) او د هر اعشاري رقم پر ځای صفرونه ليکو. په دې صورت کې اعشاري کسر په عام کسر بدليږي.

پوښتنې:

مثال: ۰,۴۵ په لاندې ډول په عام کسربدلوو:

۱ - لاندې کسرونه په اعشاري کسرونو بدل کړئ؟

$\frac{۱۸}{۱۰۰}$ $\frac{۱۶}{۱۰}$ $\frac{۷۶}{۱۰۰۰}$ $\frac{۶۷}{۱۰۰۰۰}$ $\frac{۴۵}{۱۰۰}$

۲ - لاندې هر يو عام کسر په اعشاري کسر بدل کړئ؟ $\frac{۴۵}{۱۰۰}$ = ۰,۴۵

$\frac{۷}{۵}$ $\frac{۹}{۲۵}$ $\frac{۸}{۶}$ $\frac{۳}{۵}$ $\frac{۸}{۱۰۰}$

۳- لاندې عام کسرونه په اعشاري کسرونو بدل کړئ؟

مثال: ۲,۲۵ اعشاري کسر په دې ډول په عام کسر بدلوو:

دلته د اعشار کسر صحيح عدد د عام کسر د صحيح عدد په حيث په پام کې نيسو.

$۱\frac{۲۰}{۱۰}$ $۱\frac{۵}{۱۵}$ $۶\frac{۷}{۸}$ $۶\frac{۴}{۱۲۵}$ $۵\frac{۴}{۲۰}$ ۹

$۲\frac{۱}{۴}$ $۲\frac{۲۵}{۱۰۰}$ = $۲\frac{۱۹}{۷۱}$ = $۲,۴۵$

کورنۍ دنده

که چيرې ټولې پوښتنې په ټولګي کې حل نه شي پاتې پوښتنې په کور کې حل کړئ.

فعالیتونه

لاندې اعشاري کسرونه په عام کسر بدل کړئ.

۱۶,۰۶ ، ۶,۳۲ ، ۱۲,۰۰۱ ، ۴,۰۸ ، ۰,۲۵۴

پوښتنې

لاندې اعشاري کسرونه په عام کسر بدل کړئ.

۳۵,۰۵۲ ، ۰,۰۰۰۰۵۶ ، ۷۶۸,۰۰۰۸۹ ، ۱۵۲,۰۰۸۷ ، ۰,۵

کورنۍ دنده

لاندې اعشاري کسرونه په خپلو کتابچو کې په عام کسر بدل کړئ.

۰,۶۰۰ ، ۱۴,۰۰۵ ، ۲۵,۰۷

اعشاري متوالي کسرونه

- څوک ویلای شي چې متوالي اعشاري کسر کوم کسر ته ویل کیږي؟

په ځینو حالتونو کې له داسې عددونو سره مخامخ کیږو چې هره څومره یې یو پر بل وویشو، باقیمانده یې نه صفر کیږي. په تکرار او پرله پسې توګه راځي یعنې په خارج قسمت کې یو یا څو رقمونه په تکراري توګه راځي.هغه اعشاري کسر چې د دا ډول تقسیم له عملیې څخه منځ ته راځي متوالي (پرله پسې) اعشاري کسرونه بلل کیږي.

$$\frac{۱}{۳} = ۰,۳۳۳۰۰۰ = ۰,\overline{۳}$$

لومړی مثال:

دویم مثال: $\frac{۲۰}{۶}$ او $\frac{۴۵}{۱۱}$ عام کسرونه په اعشاري کسرونو بدل کړئ.

۶	۲۰
۳,۳۳۳	−۱۸
	۲۰
	− ۱۸
	۲۰
	− ۱۸
	۲

په همدې ډول

۱۱	۴۵
۴,۰۹۰۹	−۴۴
	۱۰۰
	− ۹۹
	۱۰۰
	− ۹۹
	۱

په پایله کې $۰,\overline{۳}$ = ۰,۳۳۳۰۰۰ = $\frac{۲۰}{۶}$ او همدارنګه ۴,۰۹۰۹۰۰۰ = $\frac{۴۵}{۱۱}$ لاسته راځي د داسې متوالي اعشاري کسر خارج قسمت دارنګه لیکو.

$\frac{۱}{۳}$ = ۳,$\overline{۳}$ $\qquad$ $\frac{۴۵}{۱۱}$ = ۴,۰$\overline{۹}$

په لومړي مثال کې د ۳ رقم او په دویم مثال کې ۰۹ په تکراري توګه راغلي د ي. چې داسې کسرونو ته اعشاري متوالی کسرونه وایي. دې ډول کسرونو لپاره خارج قسمت داسې لیکي.

$\frac{۱}{۳}$ = ۳,$\overline{۳}$ $\qquad$ $\frac{۴۵}{۱۱}$ = ۴,۰$\overline{۹}$

د خارج قسمت د تکراري رقمونو په سر باندې د (ــ) نري خط علامه لیکو او داسې لوستل کېږي. ۳ لسم متوالي، همدارنګه ۹ ۰ سلم متوالي ځنې وختونه د متوالي کسر د ښودلو لپاره د متوالي رقم پر سر یوه نقطه (۰) لیکي مثلاً:

$\frac{۱}{۳}$ = ۰,$\overline{۳}$ او یا $\frac{۶}{۱۱}$ = ۰,$\overline{۴۵}$

که چېرې متوالي رقمونه ډېر وي نوپه اول او وروستي رقم باندې صفرونه لیکي.

مثلاً: $\frac{۲۶}{۱۱۱}$ = ۰,$\overline{۲۳۴}$

درې نقطې (...) مفهوم دا دی چې ۳ او ۹ ۰ دوام لري.

فعالیتونه

لاندې کسرونه په اعشاري کسر تبدیل کړئ او وواياست چې کوم یو یې متوالي او کوم یو یې غیر متوالي دی؟

$\frac{۱}{۲}$ ، $\frac{۳}{۹}$ ، ۱۱ ، $\frac{۵}{۱۱}$ ۱۸ ، $\frac{۱}{۴}$ ۱۲ ، $\frac{۴}{۵}$ ۱۶

$\frac{۳}{۱۱}$ ، $\frac{۹}{۴}$ ۱۲

کورنۍ دنده

د $\frac{۴}{۵}$ ۱۶ عام کسر په اعشاري کسر واړوئ او وواياست چې دا اعشاري کسر متوالي دی که غیر متوالي ؟

د متوالي اعشاري کسرونو بدلول په عام کسرباندې:

- څرنګه کولی شو یو متوالی اعشاري کسر په عام کسر بدل کړو؟

مخکې وویل شول چې د اعشاري کسر بدلول په عام کسر په مخرج کې د ممیزې علامې په ځای (۱) اود هر اعشاري رقم په ځای صفر لیکو. په دې برخه کې مخکې مثالونه کار شول.که چېرې اعشاري کسر متوالي وي، په دې صورت کې په مخرج کې د هراعشاري متوالي رقم په ځای ۹ لیکل کېږي .

لومړی مثال $\frac{۱}{۳} = \frac{۳}{۹} = ۰,\overline{۳}$ $\quad ۲\frac{۵}{۱۱} = ۲\frac{۴۵}{۹۹} = ۲,\overline{۴۵}$

که چېرې اعشاري کسر د متوالي اوغیر متوالي رقمونو څخه مرکب وي دټولو اعشاري رقمونو څخه غیر متوالي رقمونه تفریق کوو او په مخرج کې د هر متوالي رقم په ځای (۹) او غیر متوالي رقم په ځای صفر لیکو .

مثال: ۰,۲۳$\overline{۷}$ چې د ۷ رقم متوالي او ۲۳ غیر متوالي دي.

$$۰,۲۳\overline{۷} = \frac{۲۳۷ - ۲۳}{۹۰۰} = \frac{۲۱۴}{۹۰۰} = \frac{۱۰۷}{۴۵۰}$$

دویم مثال: ۹,۶۷$\overline{۴۳۲}$ متوالي اعشاري کسر کې د ۴۳۲ عدد رقمونه متوالي او ٦٧ غیر متوالي دي چې په دې ډول یې په عام کسر بدلوو.

$$۹,۶۷۴۳۲\overline{۳۲} = ۹\frac{۶۷۴۳۲\overline{۳۲} - ۶۷}{۹۹۹۰۰} = ۹\frac{۶۷۳۶۵}{۹۹۹۰۰} = ۹\frac{۴۹۹}{۷۴۰}$$

په دویم مثال کې که چېرې وغواړو چې دعام کسر غیر واجب شوی شکل لاسته راشي، صحیح عدد د مفروق او مفروق منه سره په لاندې توګه یو ځای کوو.

دریم مثال:

$$۹,۶۷۴۳۲ = \frac{۹۶۷۴۳۲ - ۹۶۷}{۹۹۹۰۰} = \frac{۹۶۶۴۶۵}{۹۹۹۰۰} = \frac{۷۱۵۹}{۷۴۰}$$

پوښتنې:

لاندې متوالي او غیر متوالي کسرونه په عام کسر بدل کړئ؟

$$۹,۵۲۱\overline{۷۹} \text{ ، } ۷,\overline{۲۳} \text{ ، } ۰,۲۰\overline{۵۶} \text{ ، } ۰,۹\overline{۲۴} \text{ ، } ۰,۸۱\overline{۳۲}$$

کورنۍ دنده

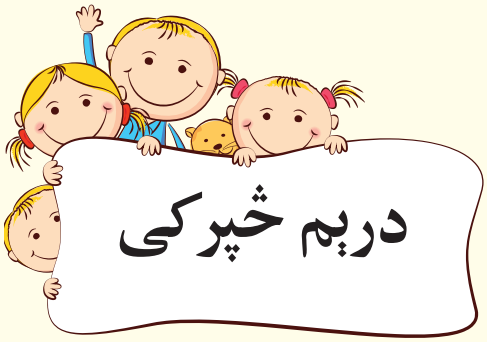

۸, ۲ اعشاري کسر په عام کسر واړوئ

نسبت، تناسب او فیصد

۱ - نسبت

• عبـدالله ۸۰ افغانـی لـري، ورورپـې ۲۰ افغانـي لـري خـوک ویـلای شـي چې د عبـدالله د ورورپیسـي د عبـدالله دپیسـو څـو مـه برخـه ده ؟

گرانـوزده کوونکـو! کـه دوه توپـه ټوکـر چې یـو یې ۵۰ متـره او بـل یې ۲۰ متـره اوږدوالـی ولـري. د دې لپـاره چې پـوه شـو لومـړی تـوپ ټوکـر د دویـم تـوپ څـو برابـره دی، نـو د لومـړي تـوپ د ټوکراوږدوالـی د دویـم تـوپ ټوکـر پـه اوږدوالـي تقسـیموو مثـلاً: ۵۰ ÷ ۲۰ = ۲,۵

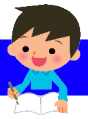

نوویـلای شـو چـې د لومـړي تـوپ ټوکـر اوږدوالـی ددویـم تـوپ ۲,۵ چنـده (برابـره) دی. پـه همـدې ترتیـب کـه چېرې پـه لومـړي ټولگـي کې ۳۶ تنـه زده کوونکـي او پـه دویـم ټولگـي کې ۱۲ تنـه زده‌کوونکـي وي، د کـوم ټولگـي زده کوونکـي نسـبت بـل ټولگـي تـه زیـات دي، پـه څومـره شـمېر زیـات دي؟ تاسـې بایـد داسـې پیـدا کـړئ ۳۶ – ۱۲ = ۲۴

یعنـې دا چـې د لومـړي ټولگـي زده‌کوونکـي نسـبت دویـم ټولگـي تـه ۲۴ تنـه

زیات دي. خو د دویمې برخې ځواب دتقسیم په واسطه داسې لیکلای شو ۳۶ ÷ ۱۲ = ۳

نو ویلی شو چې د لومړي ټولګي د زده‌کوونکو شمیر له دویم ټولګي څخه درې (۳) چنده دی. د پورته دوو مثالونو له حل څخه ویلی شو: د دوو همجنسوکمیتونو تر منځ نسبت له هغه عدد څخه عبارت دی چې وښیي لومړی کمیت د دویم کمیت څوومه برخه ده او یا دویم کمیت څوځلي په لومړي کمیت کې شامل دی؟ مثلاً:که ووایو چې د دوو وزنونو نسبت. $\frac{۳}{۴}$ دی، مطلب دا دی چې لومړی وزن د دویم وزن $\frac{۳}{۴}$ برخې دی، یا په بل عبارت لومړی وزن داسې لاسته راځي که چیري دویم وزن پر(۴) مساوي برخو ووېشل شي ۳ برخې له هغوڅخه واخیستل شي.

د دوو عددونو د نسبت د ښودلو لپاره د کسري خط یا ÷ او یا د (:) نښې څخه کار اخلو او داسې لیکو: $\frac{۳}{۴}$ ، ۴ ÷ ۳، ۴ : ۳

د کسري خط شکل ډېر په کار وړل کېږي.

یادونه: باید یادونه وکړو ددوو کمیتونو ترمنځ هغه وخت نسبت جوړولای شو چې دواړه همجنس وي او په یوه واحد سره اندازه شوي وي. که چېرې عینې واحدونه، ونه لري په دې صورت کې یوې د بل واحد په جنس باندې بدلوو.

مثال:

$$\frac{۲}{۵} = \frac{۲۰۰}{۵۰۰} = \frac{۲۰۰ \text{ سانتي متر}}{۱۰۰ \times ۵ \text{ سانتي متر}} = \frac{۲۰۰ \text{ سانتي متر}}{۵ \text{ متر}}$$

نسبت یوازې یو مجرد عدد دی، ځکه چې واحد نه لري دصورت او مخرج مشترک واحدونه یې په عملیه کې اختصاریږي. د کسري عددونوترمنځ هم نسبت لیکلای شو،خوپه دې صورت کې باید ساده شي.

مثال د $\frac{۳}{۴}$ او $\frac{۵}{۶}$ تر منځ نسبت دا ډول لیکلی شو:

$$\frac{۳}{۴} \div \frac{۵}{۶} = \frac{۳}{۴} \times \frac{۶}{۵} = \frac{\overset{۹}{\cancel{۱۸}}}{\underset{۱۰}{\cancel{۲۰}}} = \frac{۹}{۱۰}$$

یا

$$\frac{۱,۵}{۲,۱} = \frac{\overset{۵}{\cancel{۱۵}}}{\underset{۷}{\cancel{۲۱}}} = \frac{۵}{۷}$$

فعالیتونه

لاندې نسبتونه پیدا کړئ.

الف- د ۳۰ دقیقو او ۲ ساعتونوتر منځ نسبت.

ب - د ۲ کیلوګرام وریجو او ۸۰۰ ګرامه وریجو تر منځ نسبت.

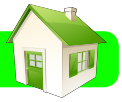

ج - د یوې مربع د ضلعې یا څنډې او محیط تر منځ نسبت پیدا کړئ، که چېرې د یوې څنډې اوږدوالی ۸ سانتي متره وي.

کورنۍ دنده

۱. د ۳۲ او ۱۶ ترمنځ نسبت پیدا کړئ.

۲. د ۶۳ او ۵۴ تر منځ نسبت پیدا کړئ.

۳. د ۴۲ او ۲۴ تر منځ نسبت وروسته له اختصار څخه پیدا کړئ.

معکوس نسبتونه

- څوک کولای شي دیو عدد معکوس دتختې پرمخ ولیکئ؟
- څوک کولای شي د یوه نسبت مثال او د هغه معکوس پر تختې ولیکئ؟

دوه نسبتونه هغه وخت یود بل معکوس دي چې یویې د بل له معکوس څخه په لاس راغلی وي.

مثال: $\frac{۵}{۷}$ او $\frac{۷}{۵}$ یود بل معکوس دي.د دوو معکوسو نسبتونو د ضرب حاصل د یوه سره مساوي دی. مثلاً:

$$\frac{\cancel{۷}^{۱}}{\cancel{۵}_{۱}} \times \frac{\cancel{۵}^{۱}}{\cancel{۷}_{۱}} = \frac{۱ \times ۱}{۱ \times ۱} = \frac{۱}{۱} = ۱$$

لومړی مثال: دیوه بڼ مساحت ٦ جریبه او د یوې ټوټې ځمکې مساحت ۱۸ جریبه دی.

د ځمکې د مساحت او بڼ تر منځ نسبت ولیکئ او و ښیاست چې د ځمکې مساحت د بڼ د مساحت څو برابره ده؟

$$\text{نسبت} = \frac{\text{دځمکې مساحت}}{\text{دبڼ مساحت}} = \frac{\cancel{۱۸}^{۳}\ \text{جریبه}}{\cancel{۶}_{۱}\ \text{جریبه}} = ۳$$

همدارنګه د بڼ او ځمکې د مساحتونو ترمنځ نسبت ولیکئ.

آیا دبڼ او ځمکې د مساحت نسبت د ځمکې او بڼ د نسبت معکوس دی؟

دبن او ځمکې د مساحتونو نسبت = $\frac{\text{دبن مساحت}}{\text{دځمکې مساحت}}$ = $\frac{\overset{۱}{\cancel{۶}}\ \text{جریبه}}{\underset{۳}{\cancel{۱۸}}\ \text{جریبه}}$ = $\frac{۱}{۳}$

حل:

په دې حالت کې ویلای شو چې دبن مساحت د ځمکې د مساحت یو دریم دی.

$$\frac{\overset{\cancel{۱}}{۱}}{\underset{\cancel{۶}}{۱۸}} \times \frac{\overset{\cancel{۱}}{۱}}{\underset{\cancel{۱۸}}{۶}} = \frac{۱ \times ۱}{۱ \times ۱} = ۱$$

نو د معکوسو نسبتونو د تعریف له مخې $\frac{۳}{۱}$ و $\frac{۱}{۳}$ یو دبل معکوس دي، اوس ویلای شو چې د ځمکې مساحت دبن د مساحت درې برابره دی .

فعالیتونه

د لاندې نسبتونو معکوس ولیکئ.

$\frac{۸}{۹}$ ، $\frac{۱۲}{۱۳}$ ، $\frac{۱۷}{۲۱}$ ، $\frac{۳۳}{۷۱}$ او $\frac{۷۳}{۸۵}$

ځینې وخت داسې هم پېښېږي چې د دوو عددونو ترمنځ نسبت او لومړی نسبت یو عدد یې راکړل شوی وي او بل عدد یې د هغه له مخې پیداکړو.

دویم مثال: که چېرې د دوو عددونو ترمنځ نسبت $\frac{۳}{۵}$ وي او څلورم عددیې یې ۲۵ وي دریم عدد یې پیداکړئ.

$$\frac{۳}{۵} = \frac{\text{مطلوب عدد}}{۲۵}$$

$$\text{مطلوب عدد} = \frac{۳ \times ۲۵}{۵} = ۱۵$$

دریم مثال: د دوو میوو په مخلوط کې ۵ : ۳ مندکې او ممیز دي، په یو کیلوګرام مخلوط شوې میوې کې څوګرامه مندکې او څوګرامه ممیز دي ؟

حل: د مخلوط د اجزاوو مجموعه ۸ = ۵+ ۳ دي.

یعنې که چېرې ټول مخلوط په ۸ مساوي برخو ووېشل شي له هغې څخه ۵ برخې ممیز او ۳ برخې مندکې دي.

څرنګه چې یو کیلوګرام = ۱۰۰۰ ګرامه کېږي.

$$\text{د ممیزواندازه} = \frac{\overset{۱۲۵}{\cancel{۱۰۰۰}}}{\underset{۱}{\cancel{۸}}} \times ۵ = ۱۲۵ \times ۵ = ۶۲۵\text{ګرامه}$$

۱- یادونه: په دریم مثال کې(۵:۳) د درې نسبت د پنځو مفهوم ورکوي ځکه چې د ریاضي افادې د کینې خوا څخه ښي خواته لیکل کېږي.

د مندکو اندازه $= \frac{\cancel{1000}^{125}}{\cancel{8}_{1}} \times 3 = 125 \times 3 =$ ۳۷۵ ګرامه

څلورم مثال: د ۴۰ لیتره شربت او اوبو محلول نسبت ۳ او یو (۱) دی.

څومره اوبه پکې زیاتې شي چې د شربت او اوبو نسبت $\frac{5}{2}$ شي.

حل: د محلول د نسبتونو مجموعه مساوي ده له: ۴ =۱ +۳ څخه

د شربت اندازه $= \frac{\cancel{40}^{10}}{\cancel{4}_{1}} \times 3 =$ ۳۰ لیتره

د اوبو اندازه $= \frac{\cancel{40}^{10}}{\cancel{4}_{1}} \times 1 =$ ۱۰ لیتره

څرنګه چې ۳۰ لیتره ثابت دي یوازې اوبه دې زیاتې شي تر څو $\frac{5}{2}$ نسبت راکړي.

په دې صورت کې لروچې:

$$\frac{30}{\text{اوبه}} = \frac{5}{2}$$

نو:

$$\text{د اوبو مقدار} = \frac{۳۰ \times ۲}{۵} = ۶ \times ۲ = \text{۱۲ لیتره}$$

څرنګه چې مخکې ۱۰ لیتره اوبه موجودې وې. هغه اوبه چې زیاتې شوي دي ۲ لیتر= ۱۰ لیتره - ۱۲لیتره دي.

کورنۍ دنده

۱- که د دوو عددونو تر منځ نسبت $\frac{۵}{۷}$ او یو له هغو عددونو څخه ۳۵ وي بل عدد یې پیدا کړئ.

۲- که د مشر ورور عمر ۲۴ کاله او د کوچني ورور عمر یې ۸ کاله وي، د مشر او کشر ورور د عمرونو ترمنځ نسبت پیدا کړئ.

پوښتنې:

۱- د۱۵ دقیقو او ۱۸ ساعتونو تر منځ نسبت پیدا کړئ.

۲- یو مخلوط ۵, ۳۵کیلوګرامه وزن لري. په دغه مخلوط کې ۲۲ ګرامه سپین زر او پاتې برخه یې مس دي، لومړی د مسو او سپینو زرو ترمنځ نسبت پیداکړئ، دویم د مسو او مخلوط ترمنځ نسبت پیدا کړئ، دریم د سپینو زرو او مخلوط ترمنځ نسبت پیدا کړئ.

۳- د دوواوږدوالو ترمنځ نسبت $\frac{۱}{۲}$ ۵ دی، که چېرې لومړي اوږدوالی ۴۲,۵متره وي، دویم اوږدوالی پیدا کړئ.

۴- د پلار عمر ٦٥ کاله او د زوی عمریې ۲۵ کاله دی، د دوي د عمرونو ترمنځ نسبت پیدا کړی.

۵- د $\frac{۳}{۷}$ یو مساوي نسبت پیدا کړئ چې د دوو حدونو مجموعه یې ۱۸۰ شي.

۶- د یوې ټوټې ځمکې د سور او اوږدوالي تر منځ نسبت $\frac{۲}{۳}$ دی، که اوږدوالی یې ۴۵ متره وي، سور یې پیدا کړئ.

۷- د یوه زوی او پلار د عمرونو ترمنځ نسبت $\frac{۳}{۸}$ دی که زوی یې ۱۲ کاله عمر ولري، د پلار عمریې پیدا کړئ.

۸- یو ورور ۱۲ کلن او بل ورور یې ۲٦ کاله عمر لري، د دواړو ورونو د عمرونو تر منځ نسبت پیدا کړئ.

۹- د یوې دایرې د محیط او قطر نسبت $\frac{۲۲}{۷}$ دی، د دایرې محیط پیدا کړئ. په داسې حال کې چې د دایرې قطر ۸۴, ۲۱ سانتي متره وي؟

کورنۍ دنده

۹ګڼه پوښتنه په خپلو کتابچو کې حل او له خپل ځان سره یې راوړئ.

۲ - تناسب

- څوک کولای شي چې پر تخته یو نسبت ولیکي؟
- څوک کولای شي یو بل نسبت چې له دې نسبت سره مساوي وي، پر تختې ولیکي؟

د دوو نسبتونو مساوات ته تناسب ویل کېږي. مثال: $\frac{۱۲}{۱۵} = \frac{۴}{۵}$ یو تناسب دی، څرنګه چې دغه دواړه نسبتونه خپل منځ کې یعنې د $\frac{۱۲}{۱۵}$ نسبت مساوي د $\frac{۴}{۵}$ نسبت سره نو، ځکه یې تناسب جوړکړیدی.

نو وایو که چېرې د دووعددونو نسبت د دوو نورو عددونو له نسبت سره مساوي وي، نودا څلور عددونه یوتناسب جوړوي. د پورته تعریف څخه معلومېږي چې یو تناسب څلور حده لري چې د لومړي نسبت صورت او د دویم نسبت مخرج ته طرفین، د لومړي نسبت مخرج او د دویم نسبت صورت ته وسطین ویل کېږي، په پورته مثال کې د ۴ او ۱۵ عددونه د تناسب طرفین د ۵ او ۱۲ عددونه د تناسب وسطین بلل کېږي. که چېرې پورتنی تناسب په لومړي شکل ولیکو داسې لیکل کېږي.

وسطین

۴ : ۵ = ۱۲ : ۱۵

طرفین

په همدې ډول $\frac{۱۵}{۲۱} = \frac{۵}{۷}$ یا----۱۵: ۲۱= ۵: ۷. داسې لوستل کېږي

$\frac{۵}{۷}$ مساوي کېږي له $\frac{۱۵}{۲۱}$ یاد ۵ او ۷ نسبت مساوي ده د ۱۵ او ۲۱ له نسبت سره.

په حساب کې د تناسب خاصیتونه:

لومړی خاصیت: په عمومي توګه که چېرې یو تناسب موجود وي لکه ۹ : ۱۲ = ۳ : ۴ په دې صورت کې دتناسب دطرفینو دضرب حاصل مساوي دی دوسطینو دضرب له حاصل سره. یعنې:۴× ۹= ۱۲× ۳ چې دغه خاصیت دتناسب اساسي خاصیت بلل کېږي.

مثال: د $\frac{۵}{۷} = \frac{۲,۵}{۳,۵}$ په تناسب کې لیدل کېږي، چې:

۵ × ۳,۵ = ۷ × ۲,۵

۱۷,۵ = ۱۷,۵

همدارنګه:

$$\frac{\frac{۳۱}{۳}}{\frac{۲۵}{۲}} = \frac{\frac{۲}{۳}}{\frac{۲۵}{۳۱}}$$

$$\frac{\cancel{۳۱}}{۳} \times \frac{۲۵}{\cancel{۳۱}} = \frac{۲۵}{\cancel{۲}} \times \frac{\cancel{۲}}{۳}$$

$$\frac{۲۵}{۳} = \frac{۲۵}{۳}$$

د طرفین او وسطین د ضربولو څخه وروسته لرو:

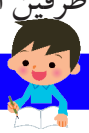

فعالیتونه

کوم یو له لاندېنیو نسبتونو څخه یو تناسب جوړوي ؟

۲,۰۴ : ۰,۶ = ۲,۲۷ : ۰,۸

۰,۱۱۲ : ۰,۲۸ = ۰,۲۰۴ : ۰,۵۱

$$\frac{۲}{۳} : \frac{۵}{۶} = \frac{۴}{۳} : \frac{۵}{۳}$$

$$۱\frac{۱}{۳} : \frac{۸}{۹} = ۲\frac{۲}{۵} : ۱\frac{۹}{۱۵}$$

که چېرې د تناسب د څلورو حدونو څخه یو حد یې نامعلوم وي ،کولای شو چې نامعلوم حد پیدا کړو؟

مثلاً: که د یوه تناسب حدونه ۴، ۵، ۲۴ وي څلورم حد یې پیدا کړئ .

تناسب یې داسې جوړولای شو:

$$\frac{۴}{۵} = \frac{۲۴}{?}$$

حل:

$$\text{نامعلوم یاڅلورم حد} = \frac{۵ \times ۲۴}{۴} = ۳۰$$

یعنې د وسطینو د ضرب حاصل د طرفینو په یوه حد باندې وېشو او نامعلوم حد په لاس راځي.

همدارنګه، که چېرې د تناسب دویم حد نا معلوم وي. د پورته قاعدې سره سم معلومیدای شي. مثلاً پورتنی تناسب داسې لیکلای شو:

$$\frac{۲۴}{?} = \frac{۳۰}{۵}$$

$$\text{دویم حد} = \frac{\overset{۱}{\cancel{۵}} \times \overset{۴}{\cancel{۲۴}}}{\underset{\underset{۱}{\cancel{۶}}}{\cancel{۳۰}}} = ۴$$

یعنې که چېرې د تناسب د طرفینو د ضرب حاصل په یوه معلوم وسط ووېشل شي، د تناسب نا معلوم وسط په لاس راځي.

فعالیتونه

په لاندې تناسبونو کې نامعلوم حدونه پیدا کړئ او تناسب پوره کړئ.

$$\frac{۷,۶۲}{۶,۳۵} = \frac{۶۷,۸}{؟} \quad ، \quad \frac{۱۱,۲}{۳۴,۴} = \frac{؟}{۵۱,۶}$$

کورنۍ دنده

په لاندې تناسبونو کې نامعلوم حدونه پیدا کړئ.

$$\frac{۴\frac{۱}{۲}}{۲\frac{۱}{۴}} = \frac{؟}{۳\frac{۱}{۵}} \quad ، \quad \frac{۵\frac{۱}{۴}}{?} = \frac{۵\frac{۳}{۵}}{۳\frac{۱}{۲}}$$

مستقیم او معکوس تناسب

- آیا په یوه کارکې د کار کوونکو زیاتوالی د کار په وخت کې کموالي راوړي؟

که چېرې په یو تناسب کې د دوو همجنسو مقدارو نسبت دبل همجنس مقدار له نسبت سره مساوي وي په تناسب کې دوه حالته منځ ته راځي:

لومړی حالت: که چېرې لومړی مقدار زیات شي دویم مقدار هم ورسره زیات شي، اوکه چېرې لومړی مقدار کم شي، دویم مقدار هم کم شي دغه ډول تناسب ته مستقیم تناسب وایي او نوموړي مقدارونه یو د بل سره مستقیماً متناسب دي. د مثال په ډول: که دچرګې د یوې هګۍ بیه ۳ افغانۍ وي دوه هګۍ ٦ افغانۍ او ۳ هګۍ ۹ افغانۍ کېږي، یعنې په هره اندازه یې چې د هګیو شمیر زیاتیږي، په هم هغه اندازه یې بیه هم زیاتیږي او که د هګیو شمېر کم شي بیه یې هم کمیږي.

په همدې توګه که چیرې د یو کیلوګرام غوښې بیه ۱۸۰ افغانۍ وي، نو د نیم کیلوګرام غوښې بیه ۹۰ افغانۍ کېږي او د یو پر دریم کیلوګرامه غوښې بیه ۶۰ افغاني او د $\frac{۱}{۴}$ کیلوګرام غوښې بیه ۴۵ افغاني کېږي دلته لیدل کېږي څومره چې غوښه کمیږي، په همغه اندازه د غوښې بیه هم کمیږي چې دا دمستقیم تناسب مثالونه دي او د مستقیم تناسب لپاره لاندې مثالونه په پام کې ونیسئ.

۱. د شیانو وزن د هغوی د بیې سره لکه: اوړه، غوړي، وریجې او نور د هغوی د بیو سره. یعنې هر څومره چې وزن زیات شي، بیه یې هم زیاتیږي.

۲- د شیانو حجم د هغوی د بیې سره لکه: شیدې، تیل، پترول، لرګي او

نـور د هغـو د بيـو سـره...

۳- د کارګرانو اجوره د کار د ورځو سره.

۴- د خوراک اندازه د خلکو د شمېر سره.

۵- د حجم اندازه د هغه د وزن سره مستقیماً متناسب کیدای شي.

۶- د ټوکر اندازه د کالیو د جوړو د شمیر سره.

څوک کولای شي ووایي چې معکوس تناسب څه ډول یوتناسب دی؟

دویـم حالـت: کـه چېـرې لومـړۍ انـدازه زیاتـه شـي او دویمـه انـدازه کمـه شـي او یـا دویمـه انـدازه زیاتـه او لومـړۍ انـدازه کمـه شـي، دې ډول تناسـب تـه معکـوس تناسـب ویـل کېـږي او مقدارونـه یـې یوبـل سـره پـه معکـوس ډول متناسـب بلـل کېـږي. د مثـال پـه ډول کـه چېـرې ۱۲ تنـه یـوکار پـه (۸) ورځـو کـې سـرته ورسـوي، نـو ٦ تنـه هغـه کار پـه ۱٦ ورځـو کـې او ۴ تنـه بـه یـې پـه۲۴ ورځـو کـې سـرته ورسـوي.

پـه همـدې ډول کـه یـو تـن یـو کار پـه ۴ ورځـو کـې سـرته ورسـوي، نـو ۲ تنـه بـه همدغـه کار پـه ۲ ورځـو کـې او ۴ تنـه بـه هـم هغـه کار پـه یـوه ورځ کـې سـرته ورسـوي.

پـه دې مثالونـو کـې لیـدل کېـږي، کـه چېـرې د کار کوونکـو شـمیر کـم شـي نـو زیاتـو ورځـو تـه اړتیـاده او کـه چېـرې د کار کوونکـو شـمیر زیـات شـي لـږو ورځوتـه اړتیـا پیـدا کېـږي چې پورتـه مثالونـه د معکـوس تناسـب مثالونـه دي.

د تناسب مثالونه

لومړی مثال: د ۲۵ کیلوګرامه ممیزو بیه ۲۵۰۰ افغانۍ ده. د ۱۲۴ کیلوګرام ممیزو بیه پیدا کړئ؟

حل

$$\frac{\text{۲۵ کیلوګرام ممیز}}{\text{۱۲۴ کیلوګرام ممیز}} = \frac{\text{۲۵۰۰}}{?}$$

$$\text{ثلورم حد} = \frac{\overset{\text{۱۰۰}}{\cancel{\text{۲۵۰۰}}} \times \text{۱۲۴}}{\underset{\text{۱}}{\cancel{\underset{\text{۵}}{\cancel{\text{۲۵}}}}}} = \text{۱۲۴۰۰ افغانۍ}$$

دویم مثال: د ۲,۵ متره ټوکر بیه ۱۹۵ افغانۍ ده. د ۱,۷ متره ټوکر بیه پیدا کړئ؟

حل

$$\frac{\text{۲,۵}}{\text{۱,۷}} = \frac{\text{۱۹۵}}{?}$$

$$\text{ثلورم حد} = \frac{\text{۱۹۵} \times \text{۱,۷}}{\text{۲,۵}} = \frac{\text{۳۳۱۵}}{\text{۲۵}} = \text{۱۳۲,۶افغانۍ}$$

دریم مثال: احمد یو کار په ۱۲ ورځو کې او محمود هغه په ۱۸ ورځو کې سرته رسوي، که چېرې دواړه یو ځای شي دغه کار به په څو ورځو کې سرته ورسوي؟

حل:

لومړی باید د احمد د یوې ورځې کار پیدا کړو $\frac{۱}{۱۲}$ او د محمود د یوې

ورځـې کار $\frac{۱}{۱۸}$ څخـه عبـارت دی.

دواړه په یوه ورځ کې:

$$\text{د دواړو مجموعي کار په یوه ورځ کې} = \frac{۱}{۱۲} + \frac{۱}{۱۸} = \frac{۳}{۳۶} + \frac{۲}{۳۶} = \frac{۵}{۳۶}$$

نو احمد او محمود ټول کار په $\frac{۳۶}{۵} = ۷,۲$ ورځوکې سر ته رسوي.

څلورم مثال: څلور تنه کارکوونکي یوه ودانۍ په **۵** ورځوکې جوړوي، که چېرې وغواړو دا ودانۍ په دوو ورځوکې جوړه شي، نو څو تنو کارکوونکو ته اړتیا ده ؟

حل:

کارکوونکي	ورځې
۴	**۵**
؟	**۲**

څرنګه چې تناسب یو معکوس تناسب دی، نو دحل لپاره باید یو تناسب معکوس کړو.

$$\frac{۵}{۲} = \frac{؟}{۴} \text{ ،}$$

$$\text{دریم حد} = \frac{۴ \times ۵}{۲} = ۱۰$$ ۱۰ کارکوونکوته اړتیا ده،

فعالیتونه

په لاندې جدول کې دمربع محیط د ضلعو په متفاوتو اوږدوالو سره ګورئ جدول تکمیل کړئ او پو ښتنوتې ځواب ووایاست.

د څنډو یا ضلعو اندازه په متر	۳		۵			۱,۵
محیط په متر	۱۲	۳۶		۸۰	۱۰	

په پورته جدول کې $\frac{\text{د مربع ضلع}}{\text{د مربع محیط}}$ نسبت ثابت او مساوي د $\frac{۱}{۴}$ سره دی

آیا $\frac{\text{د مربع محیط}}{\text{د مربع ضلع}}$ نسبت کې کوم تفاوت موجود دی او که نه؟

آیا د مر بع محیط د هغې پر ضلع باندې نسبت یو ثابت عدد دی؟

کورنۍ دنده

یو کس یو کار په ۴ ورځو کې سرته رسوي او بل کس هغه کار په ۶ ورځو کې سرته رسوي. که چیرې هغوی دواړه یوځای کار وکړي، دا کار به په څو ورځو کې سرته ورسوي؟

پوښتنې

۱. دیوه تناسب درې لومړي حدونه $\frac{۱}{۸}$ ۷ ، ۵ او $\frac{۱}{۱۱}$ ۹ دي. څلورم حد یې پیدا کړئ؟

۲. د یوه تناسب لومړی، دویم او څلورم حدونه $\frac{۵}{۷}$ ، $\frac{۷}{۸}$ او $\frac{۲}{۳}$ دي درېیم حدیې پیدا کړئ.

۳. الف: د خوږې پخولو په یوه کارخونه کې د کېک د جوړېدو لپاره ۳ کېلوګرامه اوړوته، ۲ کېلوګرامه بورې ته اړتیا ده د ۴۵ کیلوګرامو د کېک لپاره څو مره اوړه او څومره بوره په کارده؟

ب: ددې ډول کیک د جوړولو لپاره ۳ کیلوګرامه اوړو او د چرګې ۳ دانو هګیوته اړتیا شته، د ۵۴ کیلوګرام اوړو لپاره څودانو هګیوته اړتیا ده؟

۴. د یوې فولادي کرې کتله چې ۶ سانتي متر مکعب حجم لري، وزن یې ۴۶,۸ ګرامه ده، بله کتله چې د همدغو فولادو څخه جوړه شوې ده، په داسې حال کې چې حجم یې ۲,۵ سانتي متر مکعبه وي، وزن یې معلوم کړئ؟

۵. د ۲۰ کیلوګرامو آلوبالو څخه ۱۶ کېلوګرامه د آلوبالو او به لاس ته راځي. له ۴۵ کیلوګرامه آلو بالو څخه څو مره او به په لاس راځي؟

۶. د $\frac{۵}{۸}$ نسبت سره یو مساوي نسبت پیدا کړئ چې د دوو حدونو د جمعي حاصل یې (۱۱۷) شي؟

۷. د $\frac{۵}{۸}$ سره یو مساوي نسبت پیدا کړئ چې د دوو حدونو توپیر یې ۱۵ وي؟

۸. د ۱٦ تنو مزدوري ۲۴۰۰ افغانۍ کېږي، د ۱۲ تنو مزدوري څومره کېږي؟

۹. د ۳۰۰ کېلوګرامه اوړوڅخه ۳٦۰ کېلوګرامه پخه ډوډۍ لاس ته راځي. د ۲۳۰ کېلوګرامه پخې ډوډۍ لپاره څومره اوړه په کاردي؟

۱۰. د (۵) متره ټوکر قیمت ۱۱۵۰ افغانۍ دي. د ۲۷ متره ټوکرو قیمت پیدا کړئ.

۱۱. یوه کارکوونکي په ۸ ورځو کې ۳۲۰۰ افغانۍ اخستي دي، که چېرې ۱۱ ورځې کاروکړي څو مره افغانۍ به واخلي؟

۱۲. یو نل یو حوض په ۴۰ ساعتونو کې او بل نل هم هغه حوض په ٦۰ ساعتونو کې ډکوي، که چېرې دواړه نلونه یوځای شي دغه حوض به په څو ساعتونو کې ډک کړي؟

۱۳. د یوې باغچې د $\frac{۳}{۴}$ برخې قیمت (۱۸۰۰۰۰) افغانۍ دي. د $\frac{۲}{۳}$ برخو قیمت یې پیدا کړئ.

۱۴. دوه کارکوونکي یو کار په ۱۲ ورځوکې سرته رسوي. ۸ کسان به هم هغه کار په څو ورځو کې سرته ورسوي ؟

۳- فیصد

• څوک کولای شي چې ووایي د ۱۰۰ افغانیو ۱۰ فیصده څو افغانۍ کیږي؟

د ورځنـي ژونـد د حسـابي کارونـو د آسـانتیا لپـاره د نـړۍ پـه ډ یـرو حسـابي معاملـو کـې پـه تیـره بیـا پـه سـوادګریزو معاملـو کـې د ګټې، تـاوان، لګښـت، د بانکونـو د سـرمایې د زیاتوالـي، کموالـي، احصائیـه، د عددونـو پرتلـه او نـورې حسـابي معاملې د سـلو لـه مخې سـنجوي. فیصـد پـه حقیقـت کـې د یـوه عـدد سـلمه برخـه ده چـې د ټـول شـي د یـوې برخـې ښـودنه کـوي. فیصـد د یـوه نسـبت څخـه عبـارت دی چـې لومـړی حـد یـې لـه سـلو سـره پرتلـه کیـږي. یـا فیصـد پـه حقیقـت کـې یـو کسـر دی چـې مخـرج یـې (۱۰۰) دی. او دا (٪) د فیصـد نښـه ده د مثـال پـه ډول کـه چیـرې زمونـږ مقصـد درې فیصـده وي، داسـې لیـکل کیـږي. (٪۳) یـا پنځـه فیصـد (٪۵).

کـه چیـرې وویـل شـي چـې سـوداګران د خپلـې ګټـې یـا عایـد څخـه د کال پـه سـلو افغانیـو کـې (۲) افغانـۍ یـا دوه فیصـده مالیـه ورکـوي، مقصـد دا دی چـې هـر سـوداګر پـه هـرو سـلو افغانیـو کـې (۲) افغانـۍ مالیـه ورکـوي، پـه همـدې ډول کـه چیـرې وویـل شـي، د کـور پـه کرایـه کـې (٪۱۰) فیصـده د مالیـې حـق دی. نـو پـه دقیقـه توګـه پوهیـږو چـې پـه سـلو کـې (۱۰) افغانـۍ مالیـه ورکـوي. اوس غـواړو د فیصـد اړیکـې لـه کسـرونو سـره پـه لانـدې شـکلونو کـې چـې هـر یـو یـې پـه سـلو مسـاوي برخـو وېشـل شـوی دی او د شـکل څـو فیصـده جـوړوي وښـیو.

دا چـې د تـورو شـوو برخـو او د شـکل د ټولـو برخـو ترمنـځ کـوم کسـر موجـود دی مطالعـه کـوو.

الف شکل

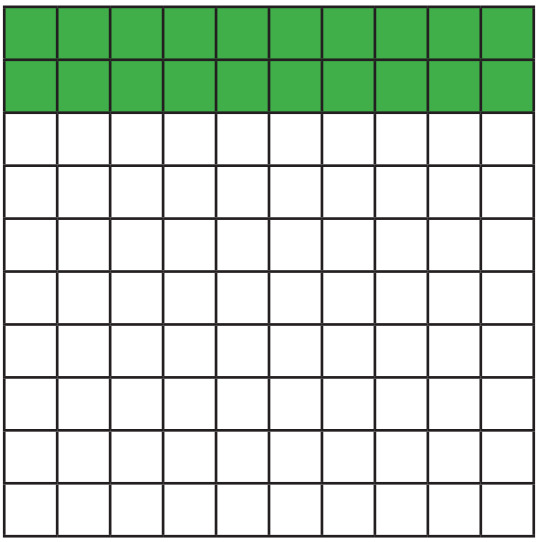

ب شکل

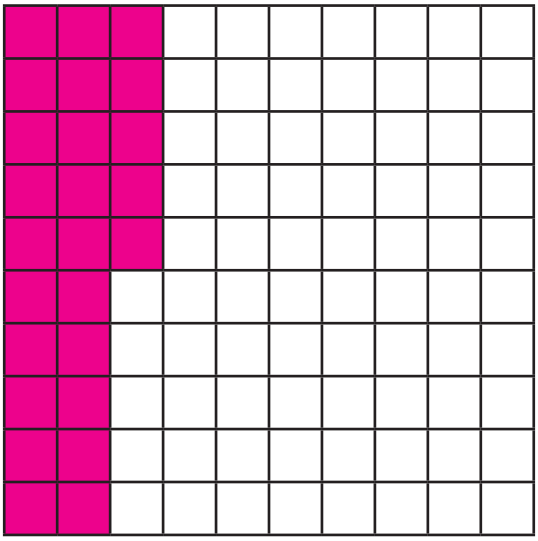

د الـف پـه شـکل کـې لیـدل کېږي چـې د ۱۰۰ برخـو څخـه ۲۰ برخـې تـورې شـوي.

یعنې د الـف پـه شـکل کـې د تـورو شـوو برخـو شـمېر ٪۲۰ یـا شـل پـه سـلو کې دي. او د کسـر پـه شـکل یـې دا رنګـه لیـکلای شـو چې:

$$۲۰٪ = \frac{۲۰}{۱۰۰} = ۰,۲$$

پـه همـدې ډول د ب پـه شـکل کـې لیـدل کېږي، د ۱۰۰ برخـو څخـه ۲۵ برخـې تـورې شـوي. یعنـې د (ب) پـه شـکل کـې د تـورو شـوو برخـو شـمېر ٪۲۵ یـا پـه سـلو کـې (۲۵) دي او اړونـد کسـر یـې داسـې لیـکلای شـوچې:

$$۲۵٪ = \frac{۲۵}{۱۰۰} = ۰,۲۵$$

فیصد د تناسب په طریقه:

لومړی مثال: پـه یـوه نانوایـي کـې د هـر ۱۰ کیلـو ګرامـه خمیـرې جوړولـو لپـاره ٦ کیلـو ګرامـه اوړو تـه اړتیـا ده، د ۱۰۰ کیلـو ګرامـه خمیـرې جوړولـو لپـاره څومـره اوړوتـه اړتیـا ده؟

٦۰	٦	کیلو ګرام اوړه
۱۰۰	۱۰	کیلو ګرام خمیره

د تناسب د جدول په مرسته لیدل کېږي چې د ۱۰۰ کیلوګرامه خمیرې جوړولو لپاره ٦۰ کیلوګرامه اوړوته اړتیا ده. اوداسې وایو چې په سلوکې ٦۰ د خمیرې جوړولو اوړه دي او ٦۰ په سلوکې دارنګه لیکل کېږي : ٪٦۰

دویم مثال: د هر(۵)کیلوګرامه نخي مادې دجوړېدو لپاره ۲ کیلوګرامه وړیو ته اړتیا ده پیدا کړئ چې په دغه نخ کې څوفیصده وړی دي؟ دا تناسب د جدول په مرسته داسې پیدا کوو.

$$\frac{۲}{۵} = \frac{?}{۱۰۰} \quad ، \quad \frac{۲}{۵} = \frac{\text{دریم حد}}{۱۰۰}$$

$$\text{او دریم حد} = \frac{۱۰۰ \times ۲}{۵} = ۴۰$$

۴۰	۲	وړی
۱۰۰	۵	نخ

په پورته جدول کې لیدل کېږي چې د هرو ۱۰۰ کیلوګرامه نخ لپاره ۴۰ کیلوګرامه وړیو ته اړتیا ده. یا په بل عبارت ۴۰ په سلوکې (٪ ۴۰)

دپورته مثالونو څخه دې پایلې ته رسیږو چې د فیصدي حساب د(۴) اجزاوو یا حدونو لرونکي دي که یو حد نامعلوم وي، د درې معلومو حدونو پواسطه هغه پیدا کولای شو.

لومړی مثال: یوه سړي په ٦۰۰۰ افغانیو کې ٦۰۰ افغانۍ ګټه کړې ده، د ګټې فیصدي یې پیدا کړئ؟

	افغانۍ	گټه
حل:	۶۰۰۰ افغانۍ	۶۰۰ افغانۍ
	۱۰۰ افغانۍ	؟ افغانۍ

$$\frac{۶۰۰}{۱۰۰} = \frac{۶۰۰}{؟}$$

٪ ۱۰ = ۱۰ افغانۍ = $\frac{\cancel{۶۰۰}\times\cancel{۱۰۰}}{\cancel{۶۰۰}}$ = د ګټې سلنه یا فیصدي

دویم مثال: که چېرې د دریاب له ۲۰۰۰ کیلوګرامه اوبو څخه ۶۰۰ کیلوګرامه مالګه په لاس راشي د مالګې فیصدي پیدا کړئ؟

	د اوبو مقدار	د مالګې مقدار
حل:	۲۰۰۰	۶۰۰
	۱۰۰	؟

٪ ۳۰ = $\frac{\cancel{۶۰۰}\times\cancel{۱۰۰}}{\cancel{۲۰۰۰}}$ = د مالګې فیصدي

د فیصدي د اړونده مقدار د معلومولو لپاره د اړوند مقدار او د (۱۰۰) د ضرب حاصل په اصلي مقدار باندې وېشو.

۱- یاددښت: د اړوند مقدار کمیت څخه مقصد دا دی چې له اصلي کمیت سره اړیکې ولري.

دریم مثال: د ۱۰۰ کیلوگرامه جغندروڅخه ۴۵ کیلوگرامه بوره په لاس راځي، د ۸۰۰ کیلوگرامه بورې لپاره څومره جغندروته اړتیا ده؟

شکر	جغندر
۴۵ کیلوگرامه شکر	۱۰۰ کیلوگرامه چغندر
۸۰۰ کیلوگرامه شکر	؟

کیلوگرام جغندر $\overline{۷}$,۱۷۷۷۷ = $\frac{۱۶۰ \times ۱۰۰}{۹}$ = $\frac{\overset{۱۶۰}{\cancel{۸۰۰}} \times ۱۰۰}{\underset{۹}{\cancel{۴۵}}}$ = دویم حد

د پورته مثالونو څخه معلومه شوه که چېرې اړونده فیصدي معلومه وي، نو د اصلي مقدار د پیدا کولو لپاره اړوند مقدار په (۱۰۰) کې ضربوو او په راکړل شوي فیصدي باندې یې وېشو.

څلورم مثال: ۶۰۰ لیتره شربت د ٪ ۱۵ خالص شربت په حساب لرو د خالص شربت اندازه پیدا کړئ؟

حل:

خالص شربت	شربت
۱۵	۱۰۰
؟	۶۰۰

$\frac{۱۵}{\text{څلورم حد}} = \frac{۱۰۰}{۶۰۰}$

۹۰ لیتره خالص شربت = ۱۵ × ۶ = $\frac{۱۵ \times \cancel{۶۰۰}}{\cancel{۱۰۰}}$ = څلورم حد

که چېرې د یوه اصلي مقدار فیصدي معلومه وي او غواړو چې اړوند مقدار یې پیدا کړو، نو کولای شو چې د فیصدي مقدار دا صلي مقدار سره ضرب او پر (۱۰۰) یې تقسیم کړو.

فعالیتونه

زده کوونکي دې شکلونه رسم کړي او په هغو کې دې ٪ ۷۰ ، ٪ ۲ اوهم $\frac{۷۵}{۱۰۰}$ وښيې.

کورنۍ دنده

د يوه جنس گمرکي محصول د ۱۰ فيصده له مخې ۵۰ افغانۍ کيږي. د جنس قيمت څوافغانۍ دی؟

پوښتنې

۱. لاندې فيصدي د عام کسر په شکل وليکئ.

٪ ۹۶ ، ٪ ۸۵ ، ٪ ۶۰ ، ٪ ۱۲ ، ٪ ۵ ، ٪ ۲۵ ، ٪ ۳۱ ، ٪ ۴۵

۲. يوه سړي په ۲۶۰۰۰ افغانيو کې ۸۰۰۰ افغانۍ گټه کړې ده. فيصدي يې پيدا کړئ.

۳. په ۶۰ ليتره شيدوکې ۴۰ ليتره او به گډې دي. د خالصو شيدو فيصدي معلومه کړئ.

۴. که چيرې د ۵۰ کيلوگرام شيدو څخه $۴\frac{۷۵}{۱۰۰}$ غوړي لاسته راغلي وي، معلوم کړئ چې له ۱۰۰ کيلوگرامه شيدو څخه څومره غوړي په لاس راځي.

۵. د ٪ ۶۰ له مخې د يوې پانگې گټه (۵۶۰) افغانۍ کيږي. اصلي سرمايه (پانگه) معلومه کړئ.

۶- د یوې اندازې بادامو څخه (۶۵۰) کیلوګرام غوړي لاسته راغلي دي، که چېرې بادام (۳۰٪) غوړي ولري، دبادامو اندازه معلومه کړئ.

۷- په یوه آزموینه کې د (۲۵۰۰) تنو زده کوونکو څخه (۲۰۰۰) تنه بریالي شویدي د بریالیو زده کوونکو فیصدي معلومه کړئ.

۸- یوه سړي یو موټر اخستی دی چې د(۶۲٪) له مخې یې (۸۵۰۰۰) افغانۍ دخپل موټرګمرکي محصول ورکړي دی، د نوموړي موټر اصلي قیمت پیدا کړئ.

۹- که وریجې(۸۵٪) نشایسته ولري، نو د (۶۵) کیلوګرامه نشایستې لپاره د وریجومقدار معلوم کړئ.

۱۰- یوه وزارت د خپلو مامورینو معاش (۴۱٪) زیات کړئ دی، که چېرې د یوه پخواني مامور معاش (۳۵۰۰) افغانۍ وي، اوسنی معاش یې معلوم کړئ؟

۱۱-

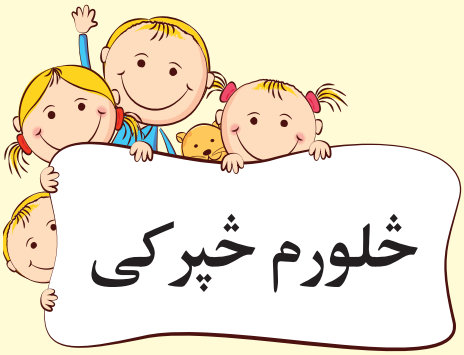

د ۱۳۸۴ کال د کانکور د آزموینې په نتیجه کې له دولسم ټولګي د (۴۵۰۰۰) تنو فارغ التحصیلانو څخه (۱۵۰۰۰) تنه عالي تحصیلا توته بریالي شوي دي، خو په ۱۳۸۵ کال کې له (۶۰۰۰۰) تنو څخه (۱۸۰۰۰) تنه بریالي شوي دي، دبریالیو زده کوونکو فیصدي په کوم کال کې ډېره ده؟

د اندازه کولو واحدونه په متریک سیستم کې

د اوږدوالی واحد:

- په متریک سیستم کې د اوږدوالي د مقیاس واحد څه شی دی ؟
- څوک د متر د اجزاوو نومونه اخیستلای شي؟
- څوک د متر د اضعافونومونه پر تخته لیکلای شي؟

د اوږدوالي د مقیاس واحد: د نړۍ ډیر هېوادونه د اوږدوالي د اندازه کولو لپاره د متریک سیستم څخه کار اخلي. متریک سیستم کې د اوږدوالي د مقیاس واحد په متر دی او هغه عبارت دی له:

متر: د ځمکې د کرې د نصف النهار یوپرځلویښت میلیونمي $\frac{۱}{۴۰۰۰۰۰۰۰}$ برخې څخه عبارت دی.

د متر اجزا او اضعاف په لاندې ډول دي:

د متر اجزا: د اوږدوالي هغه واحدونه دي چې له متر څخه کوچني دي او د متر د اجزاوو په نامه یادیږي.

دیسي متر، سانتي متر، ملي متر

۱ متر = ۱۰ دیسي متره

۱ دیسي متر = ۱۰ سانتي متره

۱ سانتي متر = ۱۰ ملي متره

۱ متر = ۱۰۰۰ ملي متره

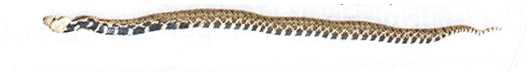

د یو مار شکل دی چې تقریباً یو متر اوږدوالی لري.

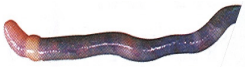

د ځمکني چینجي شکل دی چې تقریباً یو دیسي متر اوږدوالی لري

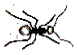

د میږي شکل دی چې تقریباً یو سانتي متر اوږدوالی لري.

°

یو ټکی دی چې تقریباً یو ملي متر اوږدوالی لري.

د متر اضعاف: د اوږدوالي هغه واحدونه چې له متر څخه لوی دي د متر د اضعافو په نوم یادیږي.

۱ کیلو متر	=	۱۰۰۰ متره
۱ هکتو متر	=	۱۰۰ متره
۱ دیکامتر	=	۱۰ متره
۱کیلو متر	=	۱۰ هکتو متره
۱ هکتو متر	=	۱۰ دیکا متره

باید وویل شي چې د متراجزا او اضعاف ۱۰، ۱۰برابره ډیریږي اوکمیږي.

فعالیتونه

لاندې جدول بشپړکړئ.

د شیانو دقیق اوږدوالی د اندازه‌گیرۍ په واسطه	د شیانو اوږدوالی په اټکلي توگه	جنس یا شی
		د کتاب اوږدوالی په دیسي متر
		د میز اوږدوالی په سانتي متر
		د پنسل پاک اوږدوالی په ملي متر
		د ټولگي اوږدوالی په متر

وواياست چې د دې لوست څخه مو څه پايله واخيستله، متر اوږد دی او که دیسي متر؟

دیسي متر اوږد دی او که سانتي متر؟

ملي متر اوږد دی او که سانتي متر؟

که چېرې لوی واحدونه په کوچنيو واحدونو واړه وو. د ضرب د عملیې څخه او که چېرې کوچني واحدونه په لويو واحدونو واړه وو. د تقسیم د عملیې څخه کار اخلو.

لومړی مثال: د لوی واحد بدلول په کوچني واحد باندې:

| ? | سانتي متره = ۳ متره

څرنگه چې: ۱۰۰ سانتي متره = ۱ متر دی.

یعنې:

۱ متر	۱ متر	۱ متر
۱۰۰ سانتي متره	۱۰۰ سانتي متره	۱۰۰سانتي متره

نو: ۳۰۰ سانتي متره = ۱۰۰ سانتي متره × ۳

دویم مثال: د کوچنیو واحدونو بدلول په لوی واحد باندې:

؟ سانتي متره = ۵۰ ملي متره

څرنګه چې: ۱۰ ملي متره = ۱ سانتي متر کیږي

یعنې:

۱۰ملي متره	۱۰ملي متره	۱۰ملي متره	۱۰ملي متره	۱۰ ملي متره
۱سانتي متر	۱سانتي متر	۱سانتي متر	۱سانتي متر	۱سانتي متر

نو: ۵۰ ÷ ۱۰ = ۵

۵ سانتي متره = ۵۰ ملي متره

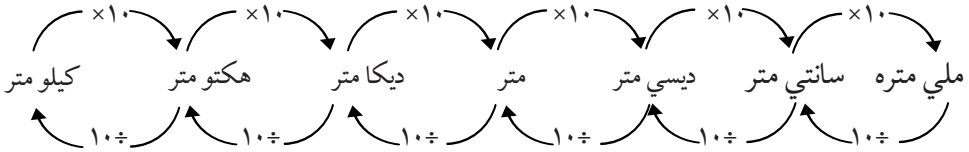

لاندې چارت د واحدونو بدلول له لوی واحد څخه کوچنیو ته، همدا رنګه له کوچنیو واحدونو څخه لویو واحدونو ته ښیي.

پوښتنې:

په متر باندې يې واړ وئ؟

۱۲۵ سانتي متره.

۴۲۵ ديکا متره.

۴۵۰۰ ملي متره.

۲- په سانتي متر باندې يې واړ وئ؟

۲۵۰ ديسي متره.

۴ هکتو متره.

۷ ۸۰۰ کيلو متره.

۹۰۰۰ ملي متره.

۳- يو تونل چې اوږدوالی يې ۲۰۰ مترو ته رسيږي، د هغې د روښانولو لپاره سربېره پردې چې په هر ۲۰ متری کې يو گروپ نصب شي په دواړو سرونو (په پيل اوپای) کې هم يو يو گروپ نصب وي، نو د اړتيا وړ گروپونو شمېر معلوم کړئ؟

کورنۍ دنده

۳۲۰۰ ملي متره په ديسي متر واړوئ.

۱۸۷۰ متره په سانتي متر او ديسي متر واړوئ.

۲- د کتلې واحد

- کتله څه شی ده او د هغې د اندازه کولو واحد څه دی؟

مخکې له دې څخه چې د کتلې واحد وپیژنو لومړی لازمه ده چې کتله و پیژنو. د یوه شي ټولې هغه ذرې چې د یوه جسم په جوړښت کې شاملې وي د هغه شي د کتلې په نامه یادېږي. د کتلې د مقیاس واحد په متریک سیستم کې کیلوګرام او ګرام دی. معمولاً په همدې دوو واحدونو د شیانو کتله اندازه کوي.

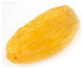

د ممیزو انګورو دغه کتله تقریباً یو ګرام ده.

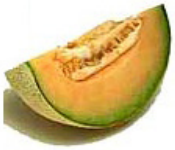

د ختکي د یوې ترازې کتله تقریباً یو کیلوګرام ده. اوس وواياست چې یو ګرام ختکي ډېر دی او که یو کیلوګرام ؟

د ګرام اجزاوې:

دیسي ګرام، سانتي ګرام او ملي ګرام

۱۰ دیسي ګرامه = ۱ ګرام

۱۰۰ سانتي ګرامه = ۱ ګرام

۱۰۰۰ ملي ګرامه = ۱ ګرام

د ګرام اضعاف:

دیکاګرام، هکتوګرام، کیلوګرام:

۱۰۰۰ ګرامه = ۱ کیلوګرام

۱۰۰ ګرامه = ۱ هکتوګرام

۱۰ ګرامه = ۱ دیکاګرام

د کتلې د واحد اجزا او اضعاف ۱۰ ، ۱۰ برابره ډیریږي او کمیږي.

کـه چیـرې لـوی واحدونـه پـه کوچنیـو واحدونـو واړ وو. د ضـرب لـه عملیـې څخـه او کـه چیـرې کوچنـي واحدونـه پـه لویـو واحدونـو واړ و، نـو د تقسـیم لـه عملیـې څخـه کار اخلـو.

لومړی مثال: غواړو کوچنی واحد په لوی واحد بدل کړو؟

? کیلوګرام = ۴۰۰۰ ګرامه

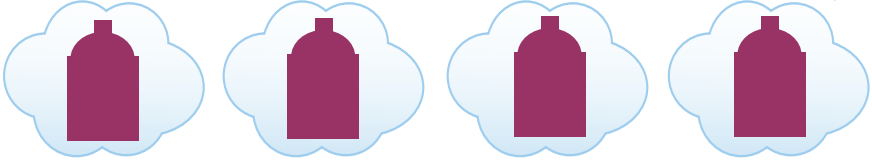

څرنګه چې: ۱کیلوګرام = ۱۰۰۰ ګرامه کېږي.

یعنې:

۱۰۰۰ ګرامه ۱ کیلوګرام | ۱۰۰۰ ګرامه ۱ کیلوګرام | ۱۰۰۰ ګرامه ۱ کیلوګرام | ۱۰۰۰ ګرامه ۱ کیلوګرام

نو: ۴۰۰۰ ÷ ۱۰۰۰ = ۴

یا ۴ کیلوګرامه = ۴۰۰۰ ګرامه

دویم مثال: غواړو چې لوی واحد په کوچني واحد بدل کړو؟

? گرام = ۶ دیکاگرام

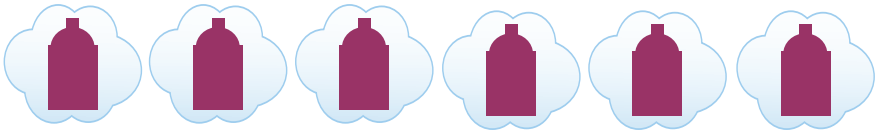

څرنګه چې: ۱۰ گرامه = ۱ دیکاگرام

یعنې::

۱۰ گرامه ۱۰ گرامه ۱۰ گرامه ۱۰ گرامه ۱۰ گرامه ۱۰ گرامه

نو: ۶ × ۱۰ = ۶۰

یا: ۶۰ گرامه = ۶ دیکاگرامه

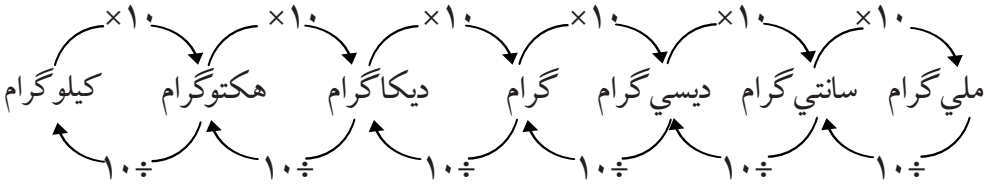

لاندې چارت د لویو واحدونو بدلول په کوچنیو واحدونو باندې او دهغوی معکوس د کوچنیو څخه لوی ته ښیي:

۱- **یادونه**: په متریک سیستم کې د لویو شیانو د کتلې د اندازه کولو لپاره د ټن څخه هم کار اخلي او یو ټن له ۱۰۰۰ کیلوگرامه سره مساوي دی.

فعالیتونه

لومړی د شیانو کتله تخمین، وروسته د تلې په واسطه اندازه او لاندې جدول ډک کړئ.

د کتلې دقیق (کره) اندازه کول	د کتلې اندازه کول د اټکل له مخې	شیان
		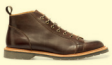
		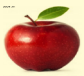
		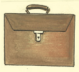

د پورته شیانو څخه کوم یو یې کوچنۍ کتله لري او کوم یو یې د یو کیلو ګرام څخه زیاته کتله لري. ایا ستاسو تخمین او اټکل د اندازې نیولو په برخه کې یوشان دی او که توپیر لري؟

پوښتنې:

۱- ۵۶ کیلوګرامه څو ګرامه کیږي ؟

۲- ۵۳۰۰۰ ګرامه څو کیلوګرامه کیږي ؟

۳- ۴۵۰۰ دیکاګرامه څو هکتوګرامه کیږي ؟

۴- ۷۵ کیلوګرامه څو دیکاګرامه کیږي؟

کورنۍ دنده

کورنۍ دنده: د یوې منې کتله ۰,۲۵ کیلوګرامه او د یوه ختکي د یوې ترې کتله ۲,۵ کیلوګرامه ده، د دواړو کتلو مجموعه څو کیلوګرامه کیږي؟

- د وخت یا زمان واحد

- د ساعت په واسطه څه شی اندازه کوو؟
- یو ساعت څو دقیقې دی؟
- یوه دقیقه څو ثانیې کیږي؟

په ټوله نړۍ کې د وخت او زمان د اندازه کولو لپاره د ساعت او ثانیې څخه کار اخلي:

۶۰ دقیقې = ۱ ساعت

۶۰ ثانیې = ۱ دقیقه

۳۶۰۰ ثانیې = ۶۰ × ۶۰ = ۱ ساعت

د ساعت څخه د وخت لوی واحدونه (د وخت د واحد اضعاف) یوه شپه او ورځ، اونۍ، میاشت، کال او پیړۍ دي. داسې چې:

۲۴ ساعته	=	۱ شپه ورځ	۵۲ اونۍ (تقریباً)	=	۱ کال
۷ شپې ورځې	=	۱ اونۍ	۳۶۵ ورځې او ۶ ساعت	=	۱ کال
۳۰ شپې ورځې(تقریباً)	=	۱ میاشت	۳۶۶ ورځې	=	۱ کبیسه کال
۴ اونۍ (تقریباً)	=	۱ میاشت	۱۰۰ کاله	=	۱ پیړۍ

د وخت د لویو واحدونو بدلول په کوچنیو واحدونو باندې د ضرب له عملیې څخه او برعکس، د وخت د کوچنیو واحدونو بدلول په لویو واحدونو باندې د تقسیم له عملیې څخه کار اخلو.

باید په یاد ولرو چې په متریک سیستم کې د اوږدوالي واحد(متر)، د کتلې واحد(کیلوګرام) او د وخت واحد (ثانیه) اساسي واحدونه دي.

فعالیتونه

۱. د یوې دقیقې لپاره لاسي ساعت یا سرمیزي ساعت ته وګورئ چې ثانیه ګرد په یوه دقیقه کې یوه مکمله دوره وهي.

۲. د خپل ملګري سره په ګډه کار وکړئ پرته له دې چې خپل ساعت ته وګورئ کله چې ستاسې د اټکل له مخې یوه دقیقه وخت پوره کیږي، خپل ملګري ته ووایاست چې خپل ساعت ته وګوري او د یوې دقیقې پای ووایي.

۳. آیا ستاسې د یوې دقیقې اټکل له حقیقت سره څومره نژدې والی لري؟

۴. له خپل ملګري سره یو لست جوړکړئ او هغه کارونه چې په یوه ثانیه، یوه دقیقه، او یو ساعت کې سر ته رسولی شئ په لست کې ولیکئ.

کورنۍ دنده

۱- یوه اونۍ څو ساعته کیږي؟

۲- ۱۲۰۰ ثانیې څو دقیقې کیږي؟

پوښتنې: ۱- د <، = او > علامې په تشو ځایونو کې ولیکئ.

۲ دقیقې	☐	۱۲۰ ثانیې ،	۲ کاله	☐	۲۳ میاشتې
۳ میاشتې	☐	۱۵ اونۍ ،	۳۶۵۲ اونۍ	☐	۱ پیړۍ
۵۲ اونۍ	☐	۳۶۰ ورځې ،	۶۵ ثانیې	☐	۱ دقیقه

۲- فرید خپل ملګري د دولسم تولګي د فراغت جشن ته را وبلل. پلار یې د عکاسۍ لپاره دوې جوړې بطرۍ چې ۷۲۶۰ ثانیې یې دوام وکړ واخیستلې، معلوم کړئ چې بطریو څو ساعته کار کړی دی؟

۳- شریف (۱۳) کلن دی چې د دې څخه (۳) کاله یې د کبیسه کلونه دي. د شریف عمر د ورځو له مخې محاسبه کړئ.

د سطحي واحد

- د سطحي د اندازه کولو لپاره څه شي ته اړتیا ده؟
- دسطحي د اندازه کولو واحد څه شي دی؟

د سطحي د مقیاس واحد په متریک سیستم کې متر مربع دی او د هغې مربع څخه عبارت دی چې د هرې ضلعې اوږدوالی یې یو متر وي.

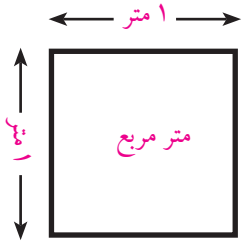

د سطحي د مقیاس لپاره لوی واحدونه (اضعاف) دیکا متر مربع، هکتو متر مربع ،کیلو متر مربع دي چې ۱۰۰،۱۰۰ برابره ډیرېږي او کمیږي داسې چې:

۱کیلو متر مربع = ۱۰۰ هکتو متر مربع

۱ هکتو متر مربع = ۱۰۰ دیکا متر مربع

۱ دیکا متر مربع = ۱۰۰ متر مربع

کوچني واحدونه (اجزا): د سطحي د اندازه کولو لپاره (دیسي متر مربع، سانتي متر مربع، ملي متر مربع دي.)

داسې چې:

۱ متر مربع = ۱۰۰ دیسي متر مربع

۱ دیسي متر مربع = ۱۰۰ سانتي متر مربع

۱ سانتي متر مربع = ۱۰۰ ملي متر مربع

که چېرې د سطحي په واحدونو کې لوی واحدونه په کوچنیو واحدونو باندې بدل کړو، په ۱۰۰ کې د ضرب له عملیې څخه کار اخلو، که چېرې کوچني واحدونه په لویو واحدونو باندې بدل کړو نو په ۱۰۰ باندې د تقسیم له عملیې څخه کار اخلو.

د مثال په توګه: که وغواړو چې ۲ متره مربع په دیسي متر مربع بدل کړو نو داسې کړنه کوو: ۲۰۰ دیسي متر مربع = ۱۰۰ × ۲

که و غواړو چې د سطحې د واحد یو کوچنی واحد په لوی واحد بدل کړو نو د تقسیم عملیې څخه کار اخلو:

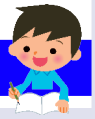

د مثال په توګه: غواړو ۲۵۰۰ سانتي متره مربع په دیسي متر مربع بدل کړو، په لاندې ډول کړنه کوو:

۲۵ دیسي متره مربع = $\frac{۲۵\cancel{۰۰}}{۱\cancel{۰۰}}$ = ۱۰۰ دیسي متره مربع ÷ ۲۵۰۰ = ۲۵۰۰ سانتي متره مربع.

فعالیتونه

۱. د خط کش په واسطه چې د سطحې واحد یو دیسي متر مربع وي رسم کړئ، بیا یې د بیاتي په واسطه پرې کړ او وګورئ چې په هغه کې د سانتي متر مربع څو کوچني واحدونه وجود لري؟

پوښتنې

۱- ۱۵هکتومتر مربع په دیکا متر مربع بدل کړئ؟

۲-

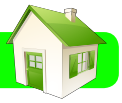

۶۰۰۰متر مربع په دیکا متر مربع بدل کړئ؟

کورنۍ دنده

۳۶۰۰۰ ملي متر مربع څو سانتي متره مربع کېږي؟

د حجم واحد

- د حجم د اندازه کولو واحد څه شی دی؟
- د یو جسم د حجم د اندازه کولو لپاره څه شي ته اړتیاده؟

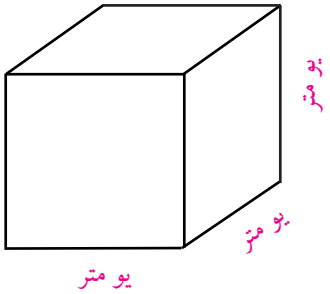

په متریک سیستم کې د حجم د مقیاس دواحد لپاره متر مکعب ټاکل (غوره) شوی دی او د هغه مکعب څخه عبارت دی چې اوږد والی، سور او ارتفاع یې یو متر وي.

د حجم د مقیاس د واحد لپاره لوی واحد (اضعاف)

دیکا متر مکعب ، هکتو متر مکعب، کیلو متر مکعب

او کوچني واحدونه د حجم د اندازه کولو لپاره (اجزاوي)

عبارت دي له: دیسي متر مکعب، سانتي متر مکعب او ملي متر مکعب څخه چې دا واحدونه ۱۰۰۰،۱۰۰۰ برابره ډیریږي او کمیږي په لاندي ډول دي:

۱ کیلو متر مکعب = ۱۰۰۰ هکتو متر مکعب
۱ هکتومتر مکعب = ۱۰۰۰ دیکا متر مکعب
۱ دیکا متر مکعب = ۱۰۰۰ متر مکعب
۱متر مکعب = ۱۰۰۰ دیسي متر مکعب
۱ دیسي متر مکعب = ۱۰۰۰ سانتي متر مکعب
۱ سانتي متر مکعب = ۱۰۰۰ ملي متر مکعب

د حجم د مقیاس د لوی واحد بدلول په یو ه درجه کوچني واحد باندې په ۱۰۰۰ کې د ضرب له عملیې څخه او دکوچني واحد په لوی واحد باندې په بدلولو کې په ۱۰۰۰ باندې د تقسیم له عملیې څخه کار اخلو.

لومړی مثال: ? دیسي متر مکعب = ۱۵ متر مکعب

۱۵۰۰۰ دیسي متر مکعب = ۱۰۰۰ × ۱۵ دیسي متر مکعب

دویم مثال: ? سانتي متر مکعب = ۳۲۰۰۰ ملي متر مکعب

۳۲۰۰۰ ملي متر مکعب ÷ ۱۰۰۰ = ۳۲ ملي مترمکعب.

۳۲سانتي متر مکعب =

پوښتنې:

۱- ۸۰ کیلو متر مکعب په هکتو متر مکعب بدل کړئ ؟

۲-

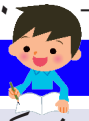

۳۲۰۰۰ دیکا متر مکعب په هکتو متر مکعب بدل کړئ ؟

فعالیتونه

۱- زده کوونکي دې (سانتي متر مکعب) د حجم واحد د تباشیر قلمونو څخه په ټولګي کې جوړ کړي

۲-

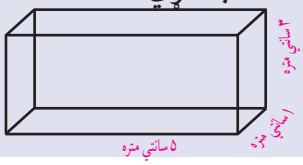

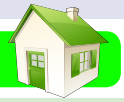

د لاندې مکعب مستطیل حجم محاسبه کړئ؟

۳- لاسته راغلی حجم په دیسي متر مکعب سره محاسبه کړي؟

کورنۍ دنده

۱-(۱۲) دیسي متر مکعب څو سانتي متر مکعب کېږي؟

۲- ۸۲۰۰۰ سانتي متر مکعب په متر مکعب باندې واړه وی؟*

---

*- که چېري زده کوونکي د پوښتنې په حل کولو کې ستونزې ولري، ښاغلي ښوونکی دې لارښوونه ورته وکړي.

د مایعاتو د مقیاس واحد

- د مایعاتو د اندازه کولو واحد څه شي دی؟

په متریک سیستم کې د مایعاتو د مقیاس واحد لیتر او ملي لیتر دي داسې چې:

۱ لیتر = ۱۰۰۰ ملي لیتره (تقریبا د چای څښلو ۴ معمولي ګیلاسونه)

۱ ملي لیتر = ۰,۰۰۱ لیتر

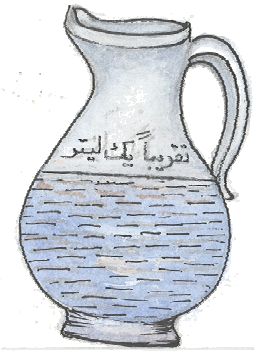

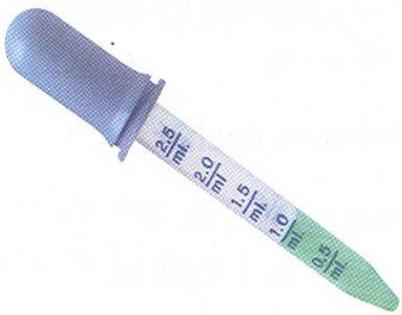

۱ ملي لیتر تقریبا د سترګو د څاڅکو له یوه څاڅکي سره برابر ده.

د ملي لیتر بدلول په لیتر باندې راکړل شوی عدد په ۱۰۰۰ وېشو او د لیتر بدلول ملي لیتر ته راکړل شوی عدد په ۱۰۰۰ کې ضربوو.

لومړی مثال: ? لیتر = ۴۵۰ ملي لیتره

څرنګه چې: ۱۰۰۰ ملي لیتر = ۱ لیتر کېږي.

۴۵۰ ÷ ۱۰۰۰ = ۰,۴۵۰

یعنې: ۰,۴۵۰ لیتر = ۴۵۰ ملي لیتره

دویم مثال:

څرنګه چې:

? ملي لیتره = ۲,۳ لیتره

۱ لیتر = ۱۰۰۰ ملي لیتره

۲۳۰۰ ملي لیتره = ۱۰۰۰ × ۲,۳

۲۳۰۰ ملي لیتره مساوي له ۲,۳ لیتره سره کېږي.

روښانه کړئ چې په (۱) مثال کې ولې د تقسیم د عملیې څخه او په دویم مثال کې د ضرب له عملیې څخه کار واخیستل شو؟

د توجه وړ: لاندې لوښي پرتله کړئ چې په کومه یوه کې مایع ډېره ده په الف یا ب کې.

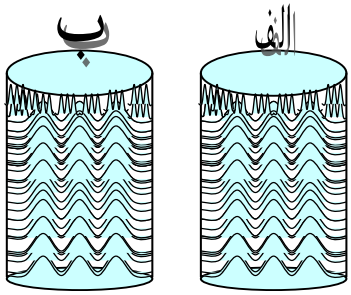

۱۲۴۵ ملي لیتره ۱,۲۴۵لیتره

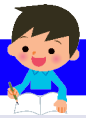

فعالیتونه

څنګه یې اندازه کولای شو؟

که درې لوښي (یو د چای ګیلاس، یو منګی او یو داوبو څښلو جګ) د ځانه سره ولرئ؟

۲- د لانـدې جـدول پـه ډول يـو جـدول ترتيـب کـړئ، د هـر يـوه ظرفيـت يـا انـدازه پـه ليتـر سـره پيـدا او پـه جـدول کـې يـې وليکـئ؟

دقيق اندازه	تخميني اندازه	اوبه لرونکی لوښی
		د چای څښلو ګيلاس
		د اوبو منګی
		د اوبو څښلو جګ

پوښتنې: د لاندې پوښتنو تش ځايونه ډک کړئ

۱-

? ملي ليتره = ۱,۴ ليتره ? ليتره = ۴۱۲ ملی ليتره

? ملي ليتر ه = ۴۶۰۰ ليتره. ? ليتره = ۵,۶ ۱۸ملی ليتره

۲- لـه لانـدې لوښـو څخـه دکـوم يـوه ظرفيـت حقيقـت تـه نـژدې دی، پـه تقريبـي او تخمينـي توګـه يـې وټاکئ.يـو بيـرل تيـل ۱۷۰ ليتـره يـا۱۷۰ ملـي ليتـره

د چاي څښلو ترموز ۱,۵ ليتره يا۱۵ ليتره

د اوبو څښلو ګيلاس ۲۰۰ ملي ليتره يا ۲ ليتره

د چاي څښلو قاشقه ۱۰ ملي ليتره يا يو ليتر

کورنۍ دنده

۱-

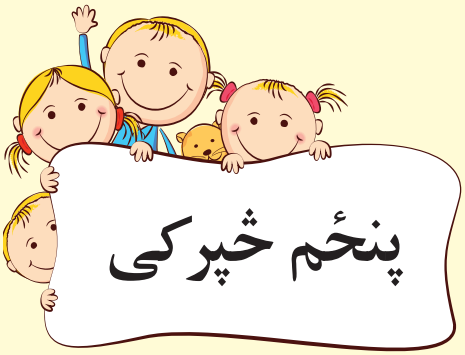

۰,۶۵ ملي ليتره په ليتر باندې بدل کړئ.

۲- ۴,۴۳ ليتره په ملي ليتر بدل کړئ.

هندسي بحث

هندسي وسایل او سامان

- کوم هندسي و سایل او سامانونه پیژنئ نومونه یې واخلئ؟

گرانو زده کوونکو! د هندسي وسایلو په یوه قطی کې چې د هندسي بکس په نوم یادیږي، ساتل کیږي چې خط کش، پر کار، گونیا او نقاله دي او د هندسي شکلونو د ترسیم لپاره په کاریږي. د خط کش د کارولو په طریقه باندې په مکمل ډول پو هیږئ.

اوس به د پاتې هندسي و سایلو د پوهیدلو او پیژندلو لپاره کار وکړو.

۱ - دیوایدر (دوه ستنیزه):

دغه آله دوه پایې لري چې هره پایه یې یوه ستن لري. د دې دوو پایو تر منځ زاویه د یو بند او مفصل په واسطه کوچنۍ او لویه کیدلای شي. شکل (۱)

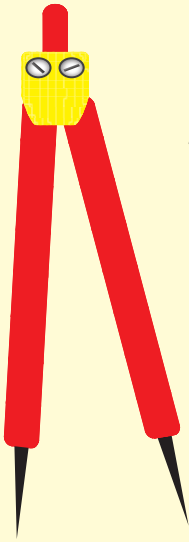

شکل (۱)

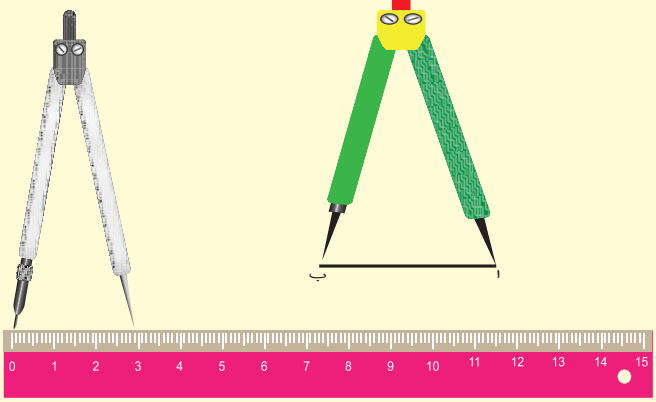

چې د قطعه خطونو داوږدوالي داندازه کولو او په مساوي ډول د قطعه خطونو د وېش لپاره کارول کېږي د مثال په دول که چېرې وغواړو د (ا ب) د قطعه خط اوږ دوالي معلوم کړو، د دیوایدر خوله خلاصوو او دوه ستنې یې په ترتیب د(الف اوب) په انجامونو ږدو وروسته په احتیاط سره بې له دې چې د دیوایدر زاویه بدلون وکړي، یعنې لویه او کوچنۍ شي په درجه لرونکی خط کش باندې ایږدو گوروچې څو سانتي متره اوږدوالی ښیي د خط کش پر مخ دغه بیه د (ا ب) د قطعه خط اوږدوالی موږ ته را کوي. په لاندې ډول: دا چې یوه ستن د خط کش په صفر (۰) او بله یې د خط کش د (۳) رقم باندې واقع ده نود (اب) د قطعه خط اوږدوالی ۳ سانتي متره دی.

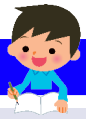

که چېرې وغواړو چې د ۱۵ سانتي مترو په اندازه یو خط د دیوایدر په واسطه په (۵) مساوي برخو ووېشو نو په لاندې ډول عمل کوو:

۱- د(۱۵) عدد پر (۵) تقسیموو ۱۵÷۵ =۳

۲- د دیوایدر خوله د خط کش په سرد ۳ سانتي مترو په اندازه خلاصوو.

۳- بې له دې چې ددیوایدر خوله (زاویه) بدلون وکړي (لویه او یا کوچنۍ شي) د قطعه خط څخه د ۳، ۳ سانتي مترو په اندازه جلا کوو.

فعالیتونه

۱. د دغه قطعه خطونو اوږدوالی ددیوایدر او خط کش په واسطه اندازه کړئ؟

۲. د دیوایـدر پـه واسـطه د ۸ سـانتي متـرو قطعـه خـط د۲ سـانتي متـرو پـه مسـاوي برخـو سـره جـلا کـړئ؟

کورنۍ دنده

- زده کوونکـي دې (۱۲) سـانتي متـر پـه انـدازه قطعـه خـط رسـم او بیـا دې د دیوایدر پـه واسـطه پـه دوو مسـاوي برخـو وویشـي او له ځـان سـره دې راوړي.

۲.

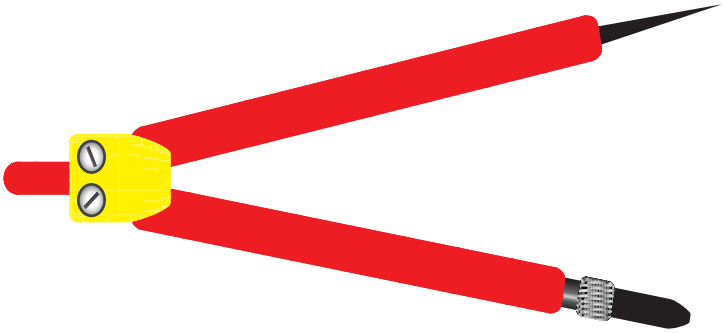

پرکار:

- د خـط د رسـمولو لپـاره لـه خـط کـش څخـه اسـتفاده کـوو. د دایـرې د رسـمولو لپـاره لـه کومـې الـې څخـه ګټـه اخلـو؟

پـرکار ددیوایـدر پـه شـان دی. یـوازې توپیـر یـې دا دی چې پـه یـوه پایـه کـې د سـتنې پـر ځـای قلـم یـا پنسـل دیـوې ګیـرا پـه واسـطه ټینـګ او د منحنـي خـط، قوسـونو، دایـرې، دیـوه عمـود خـط ترسـیم پـه یـوه نقطـه کـې، او د زاویـو د تنصیـف ترسـیم لپـاره پکاریـږي (۲ شـکل)

(۲ شکل)

فعالیتونه

۱. د (ب) نقطه مرکز ونیسئ او د ۳ سانتي مترو په اندازه یوه دایره د پرکار په واسطه رسم کړئ.

۲. د پرکار څخه په استفادې سره یو منحنی خط رسم کړئ او وواياست چې دغه منحني خط ته قوس هم ویلای شو؟

۳-

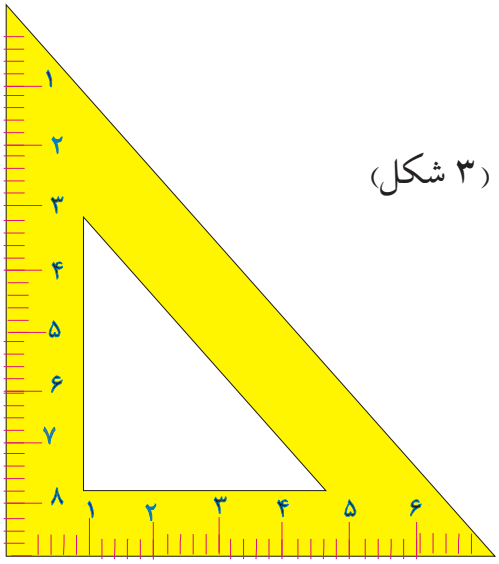

گونیا:

گونیا د هندسي وسایلو له جملې څخه ده چې د قایم الزاویه مثلث شکل لري او د قایم الزوایه مثلث، موازي خطونو او عمودي خطونو د ترسیم لپاره کارول کېږي. (۳ شکل)

(۳ شکل)

۴-

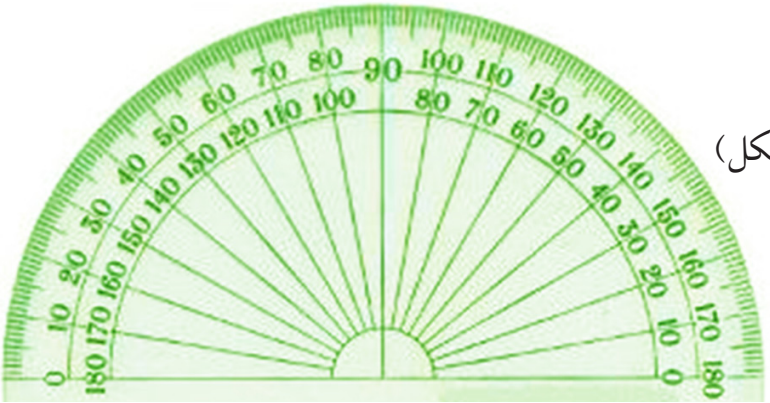

نقاله:

نقاله هم د هندسي وسایلو او آلاتو څخه ده چې د زاویو د ترسیم، د زاویو د اندازه کولو اود زاویو د تقسیم لپاره پکاریږي. دغه وسیله یا آله د نیمې دایرې په شکل ده چې د ښی خوا څخه کیڼې خواته او همدارنګه د کیڼې خوا څخه ښی خواته په (۱۸۰°) مساوي برخو وېشل شوې ده.

(۴ شکل)

فعالیتونه

۱. یوه نقاله رسم کړئ او په (۱۸۰°) مساوي برخو یې وویشئ.
۲. دنقالي په واسطه (۱۰°) او (۹۰°) زاویې رسم کړئ.
۳. د (۱۲۰°) زاویه رسم او په (۳) مساوي برخو یې وویشئ.

کورنۍ دنده

- زده کوونکي دې د ۷ سانتي مترو په شعاع یوه دایره رسم کړي.
- زده کوونکي دې (۱۴۰°) یوه زاویه رسم کړي او هغه دې پر څلورو مساوي برخو وویشي.

د خط وضعیت(حالت)

- آیا تاسې پوهیږی چې له آب ترازو څخه د څه لپاره ګټه اخیستل کیږي؟

خط درې حالتونه لري:

۱- افقي خط، ۲- قایم خط، ۳- مایل خط.

۱-

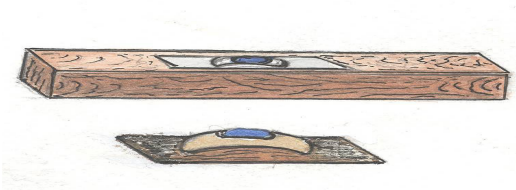

افقي خط: هغه خط چې د اوبو دسطحې په امتداد وي، افقي خط بلل کیږي، لکه: د کوټې چت، ددروازې د چوکاټ لاندینۍ برخه، د میز سطح او داسې نور، دیوخط یا سطحې افقي حالت د ښوولو لپاره دآب ترازو څخه کاراخلي. (۵ شکل)

(۵ شکل)

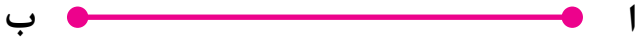

آب ترازو دلرګي یا نور موادو څخه د مکعب مستطیل په شکل جوړشوی دی چې د هغې په منځ کې ښیښه یې نل واقع دی او د نوموړي نل په منځ کې یوه مایع چې دهوا وړوکې پوکانه د هغې په منځ کې شته، څرنګه چې هوا د اوبو څخه سپکه ده داوبو پرسر واقع کیږي، ختګر او نجاران پې د سطحو دافقي والي د ازمایلو لپاره پر مطلوبه سطحه ږدي، که چیرې د آب ترازو اوبه یا پوکانه د ښیښیي نل په وسط (منځنۍ برخه) کې واقع شي، په هغه صورت کې مطلوبه سطح افقي ده. د (اب) قطعه خط په افقي حالت کې واقع دی. لکه: (٦ شکل)

(٦ شکل)

۲-

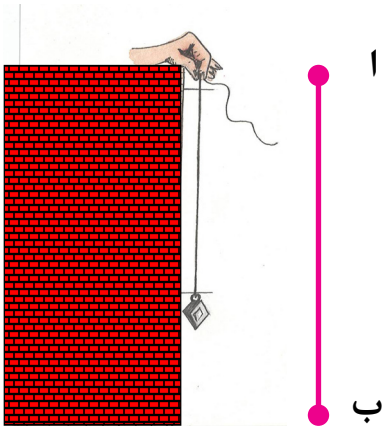

قایم خط (عمودي خط): د هغه خط څخه عبارت دی چې د شاقول د تار په امتداد وي، لکه: د دروازې د چوکات ولاړه څنډه، د تلیفون پایه، دبرق پایه او داسې نور...

دغه قطعه خط قایم (عمودي)شکل لري لکه: (۷شکل)

(۷شکل)

۳-

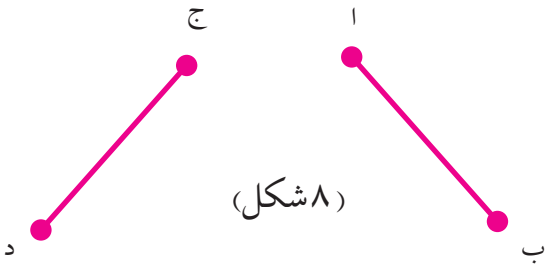

مایل خط: هغه خط دی چې نه عمودي اونه افقي وي. لکه: د خیمې طناب یا رسۍ او یا بیره سنج چې معماران یې په خښتو کې کاروي، لاندې قطعه خطونه مایل دي. لکه (۸) شکلونه.

(۸شکل)

فعالیتونه

۱-

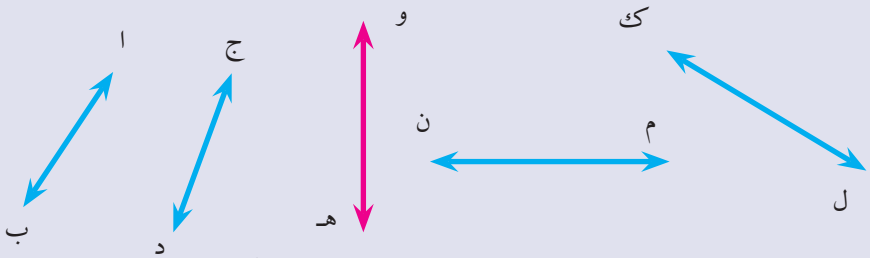

په لاندې شکلونوکې دعمودي، افقي او مایل خطونو نوم واخلی.

۲- د آب ترازو په واسطه د میز سطحه، د خپل ټولګي ددروازې د چوکاټ لاندنۍ برخه تجربه کړئ چې کومه یوه یې افقي سطح لري؟

۳- د شاقول په واسطه د خپل میز پښې (پایې) په ځانګړې او ډله ییزه توګه په عملي ډول وګورئ چې عمود دي او که نه؟ همدارنګه د آب ترازو په واسطه عمودوالی وازمویئ.

۴- د قلم، خط کش، کتابچې او کتاب څنډو په واسطه مایل، افقي او قایم خطونه وښایاست.

کورنۍ دنده

مایل، افقي او عمودي خطونه تعریف او نمونې یې په خپلو کتابچو کې رسم او نومونه پرې کېږدئ.

موازي خطونه:

- هغه خطونه چې غځول يې يو بل نه قطع کوي، دځه شي په نوم يادېږي؟
- څوک په خپل چاپيريال کې د موازي خطونو مثال ښودلای شي؟

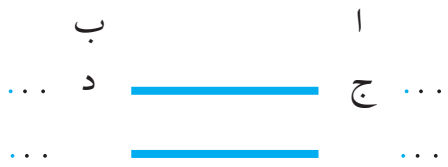

دوه مستقيم خطونه چې مشترکه نقطه ونه لري او امتداد يې هم يو بل قطع نه کړي موازي خطونه بلل کېږي. لکه: هغه خطونه چې د ګاډۍ او موټرو د ټايرونو څخه منځ ته راځي لاندې شکل د موازي خطونو نمونه ده (۹ شکل) د $\overline{(اب)}$ قطعه خط د $\overline{(ج د)}$ له قطعه خط سره موازي دی او په لاندې ډول ښودل کېږي.

$\overline{اب} // \overline{ج د}$

(۹ شکل)

فعاليتونه

۱. په ډله ييز ډول کاروکړئ او په خپلو درسي موادواو شيانو کې موازي خطونه وښاياست؟

۲. ايا د خپل کور په سامانونو اولوازمو کې دموازي خطونو مثالونه ورکولای شئ، نومونه يې واخلئ؟

۳.

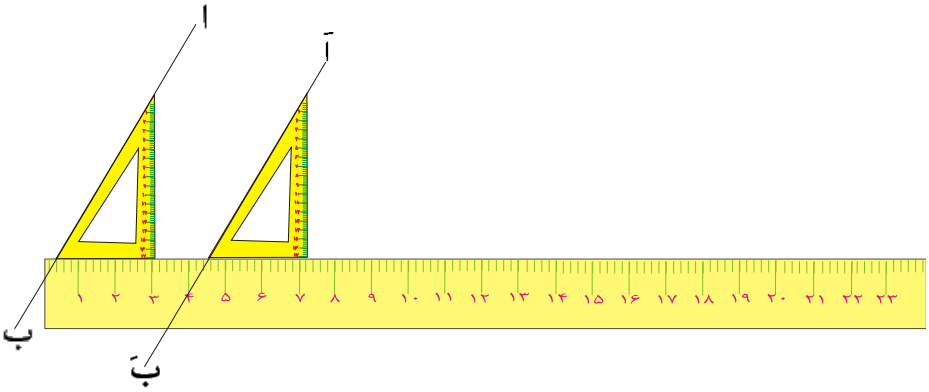

د (۱۰ شکل) سره سم د $\overleftrightarrow{(اب)}$ مستقيم خط په نظرکې ونيسئ او د (ج) د نقطې څخه يوموازي خط د نوموړي خط سره رسم کړئ؟

لومړی د ګونيا وتر د $\overline{(اب)}$ د خط په امتداد ونيسئ. دويم خط کش د ګونيا لاندينۍ ضلعې لاندې کېږدئ. دريم ګونيا د خط کش په څنډه د اسې کش

کړئ چې د (ج) له نقطې څخه تیرشي اوس د گونیا د وتر د څنډې سره یو مستقیم خط رسم کړئ، دغه د(ا ب) مستقیم خط د (ا ب) مستقیم خط سره موازي دی.

کورنۍ دنده

د خط کش او گونیا په واسطه دوه موازي خطونه رسم کړئ چې د هغوی تر منځ واټن (مسافه) (۸) سانتي متره وي.

متقاطع خطونه

- کـه چیـرې دوه خطونـه دیـوې مشـترکې نقطـې لرونکـي وي، دڅـه ډول خطونـو پـه نامـه یادیـږي؟
- هغه ټکی چې خطونه پکې یو ځای شوي دي په کوم نوم یادیږي؟

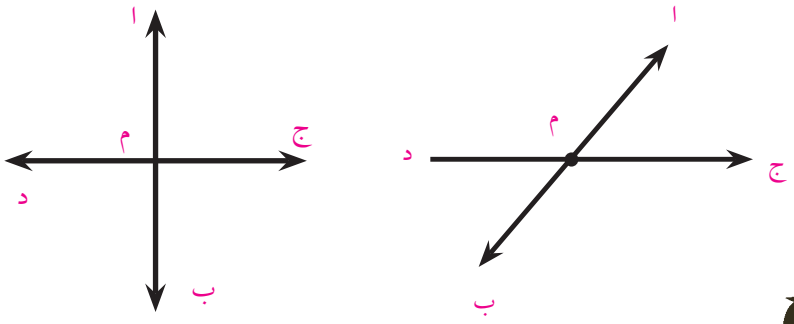

دوه خطونـه هغـه وخـت متقاطع بلـل کیـږي چـې یـوازې یوه ګـډه نقطـه ولـري. د (اب) او (دج) خطونـو د (م) پـه نقطـه کـې یـو بـل سـره قطع کـړي دي او د (م) نقطـه د هغـوی ګـډه نقطـه ده. لکـه (۱۱ شـکل)

(۱۱ شکل)

فعالیتونه

۱. په خپل ټولګي کې متقاطع خطونه وښیاست.
۲. دخپلو درسي مواد وپه واسطه متقا طع خطونه جوړکړئ.
۳.

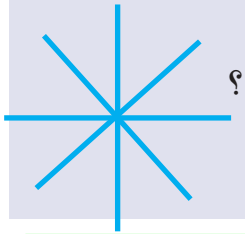

ایا مقابل شکل متقاطع خطونه ښیي، څه دلیل ورته لرئ؟

کورنۍ دنده

زده کوونکي دې پـه کـور کـې متقاطع خطونـه تشـخیص کـړي او بیـا دې هغـه پـه خپلـو کتابچـو کـې یادداښـت کـړي.

مثلث

- څوک کولای شي چې ووايي چې مثلث کوم شکل لري؟
- د مثلث ارتفاع، د مثلث میانه او عمودي ناصف کومو خطونو ته وايي ؟

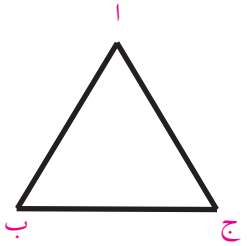

هغه سطحه ده چې د دریو قطعه خطونو په واسطه احاطه شوې وي. لکه:
د (ا ب△ج). په (۱۲) شکل کې.
هر مثلث ارتفاع گانې، میانې او عمودي ناصفونه لري چې په لاندې توگه یې ښیو.

(۱۲ شکل)

د مثلث ارتفاع: هغه خط چې د مثلث له یوه رأس څخه پر مقابله ضلعه باندې عمود رسمیږي د مثلث ارتفاع بلل کیږي. د (اب̅ج̅) مثلث په (۱۳ الف شکل) کې د (ا د̅)قطعه خط په (۱۳ب شکل) کې د،(ا د̅) او(ب̅هـ̅) قطعه خطونه د نومورې مثلث ارتفاع گانې دي.

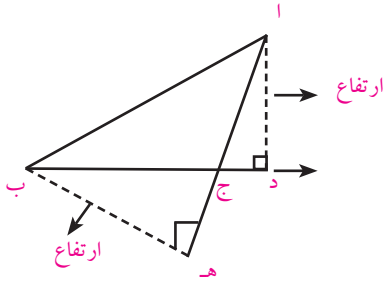

(۱۳ب شکل)

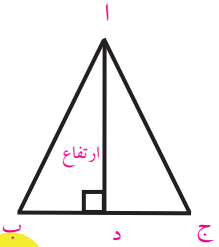

(۱۳الف شکل)

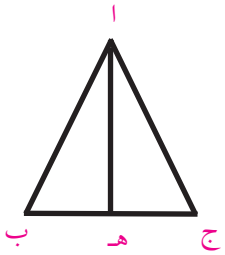

د مثلث میانه: هغه خط چې د مثلث رأس د مقابلې ضلعې د تنصیف له نقطې سره ونښلوي، د مثلث میانه بلل کېږي، د (اب ج) په مثلث کې د (اهـ) قطعه خط دنوموړي مثلث میانه ده. لکه: (۱۴شکل)

(۱۴شکل)

د مثلث عمودي نا صف: هغه خط چې د یوه مثلث د ضلعې د تنصیف (نیمایي) په نقطه کې عمود رسمېږي عمودي ناصف بلل کېږي. د (اب ج) په مثلث کې د (دهـ) قطعه خط د مثلث عمودي ناصف دی. لکه: (۱۵ شکل)

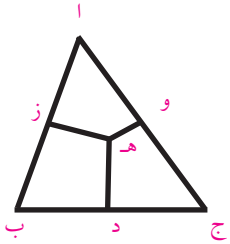

(شکل ۱۵)

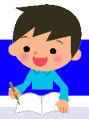

فعالیتونه

۱. په خپلو ډلو کې کیفي مثلثونه رسم او په هغوکې ارتفاع ګانې ، میانې، عمودي ناصفونه وښایاست او نومونه یې واخلئ.
۲.

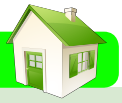

یو قایم الزاویه مثلث رسم کړئ، په هغه کې ارتفاع او میانه وښایاست.

کورنۍ دنده

یو قایم الزاویه مثلث رسم کړئ، د هغه ارتفاع ګانې، عمودي ناصفونه او میانې په خپلو کتابچو کې رسم کړئ.

د مستطیل مساحت

• څرنګه کولی شئ چې د خپل ټولګې، کور او داسې نور و ځایونو مساحت معلوم کړئ ؟

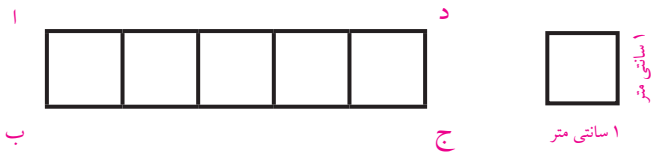

د (اب ج د) مستطیل د (۵) سانتي متروپه اوږدوالي او (۱) سانتي مترو په سور سره په نظر کې نیسو، د (اب ج د) مستطیل د مساحت د پیدا کولو لپاره په (۱٦ شکل) کې

(۱٦ شکل)

سانتي مترمربع د سطحې د مقیاس د واحد په توګه ټاکو. لیدل کېږي چې د مستطیل په منځ کې د (۵) کوچنیو مربع ګانو (سانتي متر مربع) په شمېر واقع دي. نو ویلای شو چې د نوموړي مستطیل مساحت ۵ سانتي مترمربع دی، څرنګه چې د مستطیل سور (بر) یو سانتي متر او اوږدوالي یې ۵ سانتي متر دی، نو د مستطیل مساحت داسې لیکلای شو چې:

د مستطیل سور × د مستطیل اوږدوالی = د مستطیل مساحت

↓ ↓

۵ سانتي متر مربع =ا سانتي متر × ۵ سانتي متره = د مستطیل مساحت

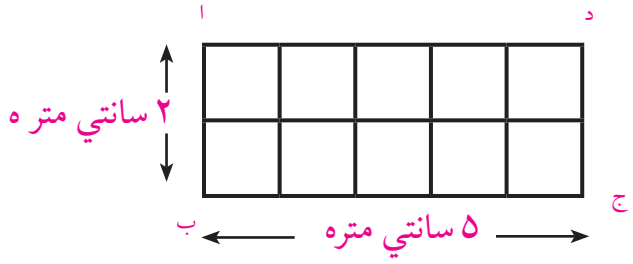

که چېرې د مستطیل اوږدوالی ۵ سانتي متره او سوریې ۲ سانتي متره وي، د (۱۷شکل) په ډول لیدل کېږي چې د نوموړي مستطیل په منځ کې د (۱۰)

په شمېر مربع ګانې چې د هرې یوې مساحت یې یو سانتي متر مربع دی (سطحې واحد) واقع دي.

(۱۷شکل)

نود دې تجربې څخه لیکلای شوچې:

د مستطیل مساحت = د مستطیل سور × د مستطیل اوږدوالی.

د مستطیل مساحت = ۱۰ سانتي مترمربع = ۲ سانتي متر × ۵ سانتي متر

کورنۍ دنده

که دیوه مستطیل اوږدوالي ۲,۵ سانتي متره اوسوریې ۱,۲ سانتي متره وي مساحت یې پیدا کړی.

د مربع مساحت

- هغه کوټه چې ۴ متره اوږدوالی او ۴ متره سور لري مستطل دی او که مربع؟
- څرنګه کولای شو دهغې لپاره فرش راونیسو؟

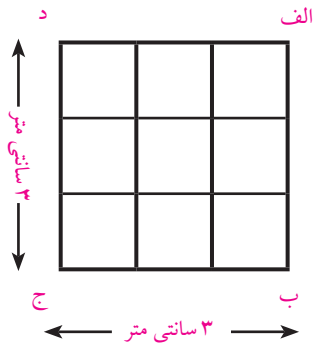

د (ا ب ج د) مربع چې د هرې ضلعې اوږدوالی ۳ سانتي متره وي په نظرکې نیسو، لیدل کېږي چې په نومورې مربع کې د سطحې د واحدد (۹) په اندازه (۹سانتي متره مربع) واقع دي. (۱۸شکل) او د هغې مربع د مساحت څخه عبارت دی څکه چې د (۹) عدد د مربع د ضلعو د ضرب له حاصل څخه حاصلېږي. یعنې: ضلع × ضلع = د مربع مساحت

(۱۸شکل)

۹ سانتي متره مربع = ۳ سانتي متره × ۳ سانتي متره = د مربع مساحت

فعالیتونه

۱. یو مستطیل د ۴ سانتي متر و په اوږدوالي او ۳ سانتي متر و په سور رسم کړئ او هغه د سطحي په واحد (سانتي متره مربع) سره وویشئ وګورئ چې په هغې کې څومره د سطحي واحدونه (سانتي متره مربع) واقع دي؟

۲. یو مربع چې د هرې ضلعې اوږدوالی یې ۴ سانتي متره وي رسم کړئ هغه د یوه سانتي متر مربع په کوچنیو مربعګانو باندې وویشئ وګورئ چې څو د سطحې واحده په کې واقع او ټول مساحت یې څو سانتي متره مربع دی؟

پوښتنې: ۱- مستطیل کوم ډول هندسي شکل دی؟

۲- مربع کوم ډول هندسي شکل ته ویل کېږي؟

۳- د مستطیل او مربع ترمنځ توپیر وواياست؟

کورنۍ دنده

۱- د هغه مستطیل مساحت پیدا کړئ چې اوږدوالی یې ۸ سانتي متره او سور یې ۵ سانتي متره وي.

۲- د مستطیل او مربع نمونې چې په خپل محیط (چاپېریال) کې یې ګورئ په خپلو کتابچو کې یادداشت او له ځان سره یې راوړئ.

د مثلث مساحت

- د یوه مثلثي شکل د مساحت پیدا کولو لپاره باید د مثلث کومي اجزاوې معلومې وي؟

پوهیږو چې د سطحې د مقیاس واحد سانتي متره مربع □ دی نو د مثلث مساحت هم په سانتي متر مربع اندازه کوي.

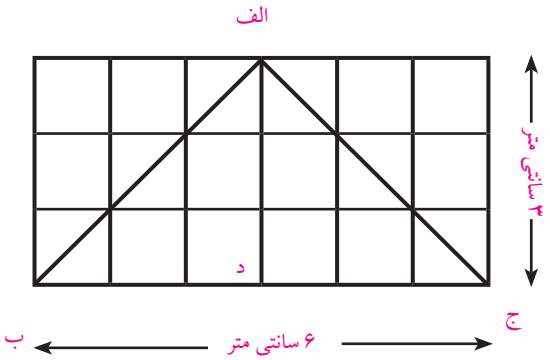

د یوه مثلث مساحت د(□) سانتي متر مربع د سطحې د واحدونو شمېر څخه عبارت دی چې مثلث یې تشکیل کړي دی (۱۹ شکل) که چېرې (ا ب△ج) مثلث په (۱۹ شکل) کې وګورو نوموړی مثلث د سطحې د ۶ واحده او د ۶ نیم واحده چې د سطحې ۳ واحده کېږي. تشکیل شویدی او ټول د سطحې (۹) واحده (۹ سانتي متره مربع) کېږي.

(۱۹ شکل)

بیا نو ویلی شو چې: د مثلث مساحت (۹) سانتي متره مربع دی.

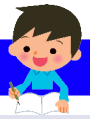

څرنګه چې د (ا ب△ج) قاعده: ۶ سانتي متره = (ب ج) او ارتفاع یې.

۳ سانتي متره = ا د ده، که چېرې ضرب شي او د ضرب حاصل یې پر ۲ تقسیم شي، په پایله کې ۹ سانتي متره مربع لاسته راځي چې د مثلث مساحت دی.

$$\text{د مثلث مساحت} = \frac{\text{قاعده} \times \text{ارتفاع}}{۲} = \frac{۶ \times ۳}{۲} = \frac{\overset{۹}{\cancel{۱۸}}}{\underset{۱}{\cancel{۲}}} = \text{۹ سانتي متر مربع}$$

فعالیتونه

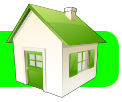

ډله ییز کار وکړئ، او لاندې فعالیت سرته ورسوئ:

- هغه مستطیل چې اوږدوالی یې ۸ سانتي متره او سوریې ۴سانتي متره وي، په هغه کې یو مثلث رسم کړئ.
- لومړی د شکل له مخې د مثلث مساحت حساب کړی.
- د فارمول له مخې د مثلث مساحت پیدا کړئ.
- آیا دواړه ځوابونه یوشی دي او که نه؟

کورنۍ دنده

یو باغ چې د مثلث شکل لري، قاعده یې (۱۰۰) متره او ارتفاع یې (۵۰) متره ده، مساحت یې حساب کړئ.

معین یا لوزی

- کوم شکل ته معین وايي؟
- هغه څلور ضلعي چې څلور ضلعې او مقابلې زاويې يې مساوي وي په کوم نوم ياديږي؟

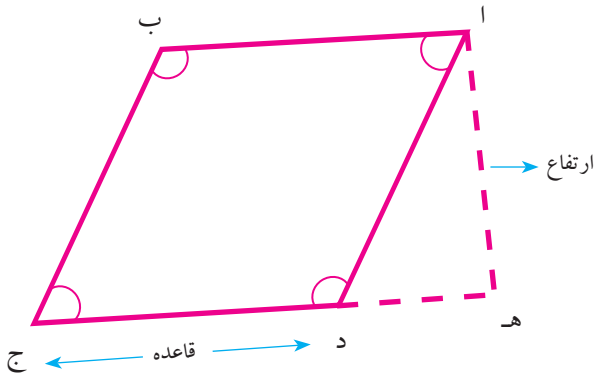

معین د هغه څلور ضلعي څخه عبارت ده چې اضلاع يې سره مساوي موازي او زاويې يې قايمې نه وي. د معین مقابلې زاويې سره مساوي وي لکه: د (ا ب ج د) معین چې د يوې کرې شوې مربع شکل لري (۲۰ شکل)

$\hat{ا} = \hat{ج}$ او $\hat{ب} = \hat{د}$ دي

(۲۰شکل)

د يوه معین دوې مجاورې زاويې يو د بل متممې دي.

$\hat{ا} + \hat{ب} = \hat{ب} + \hat{ج} = \hat{ج} + \hat{د} = \hat{د} + \hat{ا} = ۱۸۰^\circ$

د معین ترسیم: هغه معین چې یوه ضلعه او زاویه یې معلومه وي رسم کړی.

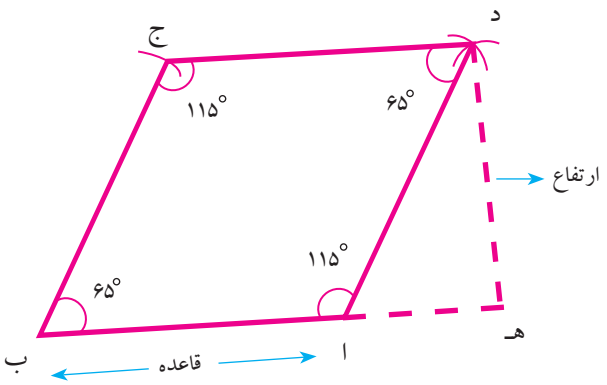

مثال: داسې یو معین رسم کړئ چې یوه ضلع یې ٤ سانتي متره او د دې ضلعې د یو انجام زاویه یې °(٦٥) وي.

۱- د $\overline{\text{ا ب}}$ راکړل شوی قطعه خط د ۴ سانتي مترو په اندازه رسموو.

۲- راکړل شوې °(۶۵) زاویه د $\overline{\text{ا ب}}$ د قطعه خط په یوه انجام کې رسموو.

۳- د زاویې نوې ضلعې د مفروضې ضلعې په اندازه قطع کوو چې په پایله کې د (ج) نقطه لاسته راځي.

۴- د (ا) او (ج) نقطې مرکز نیسو او د پرکار خوله د راکړل شوې ضلعې (۴) سانتي مترو په اندازه خلاصوو داسې قوسونه رسموو چې د (د) په نقطه کې سره قطع کوي، د (ا) او (ج) نقطې سره نښلوو په پایله کې مطلوب معین یا لوزي رسمېږي.

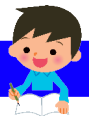

د معین مساحت: د معین د قاعدې او ارتفاع د ضرب له حاصل څخه عبارت دی. یعنې:

ارتفاع × قاعده = د معین مساحت

$\overline{\text{هـ د}} \times \overline{\text{اب}}$ = د معین مساحت

فعالیتونه

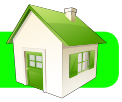

۱. داسې معین رسم کړئ چې د یوې ضلعې اوږد والی یې ۵ سانتي متره او یوه زاویه یې ۵۰° وي.

۲. د نقالې په واسطه د لوزي ۴ واړه زاویې اندازه کړئ.

۳. وګورئ چې د هغې د مجاورو زاویو مجموعه یوه د بلې متممه ده او که نه؟

۴. ایا د رسم شوي لوزي مقابلې زاویې دوې په دوې سره مساوي دي له څه پوهیږئ؟

کورنۍ دنده

یوه ټوټه ځمکه د معین یا لوزي شکل لري چې قاعده یې ۷۵ متره او ارتفاع یې ۳۶ متره ده مساحت یې پیدا کړئ.

شبه معین

- خوک کولای شي ووايي چې شبه معین څه شی دی؟
- د معین (لوزي) او شبه معین تر منځ توپیر څه دی؟

شبه معین د هغه څلور ضلعي څخه عبارت دی چې مقابلې ضلعې یې دوې په دوې سره مساوي او موازي وي اوضلعې یې یو پر بل عمود نه وي مقابلې زاویې سره مساوي او قایمه نه وي. لکه: کوږ شوی مستطیل د کوږ شوي مستطیل اوږدوالی ته د شبه معین قاعده ویل کېږي، د شبه معین ارتفاع له هغه خط څخه عبارت ده چې د قاعدې له مقابل رآس څخه پر قاعده یا د هغې په امتداد کوونکي باندې عمود رسم شوی وي.

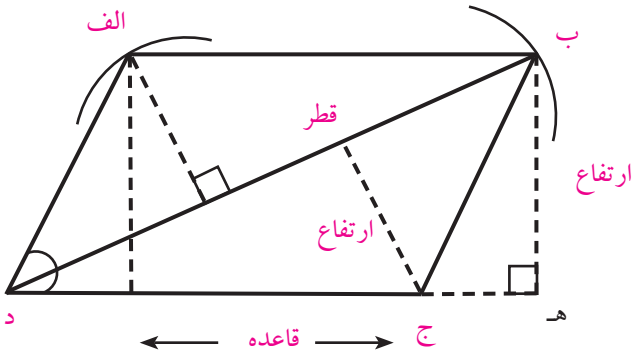

قطري ارتفاع په مستطیل او شبه معین کې د هغه عمود څخه عبارت دی چې دمقابل رأس څخه پر قطر رسمېږي، د شبه معین د ترسم طریقه د معین د ترسیم په ډول ده

(۲۱) شکل

هـ ب × دج = ارتفاع × قاعده = د شبه معین مساحت

همدارنگه د شبه معین مساحت د قطر او قطرې ارتفاع د ضرب له حاصل څخه عبارت دی.

یعنې: قطري ارتفاع × قطر = د شبه معین مساحت.

یادداښت: د مستطیل او شبه معین دواړه قطر یې ارتفاعګانې سره مساوي وي.

فعالیتونه

۱- ډله ییز کار وکړئ، هغه شبه معین چې د قاعدې اوږد والی ۴ سانتي متره بله ضلعه یې ۳ سانتي متره او یوه زاویه یې 75° وي رسم کړئ.

۲- د شبه معین ارتفاع او دوه قطرونه رسم کړئ.

۳- د دیوایدر او خط کش څخه په کار اخیستو سره ارتفاع اندازه او مساحت یې معلوم کړئ.

کورنۍ دنده

شبه معین رسم کړئ او بیا یې مساحت په داسې صورت کې پیدا کړئ چې قاعده یې (۸) سانتي متره او لوړوالی یې ۵ سانتي متره وي.

ذوزنقه

- هغه څلور ضلعي چې يوازې دوه ضلعې يې يو له بل سره موازي وي په کوم نوم يادېږي؟

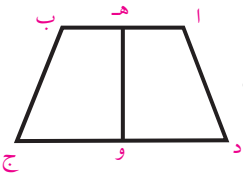

ذوزنقه د هغه څلور ضلعي څخه عبارت ده چې يوازې دوې ضلعې يې يوه له بلې سره موازي وي. لکه: د (ا ب ج د) ذوزنقه چې په هغه کې د (ا ب) ضلع د (ج د) د ضلعې سره موازي ده، يعنې: (ج د) // (ا ب) په (۲۲ شکل) کې:

د (وهـ) قطعه خط چې د ذوزنقې په قاعده عمود دی، د ذوزنقې د ارتفاع په نامه يادېږي.

(۲۲) شکل

د ذوزنقې موازي ضلعوته د ذوزنقې قاعدې او د ذوزنقې غير موازي ضلعوته د ذوزنقې ساق ويل کېږي.

که چېرې د ذوزنقې يوه ضلعه د هغې پر موازي ضلعو باندې عموده وي هغې ته قايم الزاويه ذوزنقه وايې.

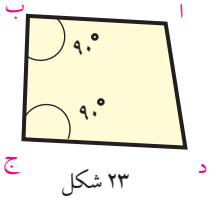

۲۳ شکل

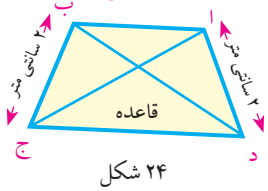

۲۴ شکل

لکه:(۲۳ شکل)

چې په هغې کې د ج̂ او ب̂ زاويې قايمې دي. که چېرې د يوې ذوزنقې دوې غير موازي ضلعې سره مساوي، وي متساوي الساقين ذوزنقه بلل کېږي لکه: (۲۴شکل) چې په هغې کې (دا) = (ج ب) ده.

يادښت: هغه قطعه خطونه چې د ذوزنقې دوه مخامخ راسونه يوله بل سره نښلوي د دوذنقې قطر بلل کېږي. په ۲۴ شکل کې د (اج) او (دب) قطعه خطونه د ذوزنقې قطرونه دي.

د ذوزنقې مساحت:

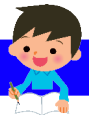

که چېرې وغواړو چې د ذوزنقې مساحت پیدا کړو نو د ذوزنقې د موازي ضلعو مجموعه په ارتفاع کې ضرب او پر (۲) یې وېشو یعنې:

$$\text{د ذوزنقې مساحت} = \frac{\text{د موازی ضلعو مجموعه} \times \text{ارتفاع}}{۲}$$

فعالیتونه

۱. زده کوونکي دې په (۲) ډلو وویشل شي. په لومړۍ ډله کې دې دوه تنه یو ډول قایم الزاویه ذوزنقه چې د قاعدې اوږدوالی ۸ سانتي متره وي رسم کړي، همدارنګه درې نورې زاویې دې د نقالې پواسطه وټاکي.

۲.

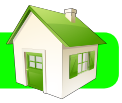

دویمه ډله دوه تنه دې یوه متساوي الساقین ذوزنقه رسم او په هغه کې مساوي ساقونه (ضلعې) او قاعده وښیي.

کورنۍ دنده

- زده کوونکي دې په خپلو کتابچو کې یوه کیفي قایم الزاویه ذوزنقه رسم کړي، بیا دې پکې قطرونه وښیي.

منحرف

- داسې یو هندسي شکل پیژنئ چې هیڅ ضلعه یې یو له بل سره موازي نه وي ؟

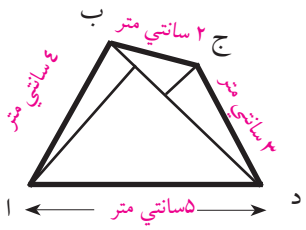

له هغه څلور ضلعي څخه عبارت دی چې ضلعې او زاویې یې مختلفې وي. لکه: (۲۵) شکل:

د منحرف مساحت د دوو △ (ا ب د) او △ (ب ج د) د مثلثونو د مساحتونو له مجموعې څخه عبارت دی.

یاددښت: د یادونې وړده چې د یوې څلور ضلعي د داخلي زاویو مجموعه مساوي ده له ۳۶۰° درجو یا څلور قایموسره

یعنې: $\hat{ا} + \hat{ب} + \hat{ج} + \hat{د} = (۳۶۰°)$

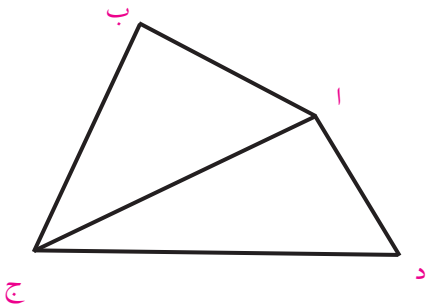

(۲۶) شکل

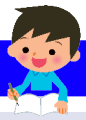

فعالیتونه

په ګروپي ډول یو اختیاري منحرف په خپله خوښه رسم کړئ.

۱- هره یوه زاویه یې اندازه کړئ چې څو درجې ده؟

۲- ضلعي يې د خط کش په واسطه اندازه کړئ چې هره ضلعه يې څو سانتي متره ده؟

۳- ارتفاع ګانې يې په کې وښایاست.

۴- ستاسې د فعالیت په نتیجه کې دغه شکل چې لاسته راغلی، آیا د تعریف له مخې منحرف دی او که نه؟

کورنۍ دنده

که چېرې په (۲۶) شکل کې د (ا ج د) د مثلث ارتفاع ۲ سانتي متره ، قاعده يې ۶ سانتي متره د (اب ج) د مثلث ارتفاع ۳,۵ سانتي متره او قاعده يې ۳,۳ سانتي متره وي. د نوموړي منحرف مساحت پیدا کړئ.

دایره

- د څوارلسمې شپې سپوږمۍ په آسمان کې څه ډول شکل لري؟
- تاسو قاب، نعلبکی، ډوډۍ او تنور د خولې سطحه څه ډول شکلونه لري؟

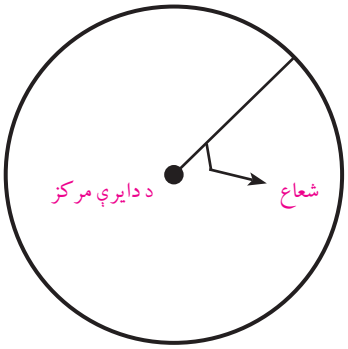

دایره او دایروي سطحه: په (۲۷ شکل) کې لیدل کېږي چې مستوي سطحه د یوه ترلې منحني خط په واسطه داسې احاطه شوي ده چې د مستوي د یوې معینې نقطې څخه مساوي واټن (فاصله) ولري چې ترلې منحني ته د دایرې محیط او معینی نقطې ته د دایرې مرکز وایې. ثابت واټن یعنې هغه خط چې د دایرې مرکز او محیط سره نښلوي د دایرې شعاع بلل کېږي. د مستوي ټولې نقطې د منحني خط په ګډون دایروي سطحه بلل کېږي

(۲۷شکل)

د دایرې وتر:

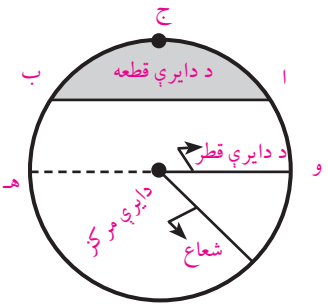

د $\overline{(اب)}$ قطعه خط چې د دایرې د محیط دوې مخامخ نقطې سره نښلوي د دایرې دوتر په نوم یادیږي .

لکه: د $\overline{(اب)}$ قطعه خط (۲۸ شکل)

د دایرې قوس: د دایرې د محیط یوه برخه د دایرې د قوس په نوم یادیږي.

مثلاً: د (ا ج ب) قوس داسې ښودل او لوستل کیږي چې د (ا ج ب) قوس

(۲۸ شکل)

د دایرې قطر: هغه قطعه خط چې د دایرې د مرکز څخه تېر او د دایرې دمحیط دوې نقطې سره ونښلوي د دایرې قطر بلل کیږي، لکه: په (۲۸) شکل کې د (و هـ) قطر. د دایرې هر قطر د هغې دایرې د شعاع دوه برابره ده، د یوې دایرې قطرونه یوله بل سره مساوي دي. د یوې دایرې قطر تر ټولو اوږد وتر دی.

نیمه دایره: د دایرې قطر یوه دایره پر دوو مساوي برخو ویشي چې هرې برخې ته نیمه دایره وایي.

د دایرې قطعه: هغه سطحه چې د (ا ب) قطعه خط او د (ا ج ب) قوس په واسطه احاطه شوي وي د دایرې قطعه بلل کیږي. په (۲۸ شکل) کې توره شوې برخه د دایرې قطعه ښیي.

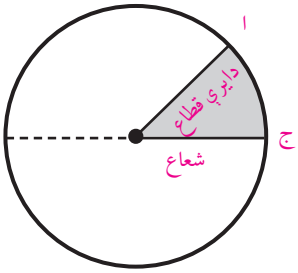

د دایرې قطاع: د دایرې د سطحې یوه برخه چې د دوو شعاع ګانو په واسطه احاطه شوې وي د دایرې قطاع بلل کېږي، لکه: په (۲۹) شکل کې توره شوې برخه د دایرې قطاع ښیي.

(۲۹) شکل

فعالیتونه

۱- یوه دایره د ۳ سانتي مترو شعاع په اندازه د پرکار په واسطه رسم کړئ او په هغې کې د دایرې د قطعې، قطاع، مرکز، شعاع، وتر، قوس او د دایرې د قطر نومونه ولیکئ .

۲- په عملي توګه وښیاست چې د دایرې قطر د هغې د شعاع دوه برابر دی.

کورنۍ دنده

- زده کوونکي دې د دایرې د مرکز، شعاع ، قطعه ، وتر او قطاع تعریف له یاده زده کړي.
- زده کوونکي دې په خپلو کتابچو کې یوه کیفي دایره رسم کړي اوبیا دې پکې د دایرې اجزاوي وښیي

د دایرې د محیط او قطر ترمنځ نسبت:

- د دایرې قطر کوم خط ته وایي؟
- د دایرې محیط کوم خط دی ؟

که د دایرې د قطر اوږدوالی (۷) واحده او محیط یې (۲۲) واحده وي نو:

۷ : ۲۲ = قطر : محیط

یا

$$\frac{\text{محیط}}{\text{قطر}} = \frac{۲۲}{۷}$$

د دایرې د محیط او قطر نسبت د (π) پای د توري په واسطه ښودل کېږي.

یعنې:

$$\frac{\text{محیط}}{\text{قطر}} \times \frac{۲۲}{۷} = ۳,۱۴۲۸ = \pi$$

یعنی

$$\text{د دایری محیط} = \text{قطر} \times \frac{۲۲}{۷} = \text{قطر} \times \pi$$

که چېرې د دایرې قطر (۱۴) سانتي متره وي نو:

$$\text{د دایری محیط} = \cancel{۱۴}^{۲} \times \frac{۲۲}{\cancel{۷}_{۱}} = ۲\times۲۲ = ۴۴\text{سانتی متر}$$

$$\text{د دایرې قطر} = \frac{\text{محیط}}{\pi} = \frac{\text{محیط}}{\frac{۲۲}{۷}} = \frac{\frac{\text{محیط}}{۱}}{\frac{۲۲}{۷}} = \frac{\text{محیط}}{۱} \times \frac{۷}{۲۲}$$

$$\text{د دایرې قطر} = \text{محیط} \times \frac{۷}{۲۲}$$

فعالیتونه

په ډله ییز ډول لاندې پوښتنې حل کړئ.

۱ – که چیرې د دایرې محیط (۸۸) سانتي متره وي د قطر اوږدوالی پیدا کړئ.

۲- که چیری د دایرې قطر (۲۱) سانتي متره وي د هغې دایرې د محیط اوږدوالی به څو وي؟

کورنۍ دنده

که چیرې د دایرې محیط ۲۶۴ واحده وي قطر یې څو دی؟

د دایرې مساحت:

د دایرې مساحت = شعاع × شعاع × π

د دایرې مساحت = (شعاع)^{۲} × π

پوهیږو چې:

شعاع = $\frac{\text{قطر}}{۲}$ ، نو (شعاع)^{۲} = $(\frac{\text{قطر}}{۲})^{۲}$ = $\frac{(\text{قطر})^{۲}}{۴}$

د دایرې مساحت = $\frac{(\text{قطر})^{۲}}{۴}$. π = (قطر)^{۲} . $\frac{\pi}{۴}$

مثال: د دایرې محیط او مساحت پیدا کړئ چې قطر یې (۵) سانتي متره وي.

$$\text{د دایرې محیط} = \text{قطر} \times \pi$$

$$= ۵ \times ۳,۱۴۲۸$$

$$= ۱۵,۷۱۴۰ \text{ سانتي متره}$$

$$\text{د دایرې مساحت} = (\text{قطر})^{۲} \times \frac{\pi}{۴} = \frac{(۵)^{۲} \times ۳,۱۴۲۸}{۴}$$

$$= \frac{۲۵ \times ۳,۱۴۲۸}{۴} = \frac{۷۸,۵۷}{۴} = ۱۹,۶۴۲۵ \text{ سانتي متر مربع}$$

کورنۍ دنده

- په خپلو کتابچو کې یې حل کړئ.
- د یوې دایرې محیط او مساحت پیدا کړئ چې قطر یې ۲ سانتي متره وي.

۱-نوت: انجنیران او معماران د رسۍ یا تار (طناب) په واسطه د ځمکې پر مخ دایره رسموي داسې چې د رسۍ د حلقې په یوه سرکې یو میخ او په بل سرکې بل میخ په ځمکه ټک وهي، د طناب سر په ځمکه باندې کش کوي او په دې ډول دایره رسموي او محیط باندې چونه اچوي.

پوښتنې:

۱- داسې مستطیل رسم کړئ چې اوږدوالی یې (۱) یو دیسي متر او سور (۸) سانتي متره وي. لومړی د مستطیل قطر رسم او اوږدوالی یې اندازه کړئ بیا د مستطیل مساحت پیدا کړئ.

۲- د یوه شبه معین اوږدوالی او سور په ترتیب سره (۶) سانتي متره او ۳,۵ سانتي متره دی او د هغو په منځ کې زاویه(۶۰°) ده هغه رسم کړئ.

۳- د یو شبه معین اوږد قطر (۸) سانتي متره او لنډ قطر یې (۵) سانتي متره دی هغه زاویه چې د دوو قطرونو تر منځ جوړیږي (۱۲۰°)، ده هغه رسم کړئ.

۴- د یوه مستطیل شکله ځمکې مساحت (۲۴۰۰) متره مربع دی که چیرې د ځمکې اوږدوالی (۶۰۰) متره وي د مستطیل شکله ځمکې سور معلوم کړئ.

۵- یو مستطیل شکله بڼ چې اوږدوالی یې د سور دوه چنده دی که سور یې ۴۰۰ متره وي مساحت یې پیدا کړئ.

۶- د هغه باغ مساحت پیدا کړئ چې اوږدوالی یې (۲۰۰) متره او سوریې د اوږدوالي د نیمایې په اندازه وي.

۷- یوه ټوته ځمکه چې اوږدوالی یې (۵۴۰۰) متره اوسوریې ۳۶۰ متره دی، د (۴) ورونو تر منځ په مساوي توګه وېشل کېږي. د هر ورور برخه څو متره مربع کېږي؟

۸- که د یوې دایرې شعاع (۲۵) سانتي متره وي د قطر اوږدوالی یې څوسانتي متره کېږي؟

۹- که چېرې د یوې دایرې شعاع (۴) سانتي متره وي محیط به یې څو

سـانتي متـره وي؟

۱۰- د هغې دايرې قطر معلوم کړئ چې محيط يې (۴۴) سانتي متره وي.

۱۱- د هغې دايرې مساحت معلوم کړئ چې قطر يې (۱۵) سانتي متره وي.

۱۲- که چېرې د يو معين قاعده (۲۱) ديسي متره او ارتفاع يې (۵) سانتي متره وي مساحت يې په سانتي متر مربع سره پيدا کړئ.

۱۳- د يوه معين شکله ځمکې مساحت (۲۴۰۰) متره مربع دی، که چيرې قاعده يې (۱۲۰۰۰۰) سانتي متره وي ارتفاع يې په سانتي متر سره پيدا کړئ.

۱۴- که چيرې د يوه شبه معين ارتفاع (۲۰) سانتي متره او قاعده يې (۱۰۰) سانتي متره وي مساحت يې په متره مربع پيدا کړئ.

۱۵- د هغې دايرې مساحت پيدا کړئ چې قطر يې (۱۴) سانتي متره وي؟

۱۶- د يوې ذوزنقې د موازي ضلعو اوږدوالی په ترتيب سره (۳۵) ديسي متره، ۱۵۰ سانتي متره دی، که چيرې د ذوزنقې ارتفاع (۱۲,۵) سانتي متره وي د ذوزنقې مساحت په سانتي متره مربع حساب کړئ.

۱۷- د فټبال د يوه ميدان مساحت چې د ذوزنقې شکل لري، (۳۰۰۰) متره مربع دی او د موازي ضلعو اوږدوالی يې په ترتيب سره (۸۰) متره او (۴۰) متره دی د ذوزنقې ارتفاع پيدا کړئ؟

جسمونه

- څوک ویلای شي چې جسم څه شی دی؟
- څوک ویلی شي چې منظم جسمونه او نامنظم جسمونه کوم دي یو، یو مثال یې وواياست ؟

هر شی چې وزن ولري او په هوا کې ځای ونیسي جسم بلل کېږي. لکه: تیږه، لرګی، خښته، لوټه او داسې نور. جسمونه په دوه ډوله دي منظم او غیر منظم:

۱- منظم جسمونه:

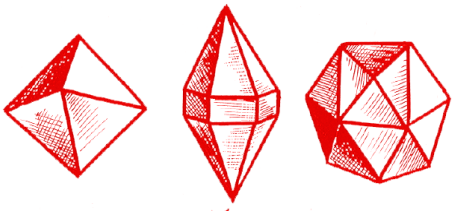

دغه جسمونه د هندسي منظمو شکلونو په توګه په طبعیت کې پیدا کېږي. لکه دمعدني مواد و بلورونه د خوړو د مالګې بلورونه د مسو بلوراوکوارتز منظم هندسي شکلونه دي چې د هم شکله سطحو په واسطه احاطه شوي وي (۳۰) شکل

هندسي منظم جسمونه په مصنوعي توګه هم وجود لري چې منظم هندسي اشکال ورته وايي او هغه عبارت دي له: مکعب،مکعب مستطیل، استوانه، منشور، مخروط، هرم او کرې څخه چې د یو شان سطحو پواسطه احاطه شوي دي (۳۰ شکل).

(۳۰) شکل

۲- غیر منظم جسمونه:

دغه جسمونه د هندسي منظمو شکلونو په شان نه دي او د یوه معین یا ټاکلې شي څو ټوټې په یو شکل او جوړښت سره نه دي. لکه: تیږه، لوټه او داسي نور. دغه جسمونه د غیر منظموجسمونو په نوم هم یاد یږي او د غیرمنظمو هندسي سطحو په واسطه احاطه شوي دي. اوس د منظم هندسي شکلونو پیژندلو ته پام اړوو:

۱.

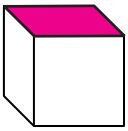

مکعب: د هغه جسم څخه عبارت دی چې د شپږو مربع ګانو پواسطه احاطه شوي وي چې د مکعب ضلعې، زاویې او سطحې یوله بل سره مساوي دي

(۳۱شکل)

که چېرې د یوې مربع یوه ضلعه یې معلومه وي د یو مخ (وجه) مساحت یې مساوي دی: ضلع × ضلع

څرنګه چې مکعب ٦ مخه لري نو د مکعب د سطحې مساحت مساوي دی له:

(ضلع × ضلع) × ٦ = د مکعب کلي مساحت

(۳۲شکل) د یو خلاص شوي مکعب د سطحې مساحت دی.

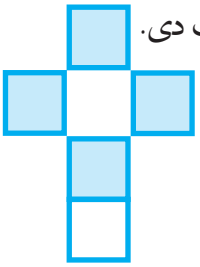

(۳۲شکل)

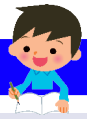

فعالیتونه

ګرانو زده کوونکو(۳۲) شکل د کاغذ څخه جوړ کړئ د مربع د هرې ضلعې د قات کولو پواسطه یو مکعب جوړ کړئ.

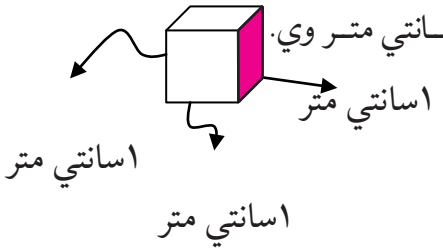

د مکعب حجم: د مکعب حجم مساوي دی له: ضلع × ضلع × ضلع

یعني: ضلع × ضلع × ضلع = د مکعب حجم

د حجم د مقیاس واحد سانتي متر مکعب دی او د هغه مکعب څخه عبارت دی چې هره ضلع یې (۱) سانتي متر وي.

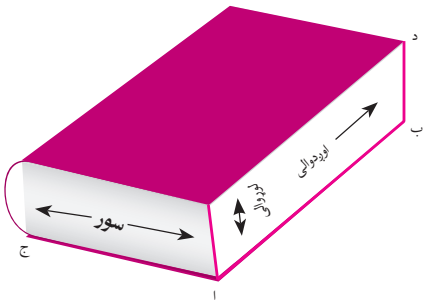

مکعب مستطیل: هغه مکعب دی چې مقابلې سطحې (مخونه) یې دوه په دوه یو دبل سره مساوي وي. لکه: (۳۳ شکل) د مکعب مستطیل حجم عبارت دی له: اوږدوالی، سور او لوړوالي د ضرب له حاصل څخه یعنې:

لوړوالی × سور × اوږدوالی = د مکعب مستطیل حجم.

د ګوکړ و قوطۍ، د پرکار قوطی د مکعب مستطیل مثالونه دي.

(۳۳ شکل)

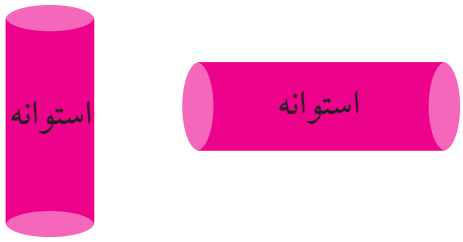

استوانه: هغه جسم دی چې د دوو دایروي او یوې منحني سطحې پواسطه احاطه شوی وي، لکه: نل، نی، دستکی، قلم، تباشیر او داسې نور

(۳۴ شکل)

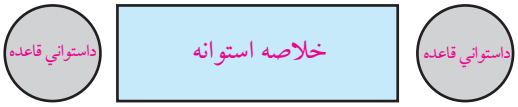

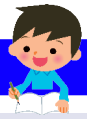

دوه دایـروي سـطحو تـه د قاعـده تینـو سـطحه او منحنـی سـطحې تـه جانبـې سـطحه وایـې. د قاعـده تینـو مسـاحت پـه اسـتوانه کـې سـره مسـاوي دي کـه چېرې د استوانې جانبي سطحه خلاصه شي د مستطیل شکل ځانته غوره کوي. استوانه یې جسمونه په طبیعت کې زیات پیداکېږي. لکه: د نباتاتو او ونو ساقې په طبیعت کې نلونه او میلې په صنعت کې، هغه استوانه چې جانبي سطحه یې د قاعدې په سطحو باندې عموده وي د قایمې استوانې په نوم یادیږي.

فعالیتونه

۱- د خپلو ممکنه وسایلو څخه استوانه جوړه کړئ.

۲- په ټولګي او خپلو درسي وسایلو کې استوانه و ښایاست.

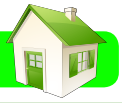

کورنۍ دنده

د کاغذ څخه مکعب مستطیل جوړ اوږدوالی، سور او لوړوالی په کې نښه او رایې وړئ.

منشور

- آیا کله مود منشور نوم اوریدلی دی؟
- څوک ویلای شي چې کوم ډول هندسي شکل ته منشور وایي؟

د هغه جسم څخه عبارت دی چې د دوو قاعدو سطحې (قاعده تین) یې د مضلع ګانو او جانبي سطحې یې د مستطیلو نو څخه تشکیل شوې وي. که چیرې د قاعده تینو سطحه مثلثونه وي د مثلث القاعده منشور په نامه یادیږي،که چیرې د منشورقاعده تین مربع وي د مربع القاعده منشور، که چیرې د منشور قاعده تین پنځه ضلعې وي منشور مخمس القاعده او که چیرې د منشور قاعده تین شپږ ضلعې وي دمسدس القاعده منشور په نوم یادیږي. لکه: (۳۵شکل)

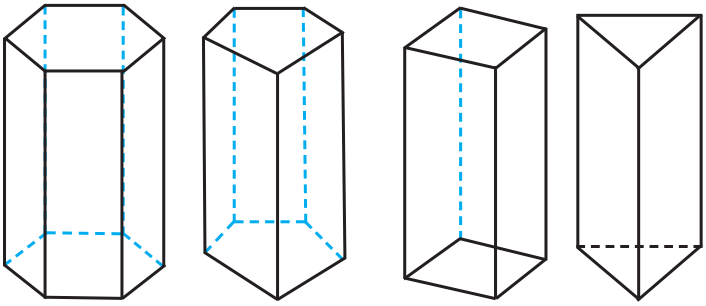

(۳۵شکل)

که چیرې د منشور جانبي سطحې د قاعدې په سطحې باندې عمود وي قایم منشور بلل کیږي. لکه: رخ لرونکی پنسل، خښته، پیچ او داسې نورد قایم منشور مثالونه دي.

فعالیتونه

منشورونه رسم او د هغو لاندې نومونه ولیکئ.

کورنۍ دنده

– یو مثلث القاعده منشور د مقوا د کاغذ څخه جوړ او ټولګي ته یې راوړئ

هــرم

- آیا تاسو له هرم سره بلدتیا لرئ؟
- هرم څه ډول جسم دی؟

د هغـه جسـم څخـه عبـارت دی چـې د قاعـدې سـطحه یـې مضلـع او جانبـي سـطحه یـې د مثلثـو نـو څخـه تشـکیل شـوې وي، هـرم هـم د منشـور پـه ډول د خپلـې قاعـدې د سـطحې پـه نامـه یـا دیـږي. مثـلاً: مثلـث القاعـده هـرم، مربع القاعـده هـرم مخمـس القاعـده هـرم، مسـدس القاعـده هـرم او داسـې نـور. لکـه: د (٣٦ شـکلونه).

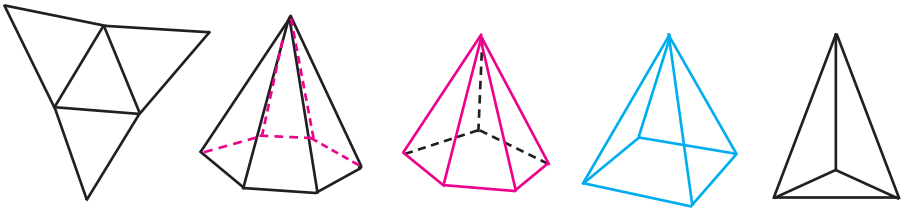

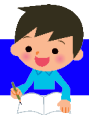

مثلث القاعده هرم — مربع القاعده هرم — مخمس القاعده هرم — مسدس القاعده هرم — د ننی مثلث د هرم قاعده جوړ وي.

فعالیتونه

١- خلاص شوی هرم رسم کړئ.
٢- رسم شوی هرم د مثلثونو د خارجي ضلعو څخه دبیاتي په واسط قطع کړئ.
٣-

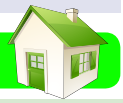

مثلث القاعده هرم له هغې څخه جوړ کړئ.

کورنۍ دنده

مربع القاعـده هـرم کـوم هـرم تـه ویـل کیـږي، رسـم یـې کـړئ او مـودل یـې لـه کاغـذ څخـه جـوړ کـړئ.

مخروط:

- آیا په خپل چاپیریال کې د مخروط مثالونه ورکولی شئ؟
- مخروط څه ډول یو هندسي جسم دی؟

د هغه جسم څخه عبارت دی چې د قاعدې سطحه یې دایروي او جانبي سطحه یې د داسې منحني پواسطه چې پای یې په یوه نقطه کې ختم شي لکه: گازرې، د قندپایه، د څراغ شیت او داسې نور (۳۷ شکل).

که چېرې د یوه مخروط د رأس څخه د هغې پر قاعدې باندې عمودې خط رسم شي او دا عمود د دایرې د مرکز څخه تیرشي، دې مخروط ته قایم مخروط وایي او مرکزي عمود یا د مخروط محور بلل کېږي. دغه عمود د مخروط ارتفاع هم ده.

په صنعت کې د ټولو سوري کوونکو وسایلونو کې لکه: د برمې پل، د ستنې نوکه، میخونه او نور د مخروط په شکل جوړوي.

(۳۷)

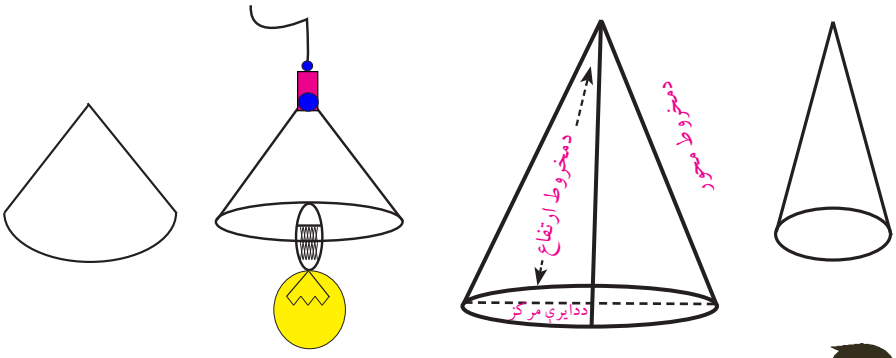

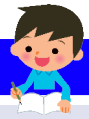

شکلونه

فعالیتونه

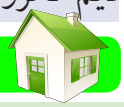

قایم مخروط رسم، قاعده او ارتفاع په کې وښایاست.

کورنۍ دنده

- یو مخروط د کاغذ یا د ختو څخه جوړ او ټولگي ته یې راوړئ.

کره

- څوک وايي چې کره څه ډول هندسي جسم دی؟
- څوک کولی شي دکرې شکل رسم کړي؟

د کـرې تعريـف: د هغـه جسـم څخـه عبـارت ده چـې د يـوې ترلـې منحنـي سـطحې پواسـطه احاطـه شـوې وي، داسـې چـې د نومـوړې سـطحې ټولـې نقطـې د يـوې ثابتـې نقطـې څخـه ټاکلـې او مسـاوي مسـافې ولـري. لکـه: د واليبـال او فټـبال توپونـه، سـاچمې، د ځمکـې کـره، او نـور (آسـماني جسـمونه) ثابتـې نقطـې تـه د کـرې مرکـز او د مرکـز او سـطحې ترمنـځ فاصلـې تـه د کـرې شـعاع وايـې او هغـه خـط چـې د کـرې د مرکـز څخـه تيـر او انجامونـه يـې د محيـط سـره ونښـلول شـي د کـرې د قطـر پـه نامـه يادېـږي چـې د کـرې د شـعاع دوه برابـره دی لکـه: (۳۸ شـکل) ديـوې کـرې ټولـې شـعاع ګانـې او ټـول قطرونـه سـره مسـاوي دي.

د کـرې د قطرونـو دوه انجامونـه د کـرې د قطبونـو پـه نامـه يادېـږي لکـه: د ځمکـې د کـرې شـمالي قطـب او جنوبـي قطب(۳۹ شـکل).

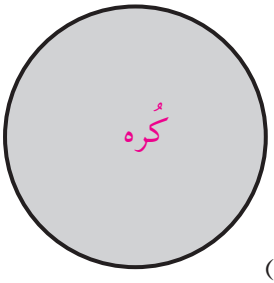

(۳۸ شکل)

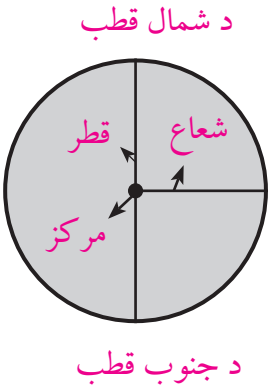

(۳۹ شکل)

کـه چيـرې لـه کـرې څخـه مسـتقيماً يـوه برخـه قطـع شـي د هغـې مقطـع يـوه دايـروې سـطحه ده لکـه: نارنـج يـا هندوانـه چـې د چـرې پـه واسـطې غوڅـه شـي

او د دایرې په شکل وي.

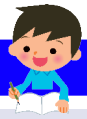

که چېرې قطع شوې سطحه د مرکز څخه تیره شوي وي دغه سطحې ته د کبیره دایرې سطحه وایې او د کبیره دایرې سطح د هغې سطحې څخه عبارت ده چې کره په دوو مساوي برخو ویشي. د کبیره دایرې د سطحې محیط ته د ځمکې د کرې پرمخ د استوا خط او د هغې قطر ته د ځمکې محور وایي.

فعالیتونه

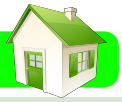

یوه کره په خپلو کتابچو کې رسم ، قطرونه او قطبونه پکې وښایاست؟

کورنۍ دنده

د یوه نارنج نیم شوی شکل په کتابچو کې رسم کړی، په هغه شکل کې دکرې محور ، شعاع، داستوا خط او د کرې قطر په گوته کړئ.

پوښتنې

۱. جسم تعریف کړئ.

۲. جسمونه په څو ډوله دي هر یوې تعریف کړئ.

۳. د یوه کروي جسم حجم (۵) سانتي متره مکعب دی، هغه د اوبو څخه په یو ډگ گیلاس کې اچوو یوه اندازه اوبه له گیلاس څخه خارجیږي د خارجو شوو اوبو حجم معلوم کړئ.

۴. ابعاد څه ته وایې تعریف یې کړئ؟

۵. د ځمکې محور او د مخروط ارتفاع تعریف کړئ.

۶. یو جامع مسجد چې اوږدوالی یې (۳۰) متره او سوریې (۱۵) متره

دي د هغې سطحه لـه مربع شـکله خښـتو څخـه چې د هـرې ضعلې اوږدوالی يـې ۵۰ سـانتی متـره دی فرشـوي، کـه د هـرې خښـتې قيمـت ۳۰ افغانـۍ وي د جامـع مسـجد د فرشـولو لپـاره څوافغانيـو تـه اړتيـاده؟

۷. د يـوې مکعـب ډولـه سـطحې مسـاحت پيـدا کـړئ چې د هـرې ضعلـې اوږدوالـی يـې (۱۵) سـانتي متـره وي.

۸. کـه چېـرې د يـوه مکعـب د هـر خـط الـراس اوږدوالـی (۲۰) سـانتي متـره وي د سـطحې کلـي مسـاحت پيـدا کـړئ.

۹. نثـار احمـد د مقـواد کاغـذ څخـه يـو مکعـب جـوړ کـړ چې د هـرې ضعلـې اوږدوالـی يـې (۷) سـانتي متـر دی، هغـه غـواړي چې د تحفـې د کاغـذ پـه واسـطه د هغـې سـطحې ښـکلې او رنګينـې کـړي، کـه چېـرې د تحفـې د کاغـذ هـر ديسـي متـر مربـع قيمـت (٦) افغانـۍ وي د مکعـب ټولـې سـطحې به په څو افغانيو ښـکلې شـي؟

۱۰. هغـه کوټـه چې د هغـې سـطحه (١٦) متـره مربـع مسـاحت لـري، کـه چېـرې د هغـې دچـت سـطحه د مربـع شـکله تختـو پـه واسـطه چې د هـرې ضلعـې اوږدوالی يـې (۴۰) سـانتي متـره وي مسـطح کـړو د مسـطح کولـو لپـاره څوتختـو تـه اړتياشـته؟

۱۱.

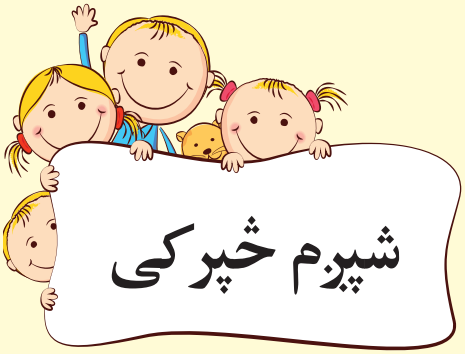

يـو قطـۍ چې لـه او سـپنی څخه جـوړه شـوې دی او ابعاد يـې (اوږدوالی، سـور، پنډوالـی) يـې هـر يـو (۱۰) سـانتي متـره دی د اوبـو څخـه ډکـوو او يـوه تيـږه چې پـه تارسـره تړلـې پـه هغـه کـې اچـوو يـوه انـدازه اوبـه لـه هغـې څخـه توئيـږي کـه چېـرې د باقيمانـده (پاتـې) اوبـو ارتفـاع پـه لوښـي کـې ۵ سـانتي متـره وي د تيـرې حجـم پيـدا کـړئ؟

هندسي ترسیمونه

د پرکار په واسطه د یوې زاویې نیمایي کول :

- څوک ویلای چې د زاویې تنصیف څه مفهوم لري؟
- آیا کولای شئ یوه زاویه په دوو مساوي برخو باندې وویشئ.

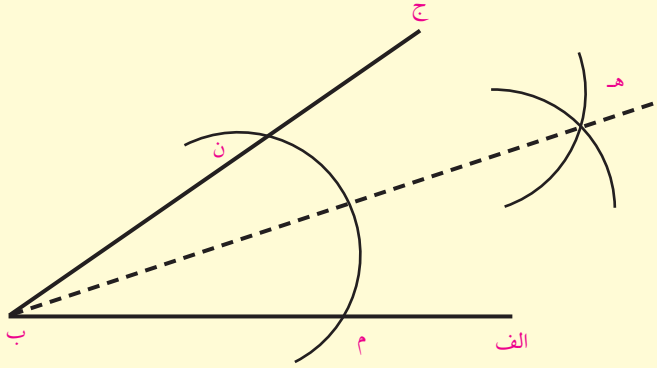

که چېرې وغواړو چې د (اب ج) زاویه د پرکار په واسطه نیمه کړو د (ب) رأس مرکز نیسو او په یوه کېفي شعاع سره یو قوس رسموو داسې چې د (ا ب) او (بج) ضلعې د (م او ن) په نقطو کې قطع کړي، بیاد (م او ن) نقطې په ترتیب سره مرکز نیسو.

(۴۰) شکل

په یوې شعاع سره دوه قوسونه رسموو چې یو او بل د (هـ) په نقطه کې سره قطع کړي. وروسته د تقاطع نقطه یعنې د (هـ) نقطه د (ا ب ج) زاویې رأس یعنې (ب) سره یې نښلوو په دې صورت کې لومړۍ زاویه په دوو مساوي

برخو ویشل کېږي. (۴۰ شکل) څرنګه چې د(هـ ب) قطعه خط د (ا ب ج) زاویه په دوو مساوي برخو ویشلې ده نو د (هـ ب) قطعه خط د نوموړي زاویې ناصف الزاویه بلل کېږي.

د نقالې په واسطې د یوې زاویې رسمول:

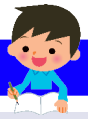

د نقالې په واسطه دیوې زاویې د رسمولو لپاره لومړی یو قطعه خط رسموو او دهغه دوو انجامونوته (الف) او (ب) وایو د نقالې مرکز دهغه قطعه خط په یوه انجام کې ږدو د خپلې خوښې زاویه کینې یا ښي خواته ټاکو او د کاغذ پر مخ باندې د یوې نقطې په واسطې په نښه کوو اوس په نښه شوې نقطه له هغه انجام سره چې د نقالې مرکز وربانديې قرار لري نښلوو چې په پایله کې مطلوبه زاویه رسمېږي.

فعالیتونه

د ۳۵° یوه زاویه د نقالې په واسطه رسم کړی؟

د نقالې په واسطې د یوې زاویې نیمایي کول:

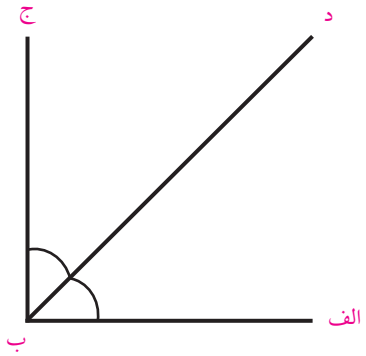

- که چیرې وغواړو چې یوه زاویه د مثال په توګه ۹۰° = (ا ب ج) زاویه نیمایي کړو لومړی ۹۰° پر دووبرخو ویشوچې خارج قسمت یې ۴۵° کېږي. یعنې ۴۵° = ۲ ÷ ۹۰° وروسته د نقالې مرکز د (ا ب ج) دزاویې د (ب) په رأس کې داسې ږدو چې د نقالې محور د (الف ب) پرمخ او دنقالې مرکز د (ب) په نقطه باندې منطبق شي، وروسته د ښي خوا څخه کېنې خوا ته ۴۵° درجه پیدا کوو او یوه نقطه د هغې مقابل ته په نښه کوو په نښه شوې

نقطه د خط کش پواسطه د زاویې د (ب) رأس سره نښلوو په پایله کې د (د ب) ناصف الزاویه خط رسمېږي (۴۱ شکل).

(۴۱ شکل)

فعالیتونه

۱- د نقالې پواسطه د (۱۲۰°) یوه زاویه رسم او د پرکار په واسطه په خپلو کتابچو کې په دوو مساوي برخو وویشئ.

۲- د ۵۰° = ابج زاویه رسم او هغه په ډلو کې د نقالې په واسطه په دوو مساوي برخو وویشئ.

کورنۍ دنده

یوه زاویه د کومې هندسي وسیلې یا الې په واسطه؛ په دریو مساوي برخو ویشلای شو؟ نوم یې واخلئ او د (۱۲۰°) زاویه په دریو مساوي برخو وویشئ.

د یوه قطعه خط په یوه ټاکلې نقطه باندې د عمود رسمول:

- آیا د عمود اصطلاح مو اوریدلې ده، څه معنا لري؟
- دیوه قطعه خط پرمخ دیوه عمود رسمولو لپاره کومو هندسي وسایلوته اړتیا شته؟

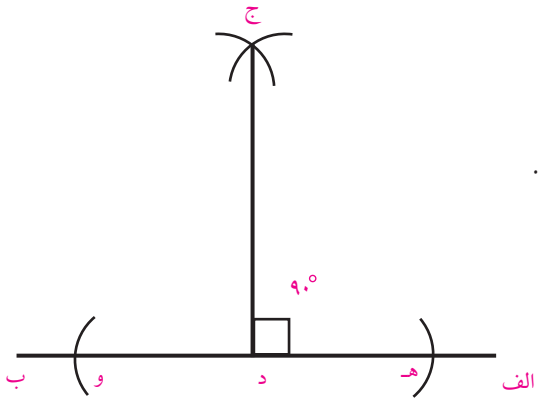

که چېرې وغواړو چې په یوه ټاکلې نقطه باندې د مثال په توګه د (ا ب) د قطعه خط د (د) په نقطه کې عمود رسم کړو.

د (د) نقطه مرکزنیسو او د نقطې دواړو خواو ته پر خط باندې په مساوي شعاع سره قوسونه رسموو چې قطعه خط د (هـ) او (و) نقطوکې قطع کوي، اوس د پرکارخوله د (هـ د) څخه په لویه اندازه خلاصوو او بیاد (هـ) او (و) نقطې مرکز نیسو او په عین شعاع سره قوسونه رسموو چې د (ج) په نقطه کې یې قطع کوي، اوس د (ج) نقطه د (د) له نقطې سره نښلوو نو (د ج) مطلوب عمودخط دی چې د (د) په ټاکلې نقطه باندې د (اب) په خط باندې عمود دی. (۴۲) شکل.

(۴۲) شکل.

د قطعه خط له یوې باندینې نقطې څخه پر قطع خط د یو عمود رسمول:

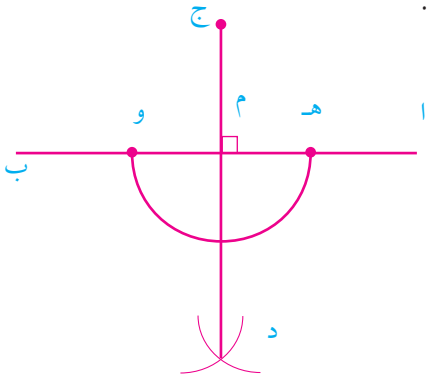

د (ا ب) قطعه خط او (ج) یوه خارجي نقطه په نظر کې نیسو. غواړو چې د (ج) د خارجي نقطې څخه د (ا ب) پر خط عمود رسم کړو.

ترسیم: د (ج) نقطه مرکز نیسو او په کیفي شعاع سره یو قوس رسموو چې دا قوس د (ا ب) قطعه خط د (هـ) او (و) په نقطو کې قطع کړي، بیا د (هـ) او (و) نقطې پرته له دې چې د پرکار خولې ته بدلون ورکړو په عین شعاع د مستقیم خط په لاندینۍ برخه کې دوه قوسونه رسموو چې د (د) په نقطه کې سره قطع کوي اوس د (ج) او (د) نقطې دخط کش پواسطه سره نښلوو (د ج) قطعه خط د (ج) د نقطې څخه د (م) نقطه کې پر (ا ب) قطعه خط باندې مطلوب عمود خط دی.

(۴۳ شکل)

فعالیتونه

۱- ګرانو زده کوونکو! قلم، پنسل پاک، خط کش او پرکار تیار کړئ.

۲- په دوو داسې ډلو وویشل شئ چې لومړی ګروپ د (هـ) د نقطې څخه چې د (دج) د قطعه خط په خارج کې واقع ده، د (د ج) د قطعه خط د (م) په نقطه کې یو عمود رسم کړي او دویمه ډله دې د (و) د نقطې څخه چې د (اب) په خارج کې واقع دی د (ا ب) د قطعه خط د (د) په نقطه کې یو عمود خط ترسیم کړئ.

د یوه قطعه خط د عمودي ناصف ترسیم

- څوک کولای شي چې د (الف ب) د قطعه خط پرمخ عمودي ناصف رسم کړي؟

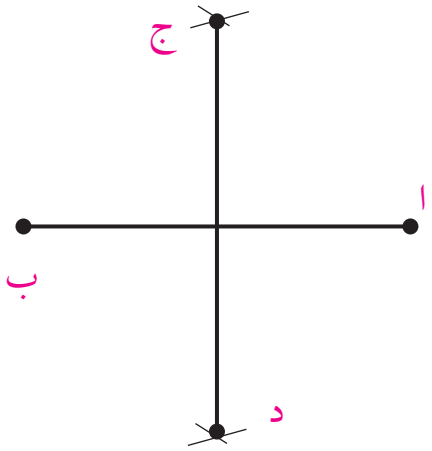

ترسیم: د (ا ب) یو کیفي قطعه خط په نظر کې نیسو.

۱. د (۱) او (ب) نقطې د پرکار پواسطه مرکز نیسو او د (ا ب) د نیمایي څخه په زیاته اندازه شعاع د (اب) خط پورته اوښکته خواته قوسونه رسموو داسې چې د قوسونو تقاطع د (ا ب) په پورتنۍ برخه کې د (ج) او په ښکتنۍ برخه کې د (د) ټکوپه واسطه ښیو.

(۴۴ شکل)

۲. د (ج) او (د) نقطې د خط کش پواسطه یو له بل سره نښلوو. د (ج د) قطعه خط په لاس راځي او د (ا ب) خط د (م) په نقطه کې نیمایي کوي چې په همدې نقطه کې په (ا ب) باندې عمود دی (۴۴ شکل)

له یوې راکړل شوي زاویې سره د یوې مساوي زاویې د ترسیم طریقه

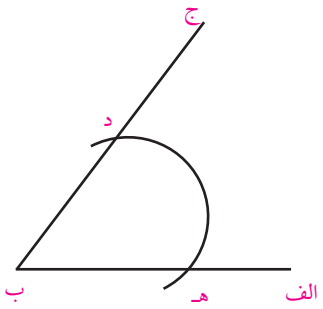

د (ا ب̂ ج) زاویه راکړل شوې ده غواړو له هغې زاویې سره مساوي زاویه رسم کړو. (۵۴ شکل) ترسیم: لومړی د (ا ب̂ ج) دراکړل شوې زاویې د (ب) رأس مرکز نیسو اود(هـ ب) په کیفي شعاع سره یو قوس رسموو چې د (ا ب) ضلعه د (هـ) او(ب ج) ضلعې د (د) په نقطو کې قطع کوي. (۴۵ شکل)

(۴۵شکل)

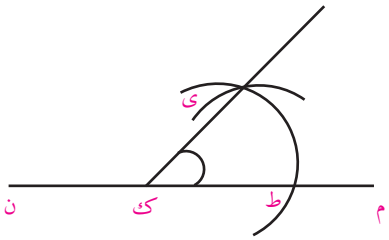

اوس د (م ن) مستقیم خط رسموو او د (ک) یوه کیفي نقطه ورباندې ټاکواوس د (ک) نقطه مرکز نیسو او په هم هغه شعاع د (ب هـ) سره مساوي یو قوس رسموو چې د (م ن) خط د (ط) په نقطه کې قطع کوي.

وروسته د (ط) نقطه مرکز نیسو اود(الف ب̂ ج) د (هـ د) په شعاع سره یو قوس رسموو چې دواړه قوسونه یو بل د (ی) په نقطه کې قطع کوي، د (ک) او (ی) نقطې سره نښلوو د (ط ک ی) زاویه د (اب̂ ج) راکړل شوې زاویې سره مساوي ده (۴۶ شکل)

(۴۶ شکل)

فعالیتونه

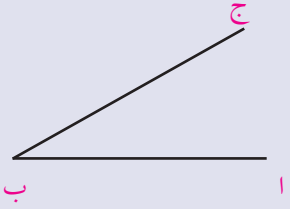

د (ا ب^ ج) د (۴۷ شـکل) پـه ډول راکـړل شـوېده، د راکـړل شـوې زاویـې پـه انـدازه د هغې سـره مسـاوي زاویـه رسـم کـړئ، بیایې د نقالې پـه واسـطه انـدازه کـړئ، ایـا دواړه سـره مسـاوي دي او کـه نـه؟

(۴۷) شکل

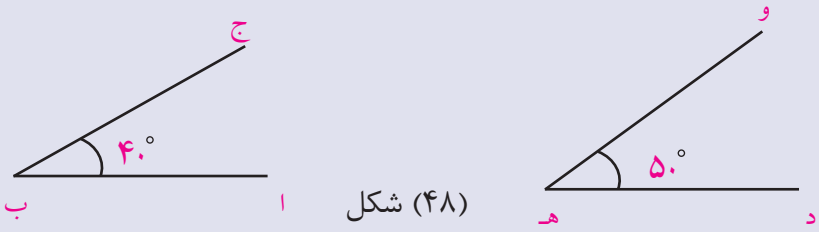

د (۴۸) شـکل پـه اسـاس دوه زاویـې د (ا ب^ ج) اود (د هـ^ و) راکـړل شـوي دي ددوو راکـړل شـویو زاویـو د مجموعـې پـه انـدازه یـوه زاویـه رسـم کـړئ؟

(۴۸) شکل

کورنۍ دنده

د ۴۵° = (ا ب^ ج) زاویـه پـه پـام کـې ونیسـئ وروسـته (ا ب^ ج) سـره مسـاوي زاویـه رسـم کـړئ .

د موازي خطونو د ترسیم طریقه:

- څوک موازي خطونه تعریفولای شي؟
- څوک کولای شئ دوه موازي خطونه رسم کړئ؟
- د دوو موازي خطونو د رسمولو لپاره کومو هندسي کومو وسایلو شئ ته اړتیا ده؟

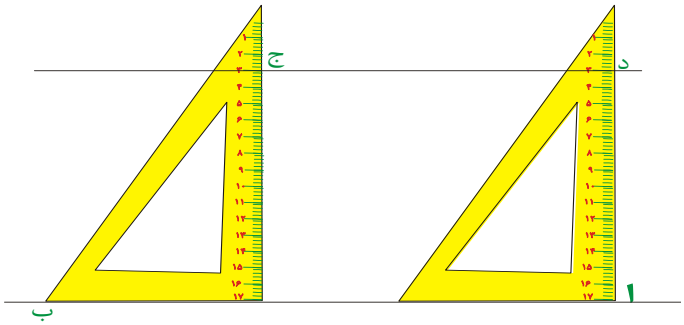

لومړۍ طریقه: که چیرې و غواړو چې یو موازي قطعه خط د (ا ب) د قطعه خط سره رسم کړو.

د گونیا څنډه د راکړل شوي خط سره منطبقوو او د گونیا په څنده کې د (ج) یوه نقطه چې د (۳) عدد سره مطابقت وکړي، د کاغذ پر مخ په نښه کوو وروسته همدغه گونیا د (ا ب) پر مخ خو ځوو همدا نقطه د (۳) عدد په مطابقت د گونیا په څنډه پیدا او د کاغذ پر مخ لکه: د (د) نقطه په نښه کوو بیا دواړه نقطې د (ج) او (د) یود بل سره نښلوو د (دج) خط د (ا ب) مطلوب موازي خط دی.

(۴۹)شکل

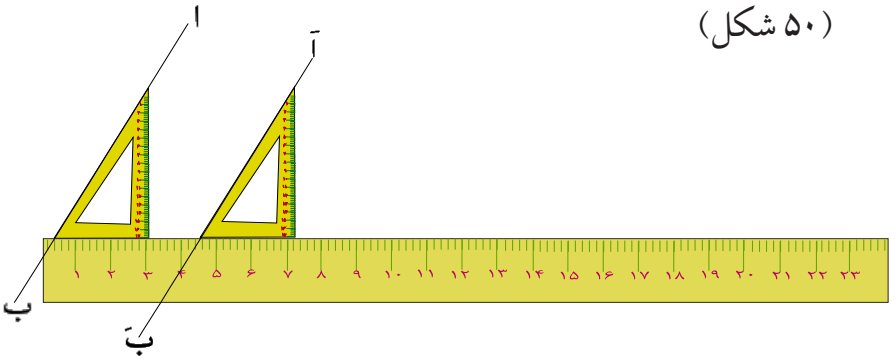

دویمه طریقه: د (اب) یو مستقیم خط راکړل شوي دی غواړو د (ج) له نقطې څخه د دې مستقیم خط سره موازي خط رسم کړو.

ترسیم: لومړی د گونیا وتر د (ا ب) قطعه خط په امتداد ږدو دویم خط کش د گونیا په لاندنۍ ضلعه ږدواوگونیا ته د خط کش پر مخ حرکت ورکوو ترهغه

وخته پورې چې دگونيا وتر د (ج) د نقطې څخه تير شي پدې حالت کې دگونيا په امتداد يومستقيم خط رسموو، (اَبَ) هم دغه خط د (ا ب) سره مطلوب موازي خط دی. (۵۰ شکل)

(۵۰ شکل)

فعاليتونه

ډله ييز کار وکړئ:

د (ا ب) قطعه خط د (۹) سانتي متر و په اندازه په نظر کې ونيسئ او (۵) سانتي مترو په اندازه لېري د نوموړي قطعه خط سره د (اَ بَ) موازي رسم کړئ.

کورنۍ دنده

د (هـ و) يو افقي قطعه خط رسم کړئ د (۵) رقم وربانديې په نښه کړئ د گونيا څخه په کار اخستنې سره د (هـ و) له قطعه خط سره موازي خط رسم کړئ.

دهغه مثلث ترسیم چې درې ضلعې یې معلومې وي.

- دیوه مثلث د ترسیمولو لپاره کوموالاتوته اړتیاده؟
- څوک کولی شي د خط کش او پرکار په واسطه یو کیفي مثلث رسم کړي؟

فرضا د (ا ب̂ ج) په مثلث کې ضلعې په ترتیب سره یعنې.

۴ سانتي متره = ا ب̄ ، ۵,۴ سانتي متره = ب̄ ج ، ۶,۷ سانتي متره = اج̄ وي د نوموړي مثلث د ترسیم لپاره لومړی د ۶,۷ سانتي متره په اندازه د (اج̄) ټوټه خط رسموو.

بیا د (ا) او (ج) نقطې مرکز نیسو د پرکار په واسطه د (ج) یوې خواته د (۵,۴) سانتي متره او (۴) سانتي متره په شعاع ګانو دوه قوسونه رسموو چې یو او بل د (ب) په نقطه کې قطع کوي اوس د (ب) نقطه د (ا) او (ج) سره نښلوو مطلوب مثلث ترسیمېږي.

(۵۱) شکل

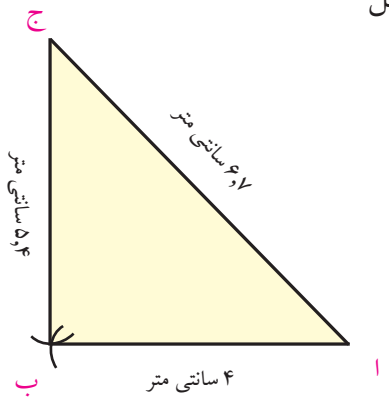

د داسې مثلث ترسیم چې دوې ضلعې او هغو د منځ زاویه معلومه وي:

- څوک موازی خطونه رسمولای شئ؟

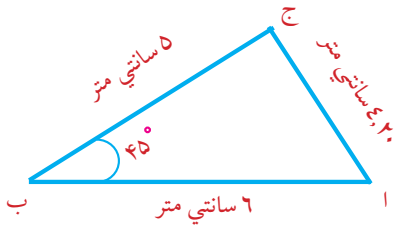

فرضاً د مثلث د (اب) ضلع یعنې ۶ سانتي متره = ا ب او ۵سانتي متره= (ب ج) او د هغو د منځ زاویه (۴۵°) وي. د نوموړي مثلث د ترسیم لپاره لومړی د ۶ سانتي متره په اندازه د (اب) قطعه خط رسموو د قطعه خط په یوه انجام فرضاً د (ب) په نقطه کې د (۴۵°) زاویه رسموو

۵۲ شکل

د نوې ضلعې څخه د (۵) سانتي مترو په اندازه جلاکوو او په (ج) سره یې ښیو اوس د (ج) نقطه د (ا) له نقطې سره نښلوو مطلوب مثلث ترسیمیږي. (۵۲ شکل)

فعالیتونه

یو متساوي الاضلاع مثلث رسم کړئ چې د هرې ضلعې اوږدوالی یې (۵،۵) سانتي متره وي

۱. یو قطعه خط د (۵،۵) سانتي مترو په اندازه رسم کړئ.

۲. د قطعه خط د دواړو انجامونو نومونه ولیکئ.

۳. د پرکار خوله د خط کش پر مخ د (۵،۵) سانتي مترو په اندازه خلاصه کړئ.

۴. اوس د رسم شوي قطعه خط انجامونه مرکزنیسو او د پرکار په واسطه چې د ۵،۵ سانتي مترو په اندازه خلاصه ده، د قطعه خط یوې خواته متقاطع قوسونه رسموو.

۵. د قوسونود تقاطع د نقطې نوم ولیکئ او هغه د قطعه خط له دوو انجامونو سره ونښلوئ نو د متساوي الاضلاع مطلوب مثلث به د ۵،۵ سانتي متره ضلعو په اوږدوالي سره لاس ته راشي.

کورنۍ دنده

یو مثلث رسم کړئ چې د:
۳سانتي متره = ا ب او ۴ سانتي متره = ب ج او دهغو ترمنځ زاویه ۹۰° وي.

د یوه مثلث ترسیم چې دوه زاویې او یوه د منځ ضلعه یې معلومه وي:

- څوک کولی شي چې داسې مثلث رسم کړي چې دهغه دوه زاویې او یوه ضلعه معلومه وي؟

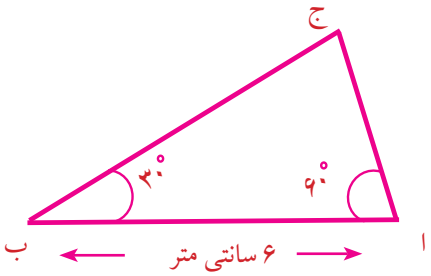

د (ا ب ج) مثلث رسم کړئ دوې زاویې چې هره یوه یې (۶۰°) ، (۳۰°) او د هغې مجاوره ضلعې ۶ سانتي متره وي. لومړی د (۶) سانتي مترو په اندازه یو قطعه خط رسموو بیا د قطعه خط په یوه انجام کې د (۶۰°) زاویه او په بل انجام کې یې د (۳۰°) زاویه رسموو، د دې دوو زاویو د ضلعو امتداد اوږدوالی یو او بل د(ج) په نقطه کې قطع کوي، په پایله کې مطلوب مثلث ترسیمیږي.

(۵۳) شکل

کورنۍ دنده

یو مثلث رسم کړئ چې دوه زاویې (۹۰°) او (۴۰°) وي او یوه ضلع یې ۵ سانتي متره وي.

د قایم الزاویه مثلث ترسیم چې وتراو یوه قایمه ضلع یې معلومه وي:

که چېرې د یو مثلث د وتر اوږدوالی (۷) سانتي متره او د یوې قایمې ضلعې اوږدوالي یې ۵ سانتي متره وي په لاندې ډول رسموو.

لومړی: د (ا ب) ټوټه خط د (۷) سانتي مترو په اوږدوالي رسموو.

دویم: د وتر د تنصیف نقطه مرکز نیسو او د وتر د نیمایي اندازې په شعاع سره یوه نیمه دایره رسموو.

دریم: دوتر یو انجام (پای) مرکز نیسو او د پرکار په واسطه د (۵) سانتي مترو په اندازه د نیمي دایرې له محیط څخه قطع کوو.

څلورم: د تقاطع نقطه په (ج) سره ښیو د(ج) نقطه د (ا) او (ب) له نقطو سره نښلوو د(اب ج) مطلوب مثلث لاسته راځي (۵۴ شکل)

(۵۴) شکل

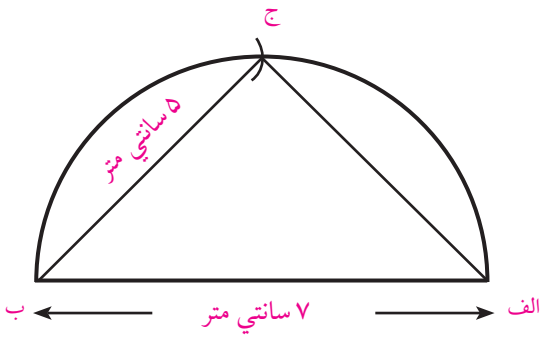

فعالیتونه

گروپي کار وکړئ.

۱- یـو قایـم الزاویـه مثلـث چـې وتـر او یـوه زاویـه یـې پـه لانـدې ډول راکـړل شـوې وي رسـم کـړئ. د (ب) زاویـه (°۴۵) (اج) وتریـې = ۷ سـانتي متـره دی.

الف- د (اج) په اوږدوالي د (۷) سانتي مترو په اندازه وتر خط رسم کړئ.

ب- د (اج) د وتر د تنصیف نقطه په نښه کړئ.

ج- د تنصیف نقطه مرکزونیسئ او د پرکار پواسطه یوه نیمه دایره رسم کړئ.

د - د وتر د (ا) په انجام کي د (°۵۴) زاویه رسم کړئ.

هـ - د دې زاویـې د ضلعـې او د نیمـي دایـرې د تقاطع نقطـي تـه (ب) ووایاسـت.

و- اوس د (ب) او د (ج) نقطـې سـره نښـلوو مطلـوب مثلـث لاس تـه راځـي.

کورنۍ دنده

یـو قایـم الزاویـه مثلـث چـې وتـر یـې (۸) سـانتي متـره او یـوه قایمـه ضلعـه یـې (۴,۵) سـانتي متـره وي رسـم کـړئ.

پوښتنې

۱- که د یو مثلث درې ضلعې هر یوه (۴) سانتي متره، (۶) سانتي متره او ۸ سانتي متره وي هغه رسم کړئ.

۲- د یوه مثلث دوې ضلعې مساوي چې هره ضلعه یې ۶ سانتي متره اوږدوالی ولري او د منځ زاویه یې (۷۵) درجې وي مثلث رسم او د دریمې ضلعې اوږدوالی یې پیدا کړئ.

۳- که چیرې د یوه مثلث ضلعې هر یوه ۵ سانتي متره، ۵ سانتي متره او ۴ سانتي متره وي مثلث څه ډول مثلث دی رسم یې کړئ.

۴- د مثلث درې واړه ضلعې مساوي او هره یوه یې ۵ سانتي متره وي، مثلث رسم او زاویې ئې اندازه کړئ.

۵- داسې مثلث رسم کړئ چې د هغې دوې زاویې او دهغو د منځ ضلعه په لاندې ډول معلومه وي:

ا ب = ۶ سانتي متره ، زاویه یې ($\hat{ا}$ =۶۰°) او د ($\hat{ب}$ = ۴۵°) وي.

۶- هغه مثلث رسم کړئ چې دوې ضلعې او د منځ زاویه یې په لاندې ډول وي:

($\overline{ج هـ}$) = ۶ سانتي متره، ($\overline{د هـ}$) = ۷ سانتي متره او د (۱۱۵°) = هـ زاویه دي؟

۷- یو قایم الزاویه مثلث رسم کړئ چې وتر یې (۸) سانتي متره او یوه قایمه ضلع یې ۶ سانتي متره وي دوه زاویې او دریمه ضلع یې اندازه کړئ.

۸- قایم الزاویه مثلث رسم کړي چې وتر یې (۶) سانتي متره او یوه زاویه یې (۳۵°) وي د دریواړو ضلعو د اوږدوالي مجموعه پیدا کړئ.

۹- یو قایم الزاویه مثلث رسم کړئ چې وتر یې (۸) سانتي متره او دوه قایمي ضلعې یې سره مساوي وي.

۱۰- قایم الزاویه مثلث رسم کړئ چې دوه قایمې ضلعې هره یوه (۸) سانتي متره او ۶ سانتي متره وي، د وتر اوږدوالی او د نورو زاویو اندازه یې معلوم کړئ.

۱۱- د (اب ج) مثلث په نظر کې ونیسئ داسې چې: $\hat{ب} = ۶۰^\circ$ $\hat{ج} = ۹۰^\circ$ زاویه د($\hat{ا}$) د زاویې اندازه مطلوبه ده؟